farsicad.com
وب سایت تخصصی معماری

اصول متره و برآورد

دانشگاهی

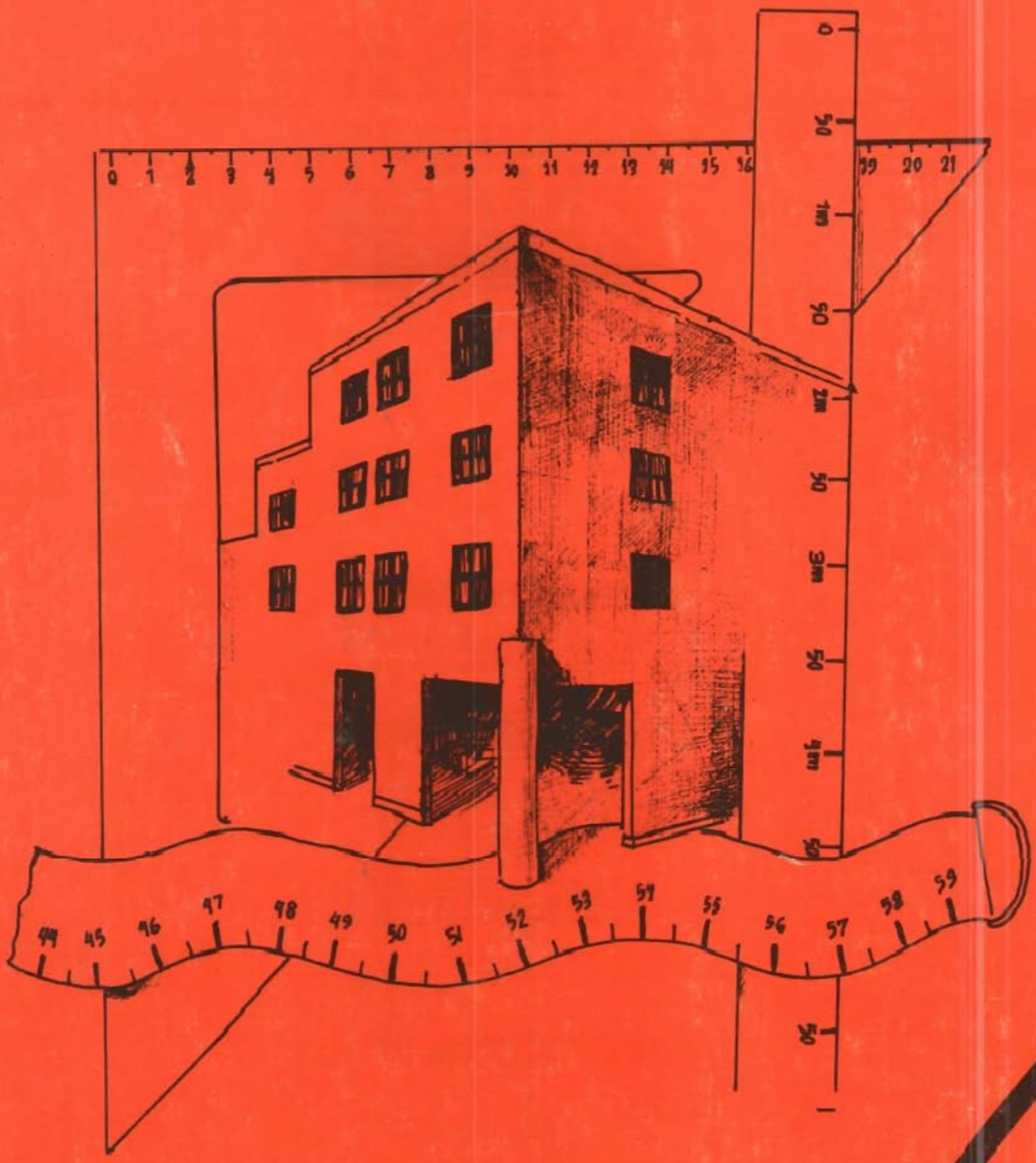

تألیف: سیاوش کباری

NAGHSH-NEGAR.IR
مرجع معمار و عمران

farsicad.com
وب سایت تخصصی معماری

با نام خدا آغاز می‌کنم

NAGHSH-NEGAR.IR
مرجع معماری و عمران

farsicad.com
وب سایت تخصصی معماری

اصول متره و برآورد

دانشگاهی

تألیف: سیاوش کباری

NAGHSH-NEGAR.IR
مرجع معماری و عمران

farsicad.com
وب سایت تخصصی معماری

کباری، سیاوش، ۱۳۱۱ -
اصول متره و برآورد دانشگاهی/ تالیف سیاوش کباری.— تهران: دانش و فن، ۱۳۸۰.
۱۱۲ ص.: مصور، جدول.— (انتشارات دانش و فن؛ ۲۰/۳)
ISBN 964-6471-09-9: ۵۰۰۰ ریال
فهرستنویسی براساس اطلاعات فیپا.
۱.ساختمان سازی -- هزینه‌ها. ۲.ساختمان سازی -- طرح و محاسبه. الف.عنوان.

HF۵۶۸۶/ش۴۵۵ک۲ ۶۵۷/۸۶۹۰۴۲

کتابخانه ملی ایران ۱۶۷۸۳-۸۰م
محل نگهداری:

انتشارات دانش و فن

اصول متره برآورد دانشگاهی

تألیف: مهندس سیاوش کباری
ناشر: انتشارات دانش و فن
تیراژ: ۲۲۰۰ جلد
نوبت چاپ: چاپ دوم ۱۳۸۱-۱۳۸۰
چاپ: چاپ بیگی
لیتوگرافی: لادن
تعداد صفحات: ۱۱۲ صفحه

شابک: ۹-۰۹-۶۴۷۱-۹۶۴
ISBN-964-6471-09-9

حق چاپ برای مؤلف محفوظ است.

دانش و فن: مقابل در اصلی دانشگاه تهران خیابان فخررازی کوچه نیکپور تلفن ۶۴۱۶۵۶۳
صندوق پستی ۶۶۳-۱۳۱۴۵

NAGHSH-NEGAR.IR
مرجع معماری و عمران

farsicad.com
وب سایت تخصصی معماری

با امید به اینکه این خدمت ناچیز مورد استفاده دانشجویان رشته عمران قرار گیرد. ممنون خواهم شد اگر اشتباهات فنی، محاسباتی و چاپی این کتاب را با آدرس ناشر به بنده اطلاع فرمایند.

سیاوش کباری

NAGHSH-NEGAR.IR
مرجع معماری و عمران

farsicad.com
وب سایت تخصصی معماری

فهرست مطالب

عنوان	صفحه
متره	۹
چرا یک سازه را متره می‌کنم	۱۱
چه مبالغی از پیمانکار کسر می‌شود	۱۲
مصالح پای کار	۱۵
تحویل موقت	۱۵
تحویل قطعی	۱۶
ضمانت نامه	۱۷
دفترچه فهرست بهاء	۱۸
تعدیل	۲۲
چگونه دفترچه فهرست بهاء تهیه می‌گردد	۲۲
قیمت جدید	۲۵
ادعای خسارت	۲۶
واحدهایی که در متره مورد استفاده قرار می‌گیرد	۲۶
مهندسین مشاور	۲۸
مناقصه و مزایده	۳۱
برگ متره یا کاغذ متره	۳۴
تغییر دادن عنوان ستونهای کاغذ متره	۳۹
محاسبه پی کنی	۴۶
محاسبه پی کنی (طریق دیگر)	۴۹
محاسبه حجم بتون لاغری	۵۱
محاسبه سطح کفراژبندی	۵۳
محاسبه وزن آرماتور بندی	۵۶

NAGHSH-NEGAR.IR
مرجع معماری و عمران

farsicad.com
وب سایت تخصصی معماری

فهرست مطالب

عنوان | صفحه

محاسبه حجم بتون ریزی ۵۹
محاسبه کرسی چینی ۶۱
محاسبه سطح ماسه سیمان ۶۳
محاسبه سطح قیروگونی روی پی ۶۵
محاسبه حجم آجر چینی ۶۷
محاسبه حجم آجرچینی طریق دیگر ۷۰
محاسبه سطح طاق ضربی ۷۲
محاسبه طاق ضربی طریق دیگر ۷۳
محاسبه حجم بتون سبک روی بام ۷۵
محاسبه سطح قیروگونی روی بام ۷۷
محاسبه سطح آسفالت روی بام ۸۰
محاسبه سطح سفیدکاری ۸۱
محاسبه حجم بلوکاژ ۸۳
محاسبه سطح قیرگونی سرویسها ۸۴
محاسبه سطح توری مرغی ۸۷
محاسبه سطح سرامیک ۸۹
محاسبه سطح کاشی کاری ۹۱
محاسبه سطح نقاشی ۹۳
محاسبه سطح کارهای چوبی ۹۶
محاسبه سطح فرش کف ۹۷
محاسبه وزن تیرآهنها ۹۹
محاسبه وزن میله مهار ۱۰۱
محاسبه وزن پنجره‌ها ۱۰۶
محاسبه سطح شیشه ۱۱۰

NAGHSH-NEGAR.IR
مرجع معمار و عمران

farsicad.com
وب سایت تخصصی معماری

متره

متره METERE واژه‌ای است فرانسوی که معنی آن متر کردن و یا اندازه گرفتن می‌باشد و در زبان فارسی این لغت بیشتر در علم مهندسی کاربرد دارد و از آن برای متر کردن و یا اندازه گرفتن مصالح بکار رفته در یک سازه استفاده می‌شود این سازه می‌تواند ساختمان، راه، پل، تونل، لوله کشی ، سیم‌کشی و غیره باشد. با تعریف فوق اگر ما بتوانیم مقدار مصالح به کارر فته در یک سازه را تعیین کنیم آن سازه را متره نموده‌ایم مثلاً اگر بتوانیم بگوئیم که در این دیوار چند متر مکعب آجر مصرف شده و یا اگر بتوانیم بگوئیم برای فرش کردن این اطاق چند متر مربع موزائیک یا سنگ مصرف شده، آجر چینی آن دیوار یاسنگ فرش آن اطاق را متره کرده‌ایم.

با توجه به اینکه اکثر قریب به اتفاق سازه‌هائی که در راه‌سازی یا ساختمان سازی مورد استفاده قرار می‌گیرند دارای شکل هندسی بوده و یا قابل تبدیل به اشکال هندسی هستند. در این صورت اگر شخصی چهار عمل اصلی را بداند و بتواند سطح یا حجم اشکال ساده هندسی را محاسبه نماید، باید قادر باشد یک سازه را با هر وسعت و عظمت متره نماید.

اگر ما بتوانیم اجزاء مختلف تشکیل دهنده یک سازه را هر قدر که بزرگ باشد تشخیص

NAGHSH-NEGAR.IR
مرجع معماری و عمران

farsicad.com
وب سایت تخصصی معماری

داده و هر جزء را جداگانه مطالعه نموده و طول، سطح، حجم و یا وزن آن جزء را تعیین نمائیم و عدد بدست آمده را طبق روال معین در فرم‌های مخصوص که به آن برگ متره می‌گویند ثبت کنیم آن ساختمان و یا آن راه را متره کرده‌ایم.

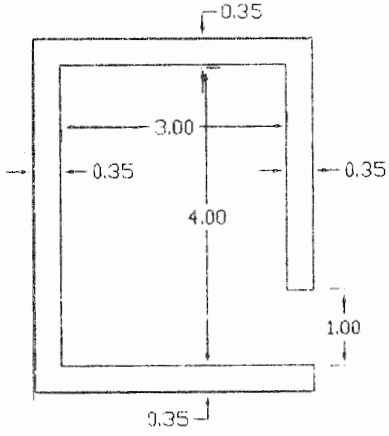

در این صورت ملاحظه می‌شود که متره کردن یک سازه کاری است سهل و ممتنع سهل از آن نظر که برای متره نمودن یک سازه فقط احتیاج به دانستن چهار عمل اصلی و مختصری علم هندسه در حد ابتدائی داریم و ممتنع ازاین نظر که اگر بخواهیم سازه‌ای را متره نمائیم اولاً باید نقشه آن سازه را به خوبی درک کرده و تمام زیر و بم و زوایای آن نقشه را در مد نظر داشته باشیم. ثانیاً باید اجزاء تشکیل دهنده آن‌سازه را بخوبی شناخته و قادر به تفکیک آنها از یکدیگر بوده و محل کاربرد مصالح مختلف را در محلهای متفاوت تشخیص دهیم. مثلاً باید بدانیم برای متر کردن سطح موزائیک یک فضای مسکونی یا اداری اگر طول اطاق را در عرض آن ضرب کنیم ممکن است سطح موزائیک بکار رفته

در آن اطاق بدست نیاید زیرا ممکن است. قدری هم موزائیک در محل در ورودی به طول در ورودی و به عرض ضخامت دیوار، مصرف شده باشد. مثلاً سطح موزائیک این اطاق مساوی ۱۲ = ۴ × ۳ متر مربع نیست بلکه ۰/۳۵ = ۱ × ۰/۳۵ متر هم موزائیک در محل در

NAGHSH-NEGAR.IR
مرجع معمار و عمران

farsicad.com
وب سایت تخصصی معماری

ورودی بکارر فته است در این صورت سطح موزائیک بکار رفته در این اطاق مساوی ۱۲/۳۵ = ۰/۳۵ + ۱۲ متر مربع می‌باشد و یا اگر برای متره کردن سطح سفیدکاری یک اطاق اگر سطوح گچ‌کاری شده کناره پنجره‌ها را هر قدر که کوچک باشد اندازه نگیریم متره کردن گچ‌کاری آن اطاق کامل نشده است.

چرا یک سازه را متره می‌کنیم

در ساختمان‌های بزرگ که دولت یا نهادهای دیگر ساختن آن را بعهده پیمانکاران ساختمانی قرار می‌دهند (نحوه ارجاع کار به پیمانکاران بعداً توضیح داده خواهد شد) رسم بر این است که طبق شرایط پیمان برای آنکه هزینه‌های جاری پیمانکار تأمین گردد باید به نسبت پیش رفت کار به پیمانکار پول پرداخت گردد. بدین لحاظ باید میزان کار انجام شده پیمانکار همه ماه معین شود. به همین دلیل اول هر ماه عوامل دستگاه نظارت و یا عوامل پیمانکار، کار انجام شده پیمانکار را متره می‌نمایند (البته تعیین آنکه چه قسمتی باید صورتهای متره را تهیه نمایند در شرایط پیمان ذکر گردیده است) به هرحال پس از متره نمودن کار انجام شده مهندس ناظر مقیم کارگاه که نماینده کارفرما می‌باشد اوراق متره را که اصطلاحاً به آن صورت وضعیت یا سیتواسیون SITUATION نیز گفته می‌شود کنترل نموده و در صورت نیاز آن را اصلاح می‌نماید و پس از تأیید به دفتر کارفرما در مرکز ارسال می‌نماید. این اوراق ابتدا در دفتر فنی کارفرما و یا در دفتر فنی مهندسین مشاور طرف قرارداد کارفرما رسیدگی شده و پس از تطبیق با نقشه‌های اجرائی مبلغ ریالی آن بر حسب دفترچه فهرست بهاء (دفترچه فهرست بهاء و نحوه تشکیل آن بعداً توضیح داده خواهد شد) تعیین می‌شود آنگاه آن را برای پرداخت به قسمت مالی کارفرما ارسال می‌نمایند و پس از کسر مبالغ مقرره مذکور در پیمان مابقی را به پیمانکار پرداخت می‌نمایند. و این مبلغ را به حساب بدهکار پیمانکار می‌نویسند. اولین صورت وضعیت هر پروژه صورت

NAGHSH-NEGAR.IR
مرجع معماری و عمران

farsicad.com
وب سایت تخصصی معماری

وضعیت شماره ۱ نامیده می‌شود. ماه بعد نیز صورت وضعیت یا سیتواسیون SITUATION شماره ۲ تهیه می‌گردد و برای جلوگیری از هرگونه اشتباه، کار از اول متره می‌گردد و به عبارت دیگر صورت وضعیت شماره ۲ مجموع کار انجام شده از ابتدا تا تاریخ تهیه صورت وضعیت می‌باشد و صورت وضعیت شماره ۳ و ۴ نیز به همین طریق تهیه می‌شود و پس از رسیدگی و تعیین مبلغ ریالی آن و کسر کسورات و همچنین کسر بدهی‌های قبلی مابقی را به پیمانکار پرداخت نموده و این مبالغ را همه ماهه به حساب بدهکار پیمانکار منظور می‌نمایند وقتی کار تمام شد و آماده تحویل موقت گردید آخرین صورت وضعیت که به آن سیتواسیون دفی‌نیتیو SITUATION-DEFINITIF نیز گفته می‌شود تهیه می‌گردد این صورت وضعیت با دقت بیشتر تهیه می‌شود و پس از طی مراحل مقرر که قبلاً توضیح داده شده است به اداره امور مالی کارفرما ارسال گردیده و وجه آن پس از کسر کسورات مقرره و کسر نمودن وجوهی که تا آن تاریخ پرداخت گردیده است مابقی به پیمانکار پرداخت می‌شود. اگر در این مرحله پیمانکار منفی باشد یعنی قبلاً و بتدریج بیش از مبلغ ریالی آخرین صورت وضعیت پول گرفته باشد باید وجه اضافی را مسترد نماید و در غیر این صورت کارفرما مجاز است که از ضمانت نامه‌های پیمانکار طلب خود را وصول نماید (ضمانت نامه بعداً توضیح داده خواهد شد).

چه مبالغی از پیمانکار کسر می‌شود

هر مؤسسه یا نهادی که انجام کاری را به پیمانکار واگذار می‌کند طبق مقررات و شرایط داخلی خود و طبق قرارداد منعقده وجوهی را از هر صورت وضعیت پیمانکار کسر می‌نماید ولی در اکثر قریب به اتفاق قراردادهای منعقده در ایران وجوه زیر را از پیمانکار کسر می‌کنند:

۱ - ۱۰٪ *تضمین حسن انجام کار* - با وجود بر اینکه انجام کار از روز اول زیر نظر

NAGHSH-NEGAR.IR
مرجع معمار و عمران

farsicad.com
وب سایت تخصصی معماری

گروه نظارت مقیم در کارگاه می‌باشد و این مهندسان ناظر و یا اصولاً دستگاه نظارت نماینده کارفرما بوده و کلیه کارها باید با تائید و زیر نظر آنان باشد ولی برای آنکه اطمینان بیشتری حاصل شود همیشه ۱۰٪ از هر صورت وضعیت پیمانکار بعنوان تضمین حسن انجام کار کسر می‌گردد تا اگر در کار نقطه ضعفی مشاهده شود که پیمانکار از اصلاح آن خودداری کند یا قادر به اصلاح آن نباشد کارفرما خود رأساً از همین محل اقدام به رفع نقاط ضعف می‌نماید.

۲ - ***مالیات*** - در راستای مالیاتی که پیمانکار اول هر سال به وزارت دارائی پرداخت می‌کند وجوهی از هر صورت وضعیت بعنوان مالیات، از پیمانکار کسر می‌گردد که مقررات آن از طرف وزارت دارائی وضع گردیده و به کارفرمایان ابلاغ می‌گردد و به موجب آن هر کارفرما موظف است وجوه مربوطه را از هر پرداختی که به پیمانکار می‌نماید کسر نموده و به خزانه دولت واریز نماید و قبض رسید آن را به پیمانکار ارائه دهد و در آخر سال که میزان مالیات پیمانکار تعیین می‌گردد پیمانکار می‌باید مبلغ تعیین شده را پس از کسر مبالغی که از صورت وضعیت‌های او بعنوان مالیات کسر گردیده به وزارت دارائی پرداخت نماید.

۳ - **بیمه** - طبق قوانین ایران کارکنان هر کارگاه که بیش از تعداد معینی کارگر داشته باشند تحت پوشش بیمه‌های اجتماعی هستند و کارکنان کارگاههای ساختمانی نیز در صورت نیاز می‌توانند از مراکز تعیین شده درمانی بیمه‌های اجتماعی استفاده نمایند و در کارگاههای بزرگ و دور دست شرکت بیمه‌های اجتماعی اکیپی را برای معالجه کارکنان در کارگاهها مستقر می‌نماید، بدین لحاظ هر پیمانکار به نسبت تعداد کارکنانی را که به کار گمارده است می‌باید مبالغی را به شرکت بیمه‌های اجتماعی پرداخت نماید که قسمت کمی از این مبلغ از دستمزد کارگر یا کارمند کسر می‌شود و بقیه را باید پیمانکار در هزینه‌های خود

NAGHSH-NEGAR.IR
مرجع معماری و عمران

farsicad.com
مرجع تخصصی معماری

منظور نموده و پرداخت نماید بهر حال متعهد پرداخت این مبلغ به بیمه‌های اجتماعی کارفرما بوده که می‌باید طبق لیستهای ارائه شده از طرف پیمانکار وجوه مربوطه را از صورت وضعیت پیمانکار کسر و به حساب شرکت بیمه‌های اجتماعی پرداخت نماید.

۴ - ***پیش پرداخت*** - وقتی که پیمانکاری انجام کاری را تعهد می‌نماید. پس از مبادله قرارداد باید زمین محل احداث ساختمان یا راه یا سد و یا هر سازه دیگر طی صورت مجلسی از طرف نمایندگان کارفرما به نمایندگان پیمانکار تحویل گردد. پیمانکار برای شروع کار باید کارگاه را تجهیز نماید و به نسبت بزرگی و کوچکی کار اقدام به ساختن ساختمانهائی از قبیل؛ خوابگاه، دفتر، انبار، بهداری، پارکینگ، نهارخوری، تعمیرگاه، پمپ بنزین و غیره بنماید و همچنین با توجه به نوع سازه برای شروع کار باید مقداری ماشین‌آلات تهیه نماید. مثلاً برای ساختن یک ساختمان چند طبقه احتیاج به جرثقیل و بالابر دارد و یا در راه‌سازی به ماشین‌آلات راه‌سازی از قبیل، لودر، گریدر، بولدوزر مورد احتیاج می‌باشد که پیمانکار باید این لوازم و ماشین‌آلات را تهیه و در کارگاه آماده کار نماید و بالاخره باید مقداری مصالح ساختمانی از قبیل، تیرآهن، میل‌گرد، سیمان، ماسه و غیره در کارگاه موجود باشد تا شروع کار میسر گردد. تهیه کلیه این امکانات را تجهیز کارگاه می‌گویند که باید به هزینه پیمانکار انجام شود برای آنکه پیمانکار بتواند کارگاه را تجهیز نماید کارفرما طبق توافق و شرایط پیمان در مقابل ضمانت نامه مبلغی به پیمانکار بعنوان پیش پرداخت می‌پردازد و قرار می‌گذارد که از هر صورت وضعیت مثلاً ۵٪ یا ۱۰٪ .... آن را کسر نماید بهر حال پیش پرداخت باید طوری از پیمانکار کسر گردد که تا پایان کار مبلغ آن به صفر برسد.

NAGHSH-NEGAR.IR
مرجع معماری و عمران

farsicad.com
وب سایت تخصصی معماری

مصالح پای کار

قبل از شروع هر مرحله از کار پیمانکار باید مصالح مورد نیاز آن کار را تهیه و به کارگاه حمل نماید تا امکان شروع آن کار میسر گردد.

مثلاً برای شروع پل‌سازی پیمانکار باید قبلاً به مقدار لازم ماسه، سیمان، شن، میل‌گرد تهیه نماید و به محل کارگاه پل‌سازی حمل کند. همچنین باید مقداری ماشین‌آلات بتون‌سازی نیز در محل آماده داشته باشد. البته ممکن است کلیه این مصالح در همان ماه اول به مصرف نرسد در نتیجه در صورت وضعت همان ماه منظور نگردد. لذا برای آنکه از رکود سرمایه پیمانکار جلوگیری شود، در هر صورت وضعیت درصدی از قیمت مصالح پای کار به پیمانکار پرداخت می‌گردد. البته پس از به کار برده شدن آن مصالح وجه‌های پرداختی بابت مصالح پای کار از صورت وضعیت‌های پیمانکار کسر خواهد شد.

تحویل موقت

وقتی‌که نود درصد کارهای ساختمانی یک طرح به اتمام برسد و در ضمن آن طرح قابل بهره‌برداری باشد آن طرح آماده تحویل موقت می‌باشد باید توجه نمود که مثلاً ممکن است تمام کار یک طرح راه‌سازی به اتمام رسیده باشد و فقط عملیات اجراء یک پل کوچک ناتمام باشد بطوری که بواسطه عدم اتمام این پل عبور و مرور از آن راه ممکن نباشد حتی اگر این پل ۱٪ طرح مورد نظر باشد. این طرح قابل تحویل موقت نیست زیرا طرح قابل بهره‌برداری نمی‌باشد. با تعریف فوق طرحی قابل تحویل موقت است که ۹۰٪ کارهای اجرائی آن طرح به اتمام رسیده و آن طرح قابل بهره‌برداری باشد. به هر حال اگر طرحی قابل بهره‌برداری بود، پیمانکار آماده بودن کار را برای تحویل موقت طی نامه‌ای به کارفرما اطلاع می‌دهد و کارفرما باید در مدت معینی مثلاً ده روز پس از وصول نامه

NAGHSH-NEGAR.IR
مرجع معماری و عمران

farsicad.com
وب سایت تخصصی معماری

پیمانکار هیأتی را مأمور تحویل گرفتن کار از پیمانکار نموده و مراتب را کتباً به پیمانکار اطلاع داده و همچنین تاریخ تشکیل کمیسیون تحویل موقت را نیز به اطلاع پیمانکار برساند. تعداد افراد این هیأت با توجه به بزرگی و کوچکی کار متفاوت بوده و هر قدر کار بزرگ‌تر یا وسیع‌تر باشد عده بیشتری مأمور تحویل گرفتن کار می‌شوند ولی در هر حال نمایندگان فنی - حقوقی و مالی باید جزء هیأت مذکور باشند، نمایندگان فنی انجام درست کار و مطابقت آن را با نقشه کنترل می‌نمایند، نمایندگان حقوقی انجام کار با شرایط پیمان را بررسی می‌نمایند و بالاخره نمایندگان مالی وضعیت مالی پیمان را بررسی می‌کنند. این هیأت در روز معینی که وقت و ساعت آن به اطلاع پیمانکار رسیده است در محل کارگاه حاضر شده و کار را از نمایندگان پیمانکار که قبلاً به کارفرما معرفی شده‌اند. طبق صورتمجلسی که همهٔ نمایندگان کارفرما و پیمانکار آن را امضاء می‌کنند تحویل می‌گیرند و نقایص کار را یادداشت کرده و طی صورتمجلسی آن را به پیمانکار ابلاغ می‌نمایند. البته باید توجه داشت که نواقص نباید طوری باشد که مانع بهره‌برداری از پروژه باشد.

برای رفع آن نواقص با توافق طرفین مدتی را معین می‌نمایند و در همان صورتمجلس یکی از اعضاء کمیسیون تحویل موقت را که نماینده کارفرما نیز می‌باشد تعیین می‌نمایند تا نواقص رفع شده را تحویل بگیرد و صورتمجلس رفع نواقص را تنظیم نماید. بالاخره پس از رفع نواقص پیمانکار مراتب را به آن شخص اطلاع داده و آن شخص رفع نواقص را گواهی می‌نماید در این صورت کار تحویل موقت گرفته شده تلقی می‌گردد و در این مرحله قسمتی از ضمانت نامه‌های پیمانکار آزاد می‌گردد.

تحویل قطعی

هر نهاد یا مؤسسه‌ای که کاری را به پیمانکار واگذار می‌نماید با توجه به شرایط داخلی

NAGHSH-NEGAR.IR
مرجع معمار و عمران

farsicad.com
وب سایت تخصصی معماری

خود بین تحویل موقت و تحویل قطعی زمانی را تعیین نموده و آن مدت را در قرارداد ذکر می‌نماید که در اغلب پیمانها این فاصله یک سال می‌باشد ولی بعضی از مؤسسات ۱۸ ماه تا دو سال را نیز فاصله بین تحویل موقت و تحویل قطعی تعیین می‌نمایند بالاخره پس از انقضاء مدت مقرر دوباره پیمانکار مراتب را به اطلاع کارفرما رسانیده باز هم از طرف کارفرما هیأتی مرکب از اعضاء فنی و حقوقی و مالی تعیین شده و کار را تحویل قطعی می‌گیرند در این زمان اگر در سازه مذکور نقصی مشاهده گردد که ناشی از بدکار کردن پیمانکار باشد پیمانکار موظف به رفع آن نقص می‌باشد ولی نواقصی که در اثر نگهداری بد و یا فرسودگی طبیعی سازه و یا عوامل طبیعی دیگر مانند زلزله، سیل و غیره باشد رفع آن بعهده پیمانکار نیست.

بالاخره پس از رفع نواقص و تنظیم صورتمجلس و امضاء آن کار تحویل قطعی گرفته شده تلقی گردیده و پیمانکار از آن تاریخ به بعد هیچگونه مسئولیتی نسبت به آن پروژه نداشته و کلیه ضمانت نامه‌های پیمانکار آزاد شده و پیمانکار می‌تواند تمام سپرده‌های خود را از کارفرما وصول نماید، مانند ۱۰٪ تضمین حسن انجام کار و غیره. البته یادآور می‌گردد که در بعضی از قراردادها پیمانکار می‌تواند پس از تحویل موقت با سپردن سفته یا ضمانت نامه ۱۰٪ تضیمن حسن انجام کار خود را وصول نماید.

ضمانت نامه

برای آنکه پیمانکار در مراحل مختلف پیمان از تاریخ شرکت در مناقصه تا زمان تحویل قطعی ملزم به انجام تعهدات خود باشد چنین رسم است که کارفرما برای هر مقطع کار، ضمانت نامه‌ای متناسب با آن مرحله از پیمانکار مطالبه می‌نماید و پیمانکار می‌باید ضمانت نامه‌ای به مبلغ مورد درخواست کارفرما از یکی از بانکها تهیه نموده و در اختیار کارفرما قرار دهد، بموجب این ضمانت نامه بانک صادرکننده ضمانت نامه تعهد می‌نماید

NAGHSH-NEGAR.IR
مرجع معمار و عمران

farsicad.com
وب سایت تخصصی معماری

در هر تاریخ و به هر علت که کارفرما تقاضا نماید بدون آنکه احتیاج باشد علت آن را به بانک توضیح دهد و یا عدم اجراء تعهدات پیمانکار را به اثبات برساند وجه ضمانت نامه را در اختیار کارفرما قرار دهد. اعتبار ضمانت نامه‌ها حداکثر یکسال است و پیمانکار موظف است قبل از اتمام موعد ضمانت نامه به بانک مربوطه مراجعه نموده و پس از پرداخت هزینه‌های مربوطه نسبت به تمدید ضمانت نامه خود اقدام نماید در غیر این صورت ضمانت نامه باطل شده تلقی می‌گردد. البته بانک هم متعهد است قبل از اتمام موعد ضمانت نامه مراتب را به کارفرما اطلاع داده و سر رسید اعتبار ضمانت نامه را به کارفرما گوش زد نماید در این موقع کارفرما به بانک نامه‌ای می‌نویسد که چنانچه پیمانکار از تمدید ضمانت نامه خودداری کرد وجه آن را به حساب کارفرما واریز نماید یادآور می‌گردد که برای گرفتن ضمانت نامه پیمانکار باید علاوه بر هزینه‌ها صدور ضمانت نامه که نقداً باید به بانک پرداخت نماید مقداری هم اموال غیر منقول متناسب با مبلغ ضمانت نامه نیز در گرو بانک قرار دهد تا اگر پیمانکار تعهدات خود را با کارفرما عمل نکرده و در نتیجه کارفرما مجبور به وصول ضمانت نامه از بانک شد بانک بتواند با فروش آن اموال، خسارت وارده را جبران نماید.

پیمانکار باید در موقع شرکت در مناقصه - عقد قرارداد - دریافت پیش پرداخت مبالغی متناسب با کار به کارفرما ضمانت نامه ارائه نماید که این ضمانت نامه‌ها در موقع تحویل موقت - تحویل قطعی - و تسویه حساب پیش پرداخت به پیمانکار مسترد خواهد شد.

دفترچه فهرست بهاء

هر دو یا سه سال یک بار سازمانهای معتبر مملکت که دارای طرح‌های سازندگی زیادی هستند مانند وزارت راه، شهرداری، ارتش، وزارت مسکن و مخصوصاً سازمان برنامه

NAGHSH-NEGAR.IR
مرجع معماری و عمران

farsicad.com
وب سایت تخصصی معماری

دفترچه‌هائی منتشر می‌کنند که در آن قیمت کلیه کارهای ساختمانی اعم از بنائی، بتونی، فلزی، آرماتور بندی، چوبی، و همچنین کارهای راه‌سازی مانند خاک برداری، خاک‌ریزی، پل‌سازی، قالب‌بندی، و غیره را با جزئیات معین می‌نمایند این دفترچه‌ها در چند بخش تهیه می‌شوند که هر بخش آن مخصوص کار معینی می‌باشد. مثلاً بخش اول مربوط به کارهای خاکی است مانند گودبرداری، پی‌کنی، حمل خاک و غیره و بخش دوم آن مربوط به عملیات بنائی، آجر چینی و غیره می‌باشد. قیمت‌های نوشته شده در این دفترچه‌ها مربوط به محلی است که دفترچه در آن محل تهیه می‌شود. مثلاً قیمت‌های داده شده مربوط به تهران می‌باشد بدیهی است انجام کار از لحاظ قیمت در تهران و با نقطه دور افتاده‌ای که وسائل و امکانات در آن نقطه کمتر است مشکل‌تر و گران‌تر تمام می‌شود. بدین لحاظ هر نقطه از مملکت ما دارای ضریب مخصوصی است، مثلاً در دفترچه فهرست بهای راه‌سازی سال ۱۳۷۰ سازمان برنامه و بودجه که در اختیار نگارنده می‌باشد ضریب تهران و اصفهان را ۱ و ضریب جزیره قشم را ۱/۴ و ضریب کرمانشاهان را ۱/۱۵ تعیین نموده است بدین معنی که اگر قیمت یک متر مکعب بتون با عیار ۳۵۰ کیلوگرم سیمان در تهران ۸۸۰۰ ریال باشد قیمت آن را در جزیره قشم ۱۲۳۰ = ۱/۴۰ × ۸۸۰۰ و در کرمانشاهان ۱۰۱۲۰ = ۱/۱۵ × ۸۸۰۰ ریال می‌باشد همینطور سایر استانها نیز دارای ضریب مخصوصی هستند. در اینجا برای آشنائی بهتر با دفترچه فهرست بهاء چند قلم از قیمتهای تعیین شده در دفترچه فهرست بهاء سال ۱۳۷۰ سازمان برنامه و بودجه مربوط به راه‌سازی عیناً نقل می‌گردد.

ردیف ۰۴۰۱ - تهیه کلیه مصالح و ساخت و بتون‌ریزی بتون طبقه ۷ با شن و ماسه شکسته (۱۰۰ کیلوگرم سیمان در متر مکعب بتون) در پی، طبق نقشه و مشخصات هر متر مکعب ۷۲۰۰ ریال

ردیف ۰۴۰۲ - مانند ردیف ۰۴۰۱ ولی با بتون طبقه ۶ (۱۵۰ کیلوگرم سیمان در متر مکعب بتون) هر متر مکعب ۷۵۰۰ ریال.

NAGHSH-NEGAR.IR
مرجع معماری و عمران

farsicad.com
وب سایت تخصصی معماری

ردیف ۰۴۱۰- اضافه بهاء بتون ریزی با هر نوع بتون هرگاه ضخامت بتون برابر ۱۵ سانتیمتر یا کمتر باشد هر متر مکعب ۴۲۵ ریال.

با این حساب اگر پیمانکاری مثلاً یک متر مکعب بتون ۱۵۰ کیلوگرم سیمان در متر مکعب شن و ماسه در پی بریزد و این بتون ریزی در تهران باشد ۷۵۰۰ ریال دریافت می‌نماید و اگر ضخامت پی در آن محل ۱۵ سانتیمتر یا کمتر باشد ۷۹۲۵ = ۴۲۵ + ۷۵۰۰ ریال دریافت خواهد نمود و اگر این بتون ریزی مثلاً در جزیره قشم انجام شود ۱۱۰۹۵ = ۱/۴۰ × ۷۹۲۵ ریال دریافت می‌نماید و اگر در موقع بتون‌ریزی ضریب تورم اعلام شده باشد این مبلغ ۱۱۰۹۵ ریال در ضریب تورم نیز ضرب خواهد شد. (یادآوری از اجزاء ساختمان: در اینجا یادآور می‌گردد که طبق آیین نامه‌های منتشره در مورد پی‌های بتونی به هیچ وجه ضخامت پی‌های بتونی در قسمت لبه نباید از ۱۵ سانتیمتر کمتر باشد و حداقل ضخامت آن در محل تلاقی با جان ستون ۳۰ سانتی‌متر است حتماً منظور تهیه کننده دفترچه فهرست بهاء در اینجا دال‌های بتونی بوده است) همچنین در بخش دهم همین دفترچه در مورد کارهای فلزی چنین آمده است.

ردیف ۱۰۰۱ - تهیه و خم‌کردن و نصب کامل آهن‌گرد (آرماتور) معمولی طبق نقشه و مشخصات هر کیلوگرم ۱۹۷ ریال.

ردیف ۱۰۰۲ - مانند شماره ۱۰۰۱ در صورتی که آهن گرد آجدار بکار رود هر کیلوگرم ۲۰۲ ریال.

ردیف ۱۰۰۹ - اضافه بهاء به ردیفهای ۱۰۰۱ و ۱۰۰۲ جهت کار گذاردن آرماتور زیر تراز آب هر کیلوگرم ۶ ریال.

در این صورت اگر پیمانکار یک کیلوگرم آرماتوربندی نماید و این آرماتور آجدار باشد ۲۰۲ ریال دریافت می‌کند و اگر این آرماتور بندی زیرتر از آب باشد ۲۰۸ = ۶ + ۲۰۲ ریال دریافت می‌نماید و اگر این آرماتوربندی مثلاً در کرمانشاه باشد ۲۳۹/۳ = ۱/۱۵ × ۲۰۸ ریال دریافت می‌نماید.

NAGHSH-NEGAR.IR
مرجع معماری و عمران

farsicad.com
وب سایت تخصصی معماری

فصل چهارم - بتن و بتن مسلح

ردیف	شرح	واحد	بهای واحد به ریال	مقدار	جمع به ریال
۰۴۰۱	تهیه کلیه مصالح و ساخت و بتن‌ریزی بتن طبقه ۷ با شن و ماسه شسته (۱۰۰ کیلوگرم سیمان در متر مکعب بتن) در پی طبق نقشه و مشخصات.	مترمکعب	۷۲۰۰		
۰۴۰۲	مانند ردیف ۰۴۰۱ ولی با بتن طبقه ۶ (۱۵۰ کیلوگرم سیمان در متر مکعب بتن).	مترمکعب	۷۵۰۰		
۰۴۰۳	مانند ردیف ۰۴۰۱ ولی با بتن طبقه ۵ (۲۰۰ کیلوگرم سیمان در متر مکعب بتن).	مترمکعب	۷۸۰۰		
۰۴۰۴	مانند ردیف ۰۴۰۱ ولی با بتن طبقه ۴ (۲۵۰ کیلوگرم سیمان در متر مکعب بتن).	مترمکعب	۸۱۰۰		
۰۴۰۵	مانند ردیف ۰۴۰۱ ولی با بتن طبقه ۳ (۳۰۰ کیلوگرم سیمان در متر مکعب بتن).	مترمکعب	۸۵۰۰		
۰۴۰۶	مانند ردیف ۰۴۰۱ ولی با بتن طبقه ۲ (۳۵۰ کیلوگرم سیمان در متر مکعب بتن).	مترمکعب	۸۸۰۰		
۰۴۰۷	مانند ردیف ۰۴۰۱ ولی با بتن طبقه ۱ (۴۰۰ کیلوگرم سیمان در متر مکعب بتن).	مترمکعب	۹۱۰۰		
۰۴۰۸	اضافه بها به ردیف ۰۴۰۱ الی ۰۴۰۷ برای بتن‌ریزی با مصالح شکسته (کنکاسوری).	مترمکعب	۴۲۰		
۰۴۰۹	اضافه بها به ردیفهای بتن‌ریزی هرگاه بتن در بتن مسلح مصرف شود.	مترمکعب	۴۴۰		
۰۴۱۰	اضافه بها بتن ریزی با هر نوع بتن هرگاه ضخامت بتن برابر (۱۵) سانتیمتر یا کمتر باشد.	مترمکعب	۴۲۵		

NAGHSH-NEGAR.IR
مرجع معماری و عمران

farsicad.com
وب سایت تخصصی معماری

تعدیل

همانطوری که گفته شد هر چند سال یکبار بوسیله سازمان‌های مختلف دفترچه فهرست بهاء جدید تهیه و عرضه می‌گردد طبیعی است دفترچه‌ای که در سال ۱۳۷۰ تهیه گردیده که در آن موقع مزد کارگر مثلاً ۸۰۰ تومان در روز بود نمی‌تواند ملاک عمل برای سال ۱۳۷۶ باشد که مزد کارگر روزانه مثلاً ۱۸۰۰ تومان است. بدین لحاظ هر سال سازمان برنامه و بودجه به نسبت تورم اقتصادی ضریب معینی را اعلام می‌نماید که باید قیمتهای مندرج در دفترچه فهرست بهاء در آن عدد ضرب شده و ملاک عمل قرارگیرد. مثلاً در سال ۱۳۷۱ به دستگاههای اجرائی ابلاغ می‌کنند که قیمتهای تعیین شده در دفترچه فهرست بهاء سال ۱۳۷۰ بعلاوه ۵٪ قابل قبول برای سال ۱۳۷۱ می‌باشد. همینطور برای سالهای بعد تا زمانی‌که دفترچه فهرست بهای جدید تهیه نشده است هر ساله ضریب جدیدی را متناسب با میزان تورم ابلاغ می‌نماید. با این حساب اگر پیمانکاری بر اساس قیمت پایه سال ۱۳۷۰ قراردادی را منعقد نمود و کار تا سال ۱۳۷۱ ادامه پیدا کرد و این ادامه کار تا سال ۱۳۷۱ جزو شرایط پیمان بوده و غیر قانونی نباشد. کارهای انجام شده در سال ۱۳۷۱ مساوی قیمت سال ۱۳۷۰ ضرب در ۵٪ می‌باشد. مثلاً اگر قیمت بتون‌ریزی در جزیره قشم در سال ۱۳۷۰ مبلغ ۱۲۳۲۰ ریال باشد و ضریب تعدیل را سازمان برنامه و بودجه برای سال ۱۳۷۱ به میزان ۵٪ تعیین کرده باشد قیمت بتون ریزی برای هر متر مکعب ۱۲۹۳۶ = ۱/۴ × ۵٪ × ۸۸۰۰ ریال می‌باشد.

چگونه دفترچه‌های فهرست بهاء تهیه می‌گردد

جدولهائی موجود است که در آن ها کلیه کارهای ساختمانی از لحاظ تعداد کارگری که برای اجراء آن کار مورد نیاز است با تخصص‌های مختلف و همچنین مقدار مصالحی که

NAGHSH-NEGAR.IR
مرجع معماری و عمران

farsicad.com
وب سایت تخصصی معماری

برای اجراء آن کار باید مصرف شود تجزیه و تحلیل (آنالیز) شده است، مثلاً برای تهیه یک مترمکعب ملات ماسه سیمان ۳۵۰ یعنی ملاتی که دارای ۳۵۰ کیلوگرم سیمان در یک متر مکعب ماسه آن موجود باشد به مصالح و کارگرهای مشروحه زیر نیاز داریم:

ماسه شسته ۱/۱ متر مکعب + سیمان ۳۵۰ کیلوگرم + آب ۰/۱۴۵ متر مکعب + کارگر ۵/۵ ساعت + سرکارگر ۰/۸ ساعت + ۱۵٪ سود پیمانکار و هزینه‌های گوناگون دیگر

با این حساب اگر بخواهیم قیمت یک متر مکعب ملات ماسه سیمان ۳۵۰ را با نرخهای امروز محاسبه نمائیم باید چنین بگوئیم:

با توجه به اینکه ماسه در بازار بر حسب تن به فروش می‌رسد و اگر وزن مخصوص ماسه را ۲ تن بر حسب متر مکعب فرض کنیم و همچنین اگر قیمت ماسه در بازار از قرار تنی ۱۵۰۰ تومان باشد چنین خواهیم داشت:

۱/۱ × ۲۰۰۰ = ۲/۲ تن

قیمت ماسه ۲/۲ × ۱۵۰۰ = ۳۳۰۰ تومان

اگر قیمت سیمان تنی ۱۱۰۰۰ تومان باشد قیمت ۳۵۰ کیلوگرم آن عبارت است از:

قیمت سیمان ۱۱۰۰۰ × ۰/۳۵ = ۳۸۵۰ تومان

اگر مزد یک کارگر را برای ۸ ساعت کار ۱۸۰۰ تومان در نظر بگیریم مزد ۵/۵ ساعت آن عبارت است از:

مزد ۵/۵ ساعت کارگر $۱۸۰۰ \times \frac{۵/۵}{۸}$ = ۱۲۳۷/۵ تومان

و اگر مزد یک سرکار را ۳۵۰۰ تومان برای ۸ ساعت کار در نظر بگیریم مزد ۰/۸ ساعت آن عبارت است از:

مزد ۰/۸ ساعت سرکارگر $\frac{۳۵۰۰ \times ۰/۸}{۸}$ = ۳۵۰ تومان

جمع هزینه‌های انجام شده با در نظر گرفتن ۱۰ تومان هم برای آب عبارت است از:

قیمت یک متر مکعب ملات ۳۳۰۰ + ۳۸۵۰ + ۱۲۳۷/۵ + ۳۵۰ + ۱۰ = ۸۷۴۷/۵

قیمت یک متر مکعب ملات با ۱۵٪ سود پیمانکار عبارت است از:

NAGHSH-NEGAR.IR
مرجع معماری و عمران

farsicad.com
وب سایت تخصصی معماری

۸۷۴۷/۵ × ۱/۱۵ = ۱۰۰۶۰ تومان

این جدولها برای ملات بشکل زیر تهیه شده است:

ملات ماسه سیمان با ۳۵۰ کیلوگرم سیمان در متر مکعب ملات

ماسه شسته ۱/۱ متر مکعب	..... ریال
سیمان ۳۵۰ کیلو گرم	..... ریال
آب ۰/۱۴۵ متر مکعب	..... ریال
کارگر ۵/۵ ساعت	..... ریال
سرکارگر ۰/۸ ساعت	..... ریال
۱۵٪ هزینه‌های گوناگون و سود پیمانکار	..... ریال
جمع	..... ریال

و یا دیوار آجری به ضخامت ۳۵ سانتیمتر (۱/۵ آجر) را چنین آنالیز نموده است:

آجر فشاری ۶۵۰ عدد + ملات ۰/۳۳ متر مکعب + بنا ۴ ساعت + کارگر ۱۲ ساعت + سربنا ۰/۵ ساعت + ۱۵٪ هزینه‌های گوناگون و سود پیمانکار.

حال اگر بخواهیم قیمت یک متر مکعب آجر چینی را محاسبه نمائیم با توجه به اینکه می‌دانیم وزن تقریبی هر عدد آجر ۲ کیلوگرم است:

۶۵۰ × ۲ = ۱۳۰۰ کیلو گرم

اگر قیمت آجر را تنی ۵۰۰۰ تومان در نظر بگیریم

قیمت آجر ۱/۳ × ۵۰۰۰ = ۶۵۰۰ تومان

قیمت ملات از آنالیز قبل ۱۰۰۶۰ × ۰/۳۳ = ۳۳۲۰ تومان

اگر مزد یک نفر بنا آجرچین را برای ۸ ساعت کار ۴۰۰۰ تومان در نظر بگیریم برای ۴ ساعت مزد یک بنا عبارت است از:

مزد بنا ۴۰۰۰ × $\frac{۴}{۸}$ = ۲۰۰۰ تومان

اگر مزد یک نفر کارگر را برای ۸ ساعت کار ۱۸۰۰ تومان در نظر بگیریم ۱۲ ساعت یک

NAGHSH-NEGAR.IR
مرجع معماری و عمران

farsicad.com
وب سایت تخصصی معماری

کارگر (۱/۵ کارگر) عبارت است از:

مزد ۱۲ ساعت یک کارگر $۱۸۰۰ \times \frac{۱۲}{۸} =$ ۲۷۰۰ تومان

اگر مزد یک نفر سربنا را برای ۸ ساعت کار ۶۰۰۰ تومان در نظر بگیریم:

مزد ۰/۵ ساعت سربنا $۶۰۰۰ \times \frac{۰/۵}{۸} =$ ۳۷۵ تومان

۶۵۰۰ + ۳۳۲۰ + ۲۰۰۰ + ۲۷۰۰ + ۳۷۵ = ۱۴۸۹۵ تومان

قیمت یک مترمکعب آجر چینی با ۱۵٪ سود پیمانکار ۱۷۱۲۹ = ۱/۱۵ × ۱۴۸۹۵ تومان است

این جدول برای آجر چینی به شکل زیر تهیه شده است:

دیوار آجری با آجر فشاری به قطر ۳۵ سانتیمتر (۱/۵ آجر) و ملات ماسه سیمان به عیار ۳۵۰ کیلوگرم

آجر فشاری ۶۵۰ عدد	..... ریال
ملات ۰/۳۳ متر مکعب	..... ریال
بنا ۴ ساعت	..... ریال
کارگر ۱۲ ساعت	..... ریال
سربنا ۰/۵ ساعت	..... ریال
۱۵٪ هزینه‌های گوناگون و سود پیمانکار	..... ریال
جمع	..... ریال

قیمت جدید

گاه اتفاق می‌افتد که قیمت انجام کاری در دفترچه فهرست بهاء پیش‌بینی نشده است و یا قیمت انجام کاری به آن گونه که امکان اجراء آن در کارگاه میسر است در دفترچه فهرست بهاء قید نگردیده در این صورت پیمانکار تقاضای قیمت جدید می‌نماید در این مرحله

NAGHSH-NEGAR.IR
مرجع معماری و عمران

farsicad.com
در سایت تخصصی معماری

باید کار به آن گونه که قابل اجرا است وسیله عوامل کارفرما، تجزیه و تحلیل شده و اجزاء تشکیل دهنده آن آنالیز شود و برای آن قیمت جدیدی تهیه شود و این قیمت باید در کمیسیونی با شرکت نمایندگان کارفرما و پیمانکار رسیدگی و تصویب شود و پس از تصویب آن قیمت باید به پیمانکار ابلاغ گردیده و ملاک عمل قرارگیرد

البته این قیمت جدید به دستگاههای مالی کارفرما نیز ابلاغ می‌گردد

ادعای خسارت کلم CLAIM

اگر کار در اثر عواملی که در اختیار پیمانکار نیست گرانتر از برنامه پیش‌بینی شده تمام شود مثلاً معدن سنگی که بهره‌برداری از آن در قرارداد پیش‌بینی شده است قابل بهره‌برداری نباشد و پیمانکار مجبور بشود از معدن دورتر سنگ استخراج نماید و یا در اثر بارندگی‌های مدام پیمانکار نتواند بکار ادامه دهد در نتیجه ماشین‌آلات و پرسنل موجود درکارگاه بلا استفاده بماند و یا به هر علت دیگر اگر عواملی پیش بیاید که پیمانکار احساس ضرر و زیان بنماید در این صورت ادعای خسارت می‌نماید و دلایل خود را در نامه‌ای به کارفرما توضیح می‌دهد این ادعا درکمیسیونی با حضور نمایندگان کارفرما و پیمانکار رسیدگی می‌شود و در صورتی‌که ادعاهای پیمانکار درست تشخیص داده شود مبلغ خسارت را تعیین نموده و کارفرما پرداخت آن را تعهد می‌نماید.

واحدهائی که در متره مورد استفاده قرار می‌گیرد

می‌دانیم در هر رشته از کار مصالح مورد مصرف در آن کار با واحد بخصوصی عرضه می‌گردد مثلاً چوب فروش تخته را بر حسب متر مکعب می‌فروشد و نجار چوب را بر حسب متر مکعب می‌خرد ولی در ساخته شده را بر حسب متر مربع می‌فروشد و یا خیاط

NAGHSH-NEGAR.IR
مرجع معمار و عمران

farsicad.com
وب سایت تخصصی معماری

پارچه را بر حسب متر طول خریداری می‌نماید و لباس دوخته شده را برحسب دست به مشتری عرضه می‌نماید و یا پیمانکار تیرآهن را بر حسب شاخه خریداری می‌نماید و الکترود را بر حسب کیلوگرم خریداری می‌کند و اسکلت فلزی ساخته شده را بر حسب کیلوگرم متره می‌نماید و یا همینطور آجر و ماسه سیمان را بر حسب تن خریداری می‌کند و دیوار ساخته شده را بر حسب متر مکعب یا متر مربع در متره منظور می‌نماید.

برای واحدهائی که در متره بکار می‌رود نمی‌توان قاعده و قانون معینی را ارائه نمود ولی تقریباً می‌توان گفت تمام مصالحی را که در ساختمان مقابل چشم ما قرار دارد بر حسب متر مربع باید محاسبه نمود مانند؛ نقاشی، در چوبی، گچ کاری، نما سازی، فرش کف، کاشی کاری، شیشه و تمام مصالحی که درون ساختمان بکار رفته و مقابل چشم ما قرار ندارد باید بر حسب متر مکعب حساب نمود. مانند آجرکاری، شفته ریزی، بتون ریزی و غیره. البته در این مورد استثناهائی هم موجود است مانند تیغه‌های آجری که دید نمی‌شود ولی باید بر حسب متر مربع محاسبه گردد و یا تیغه‌هایی ۲۰ سانتیمتری آجری که در بعضی از دفترچه‌های فهرست بهاء بر حسب متر مکعب و در بعضی دیگر بر حسب متر مربع تعیین قیمت شده است و یا رابیتس بندی که در مقابل چشم ما قرار ندارد ولی بر حسب متر مربع محاسبه می‌گردد.

تقریباً کلیه کارهای فلزی مانند؛ در، پنجره، اسکلت فلزی و غیره بر حسب کیلوگرم محاسبه می‌شود. کلیه لوله کشی‌های سیاه، گالوانیزه، گاز، بخار و غیره بر حسب متر طول محاسبه می‌شود. کلیه چدن کاریها بر حسب بند. (سر سرب‌ریز) و در بعضی از دفترچه‌های فهرست بهاء بر حسب متر طول محاسبه می‌گردد. لوازم بهداشتی مانند؛ وان، توالت، روشوئی و غیره بر حسب عدد و شیرآلات بر حسب دست (عدد) محاسبه می‌شود. یراق آلات مانند؛ قفل، دستگیره و لولا بر حسب دست (عدد) محاسبه می‌شود. درهای آلومینیوم ممکن است هم بر حسب وزن محاسبه شود و هم بر حسب متر مربع. ورق‌هائی که برای کانال‌سازی بکار می‌رود بر حسب متر مربع محاسبه می‌شود ولی

NAGHSH-NEGAR.IR
مرجع معماری و عمران

farsicad.com
دانشگاهی

ورق‌هائی که در در و پنجره مورد مصرف دارد بر حسب کیلوگرم محاسبه می‌گردد.

بهتر است در بازار کار قبل از متره کردن یک سازه دفترچه فهرست بهائی را که می‌باید رقم ریالی آن سازه بر حسب آن دفترچه محاسبه شود مطالعه گردد و واحدهای انتخابی بر حسب واحدهای انتخابی آن دفترچه باشد. البته باید توجه نمود مثلاً وقتی که در دفترچه فهرست بهاء قید شده است سفید کاری متر مربع ۱۵۰۰۰ ریال. این سفید کاری عبارت است از شمشه گیری گچ خاک روی آن، سفیدکاری و کشته کشی روی آن (در مورد سفیدکاری و کشته کشی و سایر مراحل آن در کتاب اجزاء ساختمان و ساختمان و کتاب دیتیلهای ساختمانی تألیف همین نگارنده توضیح داده شده است) و همچنین تهیه گچ و خاک و حمل آن به کارگاه و مزد کارگران مربوطه و ضایعاتی که از گچ و خاک در کارگاه باقی می‌ماند و غیر قابل استفاده است.

یا همینطور وقتی که می‌گوئیم آجر کاری از قرار متر مکعب ۱۷۱۲۹۰ ریال این قیمت شامل خرید آجر، خرید ماسه، خرید سیمان، خرید آب، ضایعاتی که از آجر و ماسه و سیمان در کارگاه می‌ماند و مصرف ندارد و مانند تکه پاره‌های آجر و دور ریز ماسه و همچنین کرایه حمل به پای کار، مزد بنا، کارگر و هزینه‌های بالاسری آن از قبیل دستمزد مهندس کارگاه، دستمزد کارکنان دفتر مرکزی، مانند حسابدار و همچنین بیمه، مالیات و غیره می‌باشد. خلاصه آنکه پیمانکار می‌باید یک متر مکعب آجرچینی مطابق نقشه و مورد تائید مهندس ناظر تحویل داده و بعد آن را در صورت وضعیت قید نماید.

مهندسین مشاور

هر ساختمان با توجه به کاربردی که دارد دارای ویژگیهای‌هائی می‌باشد که این ویژگیها برای کاربردهای دیگر مورد استفاده ندارد مثلاً ساختمانی که برای ترمینال یک فرودگاه ساخته می‌شود در شرایط عادی به هیچ وجه نمی‌تواند برای یک بیمارستان کاربرد داشته

NAGHSH-NEGAR.IR
مرجع معماری و عمران

farsicad.com
وب سایت تخصصی معماری

باشد. همچنین ساختمان یک مدرسه برای محل مسکونی مناسب نیست. توجه به این ویژگیها و اعمال آن در ضمن طراحی و اجراء تخصص‌هایی را بوجود آورده است که طراح یا مجری در اثر کار مداوم و چندین ساله در کاربرد یک ساختمان در رشته معینی بدست آورده است. در این راستا شرکت‌هائی تأسیس شده است که تخصص آنها مطالعه و طراحی روی سازه‌ای معین با کاربردی خاص می‌باشد. مثلاً شرکتی فقط روی طرح بیمارستانها تخصص دارد و یا شرکتی فقط روی طراحی فرودگاه متخصص می‌باشد برای تعیین و تائید میزان تخصص این شرکتها که به آنها مهندسین مشاور می‌گویند در سازمان برنامه و بودجه ادارهٔ خاصی تأسیس شده است بنام دفتر امور مشاوران - سازندگان و پیمانکاران که کار این اداره رسیدگی به سابقه کار و میزان تخصص این مهندسین مشاور می‌باشد. این اداره برای درجه بندی مهندسین مشاور آئین‌نامه‌هائی را تدوین نموده است که با توجه به تعداد و سابقه کار مهندسین یک شرکت به آن شرکت رتبه خاصی را تخصیص می‌دهد مثلاً برای آنکه مهندسین مشاوری در رشته شهرسازی و ساختمان با گرایش ساختمان بتواند دارای رتبه ۱ باشد باید حداقل ۱۵۰ امتیاز داشته باشد هر قدر نفرات مهندسین شاغل در آن شرکت بیشتر باشد و سابقه کار آنها طولانی‌تر باشد آن مهندسین امتیاز بیشتری کسب می‌نمایند مثلاً یک نفر مهندس فوق‌لیسانس با ۳۰ سال سابقه کار ۹۰ امتیاز دارد و اگر سابقه کار او ۲۰ سال باشد دارای ۷۹ امتیاز خواهد بود و همچین کارمندان مالی و تکنسین‌های شاغل در آن شرکت دارای امتیاز معینی هستند. که مجموع این امتیازها اگر به ۱۵۰ برسد آن شرکت دارای درجه یک بوده چنین شرکتی می‌تواند در سال تا ۱۰۰ میلیون تومان کار انجام دهد و اگر امتیازهای شرکتی ۱۸۰ باشد این شرکت می‌تواند رتبه ۲ بوده و چنین شرکتی می‌تواند سالیانه ۲۵۰ میلیون تومان کار انجام بدهد. همینطور پیمانکاری که سالیان دراز در سدسازی کار کرده است بدیهی است که در آن رشته دارای تجربه‌هایی است که یک پیمانکار جدید فاقد آن تجربیات می‌باشد.

NAGHSH-NEGAR.IR
مرجع معمار و عمران

farsicad.com
وب‌سایت تخصصی معماری

شماره جدول: ۱-۲-۱	نام رشته: شهرسازی و ساختمان	نام رشته: رایش: ساختمان‌های آموزشی، تربیتی، ورزشی - سیاحتی، فرهنگی و هنری - مذهبی

شرح اعم خدمات: انجام مطالعات و تهیه طرحهای مقدماتی، مرحله اول، دوم و نظارت بر اجرای کلیه پروژه‌های آموزشی نظیر دبستان، راهنمائی، دبیرستان، مدارس حرفه‌ای رسمی، هنرستانها، آموزشکده‌ها، دانشکده‌ها و دانشگاه‌ها و مؤسسات آموزشی و تحقیقاتی، مراکز تربیتی، ورزشی، اماکن مذهبی، سیاحتی، فرهنگی و هنری

رتبه	مبلغ حداقل کار مناسب به میلیون ریال	مبلغ حداکثر کار مناسب به میلیون ریال	حداقل مشخصات افراد فنی لازم: رشته تحصیلی	حداقل مشخصات افراد فنی لازم: سابقه کار	درجه	حداقل امتیاز افراد فنی لازم	حداقل امتیاز سایر افراد فنی	حداقل امتیاز تجربه کاری	حداقل امتیاز امکانات و تجهیزات	حد نصاب امتیاز	تعداد کار مجاز	ملاحظات
۱	...	۱۰۰۰	۱ - مهندسی معماری	۹ سال سابقه در همین گرایش	۲	۱۵۰	-	-	۲۵	۱۹۰	۳	
			۲ - مهندسی معماری	۷ سال سابقه در طراحی	—		—			—		
			۲ - مهندسی راه و ساختمان - سازه - عمران	۷ سال سابقه در محاسبات ساختمان	۱		۶۵			۲۶۵	۴	
۲	۴۰۰	۲۵۰۰	۱ - مهندسی معماری	۱۱ سال سابقه در همین گرایش	۲	۱۸۰	۷۰	۱۰۰	۳۰	۴۱۰	۳	
			۲ - مهندسی معماری	۱۰ سال سابقه در طراحی	۲		۲۱۰			۵۶۵	۴	
			۳ - مهندسی راه و ساختمان - سازه - عمران	۱۰ سال سابقه در محاسبات ساختمان	۱		۳۵۰			۷۰۰	۵	
۲	۸۰۰	۸۰۰۰	۱ - مهندسی معماری	۱۲ سال سابقه در همین گرایش	۳	۲۶۰	۱۱۰	۱۶۰	۳۵	۶۳۰	۳	
			۲ - مهندسی معماری	۱۲ سال سابقه در طراحی	—		—			—		
			۳ - مهندس راه و ساختمان - سازه - عمران	۱۲ سال سابقه در محاسبات ساختمان	۲		۲۲۰			۸۶۰	۴	
			۴ - مهندسی مکانیک یا تأسیسات	۱۰ سال سابقه در تأسیسات ساختمان	۱		۵۳۰			۱۰۹۰	۵	

تخصص‌های اصلی: معماری - راه و ساختمان - سازه - برق - تأسیسات - مکانیک - عمران

تخصص‌های مرتبط: شهرسازی - معمار داخلی - محوطه سازی - مدیریت ساختمان - کامپیوتر - اقتصاد

NAGHSH-NEGAR.IR
مرجع معماری و عمرانی

farsicad.com
وب سایت تخصصی معماری

در نتیجه این پیمانکار با ارائه مدارک خود به سازمان برنامه در رشته تخصصی خود مانند مهندسین مشاور دارای درجه‌بندی خواهد بود حال اگر دولت و یا هر نهاد دیگر دارای طرح عمرانی ویژه‌ای باشد با مشورت سازمان برنامه مطالعه و تهیه نقشه‌های مقدماتی و بالاخره تهیه نقشه‌های اجرائی آن طرح را به مهندسین مشاوری که واجد تخصص در آن طرح باشد، می‌سپارد. آن شرکت طرح مذکور را در سه یا چهار فاز انجام می‌دهد که فاز اول مربوط به مطالعات مقدماتی و بررسی اثرات اقتصادی و اجتماعی آن طرح در آن منطقه می‌باشد و آخرین فاز مربوط به انتشار آگهی مناقصه و تعیین پیمانکار و عقد قرارداد با او از طرف کارفرما و نظارت بر اجرای پروژه است و همچنین متره کردن سازه و تهیه صورت وضعیت نیز بعهده مهندسین مشاور طرف قرارداد کارفرما است.

مناقصه و مزایده

روابط اقتصادی هر فرد از افراد جامعه چنین حکم می‌کند که در موقع خرید، لوازم مورد نیاز خود را در شرایط مساوی به حداقل قیمت خریداری نماید و اگر بخواهد کالا یا خدماتی را بفروشد آن را به حداکثر قیمت به فروش برساند. به همین علت است که عامه مردم در موقع خرید به چند فروشگاه مراجعه می‌نمایند و کالای مورد نیاز خود را در شرایط مساوی به حداقل قیمت خریداری می‌نمایند در این راستا اگر دولت یا سایر نهادها بخواهند متاع و خدماتی را خریداری نمایند آن را از طریق مناقصه (به معنای کم کردن، باهم رقابت کردن در کم کردن قیمت: از فرهنگ عمید) خریداری می‌نمایند و اگر بخواهد کالا یا خدماتی را به فروش برساند آن را از طریق مزایده (به معنای بر یکدیگر افزون آمدن، چیزی را در معرض فروش گذاردن که هرکس به قیمت گرانتر بخرد به او فروخته شود: از فرهنگ عمید) به فروش می‌رساند. در این کتاب توجه ما بیشتر به مناقصه و شرایط آن می‌باشد.

NAGHSH-NEGAR.IR
مرجع معماری و عمران

farsicad.com
سایت تخصصی معماری

همانطور که قبلاً نیز گفته شد پس از آنکه کارهای مقدماتی یک طرح انجام شد و مطالعه آن طرح، تهیه نقشه‌های مقدماتی و تهیه نقشه‌های اجرائی آن به پایان رسید و هر مرحله آن راکارفرما تصویب نمود آنگاه مشاور با تائید کارفرما اقدام به نشرآگهی مناقصه می‌نماید تا عملیات اجرائی طرح شروع شود اگر سازه‌ای معمولی مانند ساختمان یک مدرسه و یا چند واحد مسکونی مورد نظر باشد در این صورت هر پیمانکاری با توجه به درجه‌بندی خود می‌تواند در مناقصه شرکت نماید. ولی اگر سازه طرح خاصی باشد مانند یک فرودگاه و یا یک سد در این صورت در مناقصه باید پیمانکارانی شرکت نمایند که دارای تخصص در اجراء آن نوع پروژه بوده و سابقه کار در آن زمینه داشته باشند در این صورت آگهی مناقصه منتشر نمی‌شود بلکه از پیمانکاران واجد شرایط که در آن زمینه‌دارای سابقه کار می‌باشند دعوت کتبی بعمل می‌آید که در مناقصه شرکت نمایند.

شرکت‌های دعوت شده پس از مطالعه طرح و دیدن نقشه‌ها چنانچه مایل به شرکت در اجراء طرح باشند قبولی خود را اعلان نموده و در غیر اینصورت از شرکت در مناقصه کتباً معذرت می‌خواهند بهرحال از این مرحله به بعد یعنی از زمانی که شرکت دعوت شده قبولی خود را اعلان نمود سایر مراحل کار مانند یک مناقصه معمولی می‌باشد و طبق آیین نامه‌های مصوب سازمان برنامه که در ۲۷ اسفند ۱۳۴۹ به تصویب مجلس شورا نیز رسیده است آگهی مناقصه باید حتماً در یک روزنامه کثیرالانتشار آگهی شود و در آن روزنامه تاریخ و محل دریافت پیشنهادات بطور وضوح باید قید گردد و حتماً باید از تاریخ نشر آگهی تا زمان دریافت پیشنهادات حداقل ده روز فاصله باشد. باید میزان و مبلغ ضمانت نامه در آگهی قید گردد. باید دقیقاً معلوم باشد که طرح درکدام منطقه واقع بوده و محاسبات ریالی آن طبق کدام دفترچه فهرست بهاء محاسبه و پرداخت خواهد شد. شرکت‌هائی که طبق دعوت نامه یا خواندن آگهی مناقصه در روزنامه مایل به شرکت در مناقصه باشند باید طبق مندرجات آگهی که در روزنامه قید شده است به دفتر مناقصه گزار مراجعه نموده و با پرداخت مبلغی نقشه‌ها و اسناد مناقصه را خریداری نمایند آنگاه اگر بخواهند در مناقصه

NAGHSH-NEGAR.IR
مرجع معمار و عمران

farsicad.com
وب سایت تخصصی معماری

شرکت کنند باید قیمت پیشنهادی خود را به طور وضوح و بدون قید و شرط روی کاغذی نوشته و در پاکت لاک مهر و شده در روز و ساعت معین به محلی که مناقصه‌گزار تعیین می‌نماید تحویل داده و رسید دریافت دارد مثلاً باید در برگ پیشنهادی خود قید نماید که این شرکت حاضر است طرح مورد مناقصه را باد a٪ درصد تخفیف و یا b٪ اضافه نسبت به دفترچه فهرست بهاء مشخص شده در اسناد مناقصه انجام دهد و همچنین باید شرکت کننده در مناقصه به میزان مبلغی که در اسناد مناقصه قید گردیده ضمانت نامه تهیه و بعنوان تضمین شرکت در مناقصه در پاکت دیگری که آن هم باید لاک و مهر شود به دفتر مناقصه‌گزار تحویل دهند کلیه پیشنهادات باید تا روز و ساعت معین که در آگهی قید شده است به دفتر مناقصه‌گزار تحویل و به پیشنهاد رسیده بعد از ساعت مقرر نباید ترتیب اثر داده بشود.

در روز و ساعت معین که از قبل در آگهی مناقصه قید شده است پیشنهادات رسیده بوسیله کمیسیون مناقصه و در حضور شرکت کنندگان باز و قرائت خواهد شد. اعضاء کمیسیون وسیله مناقصه‌گزار تعیین شده و حداقل اعضاء آن باید مرکب از سه نفر باشد این اعضاء عبارتند از یک نفر عضو فنی و یک نفر عضو مالی و یک نفر عضو حقوقی . برنده مناقصه کسی است که به تشخیص کمیسیون مناقصه قادر به انجام کار بوده و حداقل قیمت را پیشنهاد نماید. پس از تنظیم صورت مجلس ضمانت نامه برنده مناقصه و نفر دوم نگهداری و ضمانت‌نامه بقیه افراد شرکت کننده آزاد خواهد شد اگر تعداد شرکت کنندگان در مناقصه به اندازه کافی نباشد و یا قیمت پیشنهادی آنان مطابق شاخص تنظیم شده از طرف کمیسیون مناقصه نباشد به تشخیص کمیسیون، مناقصه تجدید خواهد شد. به هر حال پس از اتمام تشریفات مناقصه و تعیین برنده، کارفرما و یا مهندسین مشاور طرف قرارداد کارفرما از برنده مناقصه برای عقد قرارداد و سپردن ضمانت نامه و شروع کار دعوت کتبی بعمل خواهد آورد. چنانچه برنده مناقصه ظرف مدت هفت روز از تاریخ ابلاغ برای عقد قرارداد حاضر نشود ضمانت نامه او ضبط و از نفر دوم دعوت بعمل خواهد آمد

NAGHSH-NEGAR.IR
مرجع معماری و عمران

farsicad.com
وب سایت تخصصی معماری

و اگر او هم حاضر به عقدقرارداد نبود ضمانت نامه او هم ضبط شده و مناقصه، تجدید خواهد شد ولی اگر با نفر اول قرار داد منعقد گردد ضمانت نامه نفر دوم آزاد خواهد شد. پس از عقد قرار داد و اخذ ضمانت نامه‌های لازم به برنده مناقصه برای تجهیز کارگاه در مقابل ضمانت نامه جدید پیش پرداخت داده می‌شود و زمین مورد اجراء طرح نیز به او تحویل می‌گردد و پیمانکار مشغول تجهیز کارگاه می‌گردد و عملیات اجرائی همانطوری که قبلاً توضیح داده شد شروع می‌شود.

برگ متره یا کاغذ متره

همانطوری که قبلاً نیز گفته شد متره نمودن یک سازه کاری است بسیار سهل بطوری که اگر کسی چهار عمل اصلی را بداند و بتواند سطح و حجم بعضی از اشکال ساده هندسی را محاسبه نماید ظاهراً باید قادر به متره نمودن یک سازه با هر وسعت و عظمت باشد مشروط بر آنکه اولاً اجزاء آن سازه را بشناسد در ثانی بعضی از اصول متداول در متره را رعایت کند یکی از آن اصول وارد کردن ابعاد اندازه گیری شده در کاغذهای مخصوص بنام کاغذ متره می باشد. با این توضیح واضح است اگر ابعاد بدست آمده از متره روی کاغذ مخصوص متره با قاعده معینی نوشته نشده باشد آن طرح متره شده تلقی نمی‌گردد حتی اگر اعداد بدست آمده درست باشد. تمام شرکت‌های پیمانکاری که کار متره انجام می‌دهند تقریباً از یک نوع کاغذ استفاده می‌کنند. البته ممکن است این کاغذها در جزئیات قدری با هم متفاوت باشد ولی اصول همه آنها یکی است.

در بالای این کاغذها قسمت مخصوصی وجود دارد که در آن باید شماره صفحه متره قید گردد و همچنین باید نام دستگاه اجرائی نوشته شود مثلاً شرکت ..... و نام کارگاه آن شرکت نیز قید شود. زیرا ممکن است یک شرکت دارای چند کارگاه باشد مثلاً کارگاه سدسازی a و یا کارگاه تونل سازی و یا راه‌سازی b یا C. در سمت چپ بالای کاغذ

NAGHSH-NEGAR.IR
مرجع معمار و عمران

farsicad.com
وب سایت تخصصی معماری

باید نوشته شود که این متره موقت است یا قطعی و در صورت اول باید معلوم شود که چندمین متره موقت می‌باشد و بالاخره باید تاریخی که متره انجام میشود نیز در سمت چپ کاغذ در محل مخصوص خود نوشته گردد

این کاغذها عموماً دارای هفت ستون عمودی هستند که این ستونها عبارتند از :

۱ - شماره متره ۲ - شرح ۳ - تعداد مشابه ۴ - واحد

۵ - ابعاد ۶ - مجموع ۷ - ملاحظات

ستونهای ابعاد و مجموع هر کدام خود به سه ستون طول، عرض، ارتفاع و فرعی، جزئی، کلی تقسیم شده‌اند.

در ستون اول شماره متره نوشته می‌شود.

برای متره کردن، به هر کدام از عملیات اجرائی به ترتیب اجراء شماره مخصوصی داده می‌شود اگر فرض کنیم که طرح مورد اجرا ساختمان سازی بوده و اولین کار اجرایی پیمانکار گودبرداری می‌باشد به کلیه گودبرداریها شماره ۱ داده می‌شود و ممکن است این عملیات چندین ماه بطول انجامیده و چندین متره موقت و همچنین در هر متره موقت چندین برگ متره را بخود اختصاص دهد و ممکن است متره شماره ۲ مخصوص آرماتوربندی و متره شماره ۳ مخصوص بتون ریزی و متره شماره ۴ مخصوص آجرچینی و غیره باشد.

توجه به این نکته ضروری است که نوشتن شماره متره باید درست در مقابل تیتر متره باشد

در ستون دوم شرح متره نوشته می‌شود مثلاً گودبرداری ساختمان مرکزی یا گودبرداری انبارها و غیره و یا فرش موزائیک اطاق خواب شماره ۳ و غیره.

ستون سوم مربوط به تعداد مشابه آن گروه است زیرا ممکن است برای محاسبه فرش موزائیک یک ساختمان از یک اطاق به ابعاد معین دو یا سه واحد مشابه وجود داشته باشد در این صورت باید برای جلوگیری از اتلاف وقت و ایجاد سرعت درکار تمام تعداد مشابه

NAGHSH-NEGAR.IR
مرجع معماری و عمران

farsicad.com
وب سایت تخصصی معماری

را در ستون مربوطه نوشته و نتیجه را در آن تعداد ضرب کنیم .

ستون چهارم مربوط به واحد اندازه‌گیری است به همان صورت که قبلاً توضیح داده شده است در این ستون با توجه به دفترچه فهرست بهاء واحد مورد استفاده ذکر می‌گردد که مثلاً متر طول است یا کیلوگرم و یا مترمکعب.

در این جا یادآور میشود که در بعضی از کاغذهای متره برای سهولت کار کسی که رقم ریالی متره را محاسبه می‌نماید ستونی اضافه شده است که در آن ردیف دفترچه فهرست بهاء را قید می‌نماید این ستون معلوم می‌نماید که متره انجام شده طبق کدام ردیف دفترچه فهرست بهاء می‌باشد و در این صورت قسمت مالی به راحتی می‌تواند مبلغ مالی هر متره را از دفترچه فهرست بهاء استخراج نموده و در محاسبه منظور نماید. ستون بعد که ستون پنجم باشد احتیاج به توضیح ندارد زیرا معلوم است که باید ابعاد متره شده در آن نوشته شود برای محاسبه احجام طول و عرض و ارتفاع و برای محاسبه سطوح طول و عرض و برای محاسبه در ازا فقط ستون طول مورد استفاده قرار می‌گیرد و بالاخره ستون اول قسمت مجموع مربوط است به حاصل ضرب اعداد سه یا چهار ستون قبل بدین ترتیب که برای احجام طول ضرب در عرض ضرب در ارتفاع و نتیجه در تعداد مشابه ضرب می‌شود و حاصل در ستون هشتم یا ستون اول قسمت مجموع نوشته می‌شود ستون دوم از قسمت مجموع مربوط به کسورات می‌باشد. زیرا گاهی چنین ایجاب می‌کند که برای متره کردن یک مصالح مجبور به کسر بعضی از قسمتها می‌شویم مثلاً برای اندازه‌گیری گچ‌کاری دیواری که دارای یک یا چند پنجره می‌باشد برای راحتی کار بهتر است طول دیوار را در عرض آن ضرب کرده و جواب آن را در ستون مربوطه بنویسیم آنگاه در قسمت شرح بنویسیم کسر می‌شود بابت پنجره آنگاه ابعاد پنجره را در ستونهای مربوطه نوشته و حاصل را که باید از مجموع گچ‌کاری کسر شود بهتر است در ستون دوم قسمت مجموع بنویسیم. بعضی از مهندسین توصیه می‌کنند که بهتر است یک علامت منفی هم بالاسر آن عدد بگذاریم و بدین وسیله منفی بودن آن عدد را تأکید می‌نمائیم. آنگاه تمام اعداد ستون اول

NAGHSH-NEGAR.IR
مرجع معماری و عمران

farsicad.com
وب سایت تخصصی معماری

صفحه نام دستگاه اجرایی صورت کارکرد

نام کارگاه تاریخ (موقت/قطعی) شماره

شماره متره	شرح	تعداد مشابه	واحد	ابعاد			مجموع			ملاحظات
				طول	عرض	ارتفاع	فرعی	جزئی	کلی	

NAGHSH-NEGAR.IR
مرجع معماری و عمران

farsicad.com
آپ سایت تخصصی معماری

قسمت مجموع را هم جمع می‌کنیم و تمام اعداد ستون دوم قسمت مجموع را اگر وجود داشته باشد با هم جمع کرده و از آن کسر می‌نمائیم حاصل راکه عدد نهائی آن شماره متره می‌باشد در ستون سوم قسمت مجموع مقابل آخرین سطر می‌نویسیم و بالاخره ستون ملاحظات یکی از مهم‌ترین ستونهای کاغذ متره می‌باشد.

همانطوری که گفتیم یک صورت وضعیت بوسیله چند نفر در چند قسمت از ادارات کارفرما کنترل می‌شود. ابتدا مهندسین نماینده پیمانکار آن را درکارگاه تهیه می‌نمایند آنگاه مهندسین ناظر نماینده کارفرما مقیم درکارگاه آن راکنترل کرده و پس از اصلاح آن را به دفتر کارفرما می‌فرستند. در دفتر کارفرما ابتدا قسمت فنی آن را کنترل کرده و با نقشه‌های مربوطه تطبیق می‌نماید بعد آن را به قسمت مالی فرستاده و در آنجا رقم ریالی آن را محاسبه نموده و کسورات قانونی مذکور در پیمان را از آن کسر نموده و بقیه را به پیمانکار پرداخت می‌نمایند با توضیح فوق ملاحظه می‌شود که اوراق متره چندین بار رسیدگی می‌شود بدین لحاظ باید اعمال انجام شده در اوراق متره کاملاً واضح بوده و معلوم باشد که هر عدد ازکدام قسمت نقشه به کاغذ متره منتقل گردیده است. از طرفی اغلب ایجاب می‌کند که در حین اجراء کار متوجه می‌شویم که انجام عملیات اجرائی کاملاً مطابق نقشه مقدور نیست. مثلاً در حین گودبرداری متوجه می‌شویم که خاک اطراف ترانشه‌ها ریزشی بوده و زاویه تعیین شده در نقشه قابل اجراء نمی‌باشد در این گونه مواقع مهندس ناظر مراتب را صورتجلس کرده و با برگ دستورکار نقشه را تغییر می‌دهد و یا در حین گودبرداری چاه یا قنات قدیمی در محل گود ظاهر می‌شود که مجبور به پرکردن آن با شفته یا بتون هستیم که این کار با برگ دستورکار مهندس ناظر انجام می‌شود زیرا در نقشه‌های اجرائی به هیچ وجه پرکردن آن چاه یا قنات پیش‌بینی نشده است و یا اصولاً نقشه با محل مطابق نیست و مهندس ناظر تغییراتی را در آن اجراء می‌نماید. تمام این تغییرات باید بوسیله دستورکار و صورت مجلس انجام شود و این اوراق باید ضمیمه صورت وضعیت باشد. این تغییرات و یا اصولاً هر عددی که درکاغذ متره نوشته می‌شود اگر در نقشه نباشد

NAGHSH-NEGAR.IR
مرجع معمار و عمران

farsicad.com
وب سایت تخصصی معماری

در ستون ملاحظات توضیح داده می‌شود و اگر ممکن باشد کروکی کوچکی از وضعیت جدید که عملاً اجراء شده است در قسمت ملاحظات رسم می‌شود تا کنترل کننده دچار سردرگمی نشود به همین دلیل بعضی از شرکتها که کار متره انجام می‌دهند ستون قسمت ملاحظات را شطرنجی چاپ می‌نمایند. بطور خلاصه هر عددی که در برگ‌های متره نوشته می‌شود یا باید عیناً در نقشه باشد و یا در اوراق دستورکار ضمیمه اوراق متره باشد و یا باید در قسمت ملاحظات دقیقاً و به اختصار توضیح داده شود که آن عدد از کجا و به چه علت و چگونه بدست آمده است.

تغییر دادن عنوان‌های ستون‌های کاغذ متره

اگر بخواهیم مصالحی را که باید وزن آن تعیین شود متره نمائیم، مثلاً اگر بخواهیم وزن تیرآهن بکار رفته در یک سقف را معین کنیم با توجه به اینکه در ستونهای کاغذ متره ستونی برای تعیین وزن معین نشده است لذا به دلخواه می‌توانیم بر حسب احتیاج قسمت ابعاد کاغذ متره را تغییر داده و نامهای جدیدی برای آن انتخاب نمائیم. مثلاً در موقع متره کردن تیرآهن‌های بکار رفته در یک ساختمان می‌توانیم سه ستون قسمت ابعاد را به شماره تیرآهن (NP) و متر طول (M) و وزن یک متر (Kg/m) تبدیل کنیم و نامهای جدید را در شروع کار متره کردن آهنها، روی ستونهای کاغذ متره بنویسیم.

اینک برای روشن تر شدن مطالب گفته شده یک ساختمان کوچک را که دارای ۲ اطاق، یک سرسرا، یک حمام و یک آشپزخانه می‌باشد از ابتدا متره می‌کنیم.

متره کردن یک ساختمان به این دلیل انتخاب گردید که معمولاً چنین به نظر می‌رسد که متره کردن یک طرح راه‌سازی به مراتب از متره کردن یک ساختمان ساده‌تر می‌باشد. زیرا ساختمان از اجزاء مختلف و متفاوت بیشتری تشکیل شده که متره کردن آن محتاج دقت و توجه بیشتری می‌باشد. در صورتی‌که ردیف‌های تشکیل دهنده راه به مراتب کمتر است.

NAGHSH-NEGAR.IR
مرجع معماری و عمران

farsicad.com
وب سایت تخصصی معماری

همانطوری که گفته شد اولین کار در متره کردن یک طرح (چه راه، چه ساختمان و یا هر طرح دیگر) آن است که نقشه‌های آن طرح را بخوبی مطالعه کرده و اجزاء تشکیل دهنده آن را بطور تفکیک تشخیص بدهیم آنگاه برای راحتی کار کلیه راههای ممکن برای متره کردن آن سازه را مطالعه نموده و ساده‌ترین راه را انتخاب کنیم.

در اینجا ما برای ساده شدن کار فضاهای نقشه را شماره گذاری می‌نمائیم تا در کاغذ متره دچار سردرگمی نشویم و بتوانیم در قسمت شرح با ذکر یک شماره، فضای مورد متره را معرفی نمائید.

البته امکان دارد که بگوئیم اطاق خواب شرقی یا اطاق خواب غربی و غیره ولی در اینجا ما سیستم شماره گذاری را انتخاب می‌کنیم از شماره ۱ الی ۵ شماره ۱ و ۳ متعلق است به اطاق خوابها، شماره ۲ به سالن و ورودی تعلق دارد و بالاخره شماره ۵ و ۴ مخصوص آشپزخانه و حمام می‌باشد.

NAGHSH-NEGAR.IR
مرجع معمار و عمران

farsicad.com
وب سایت تخصصی معماری

متره

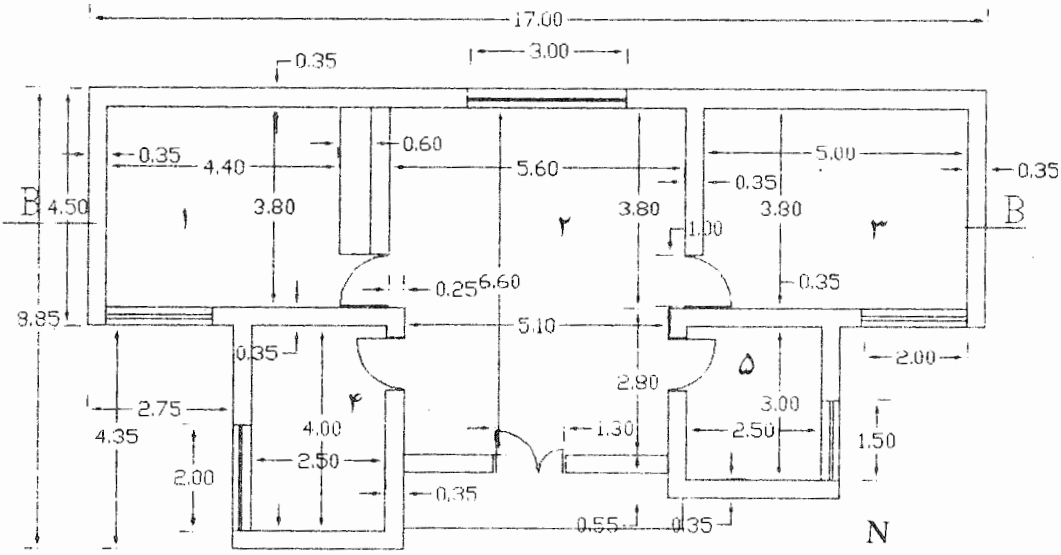

پلان

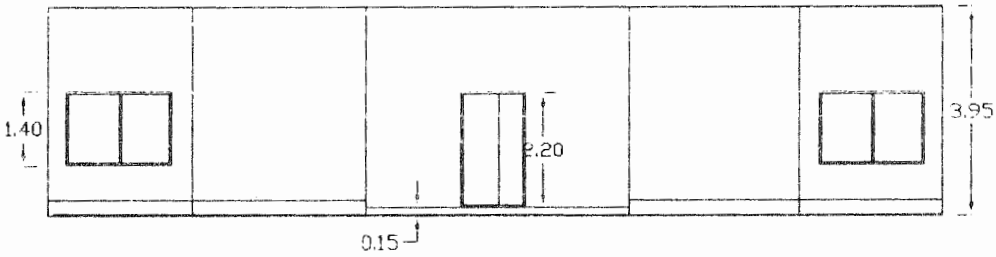

نمای جنوبی

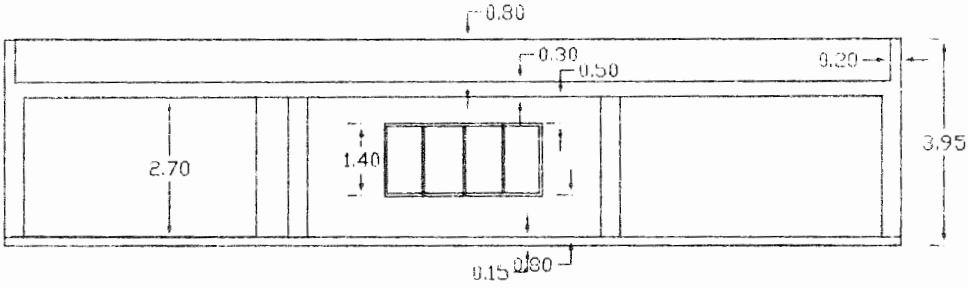

برش B-B

NAGHSH-NEGAR.IR
مرجع معماری و عمران

farsicad.com
آموزشگاه تخصصی معماری

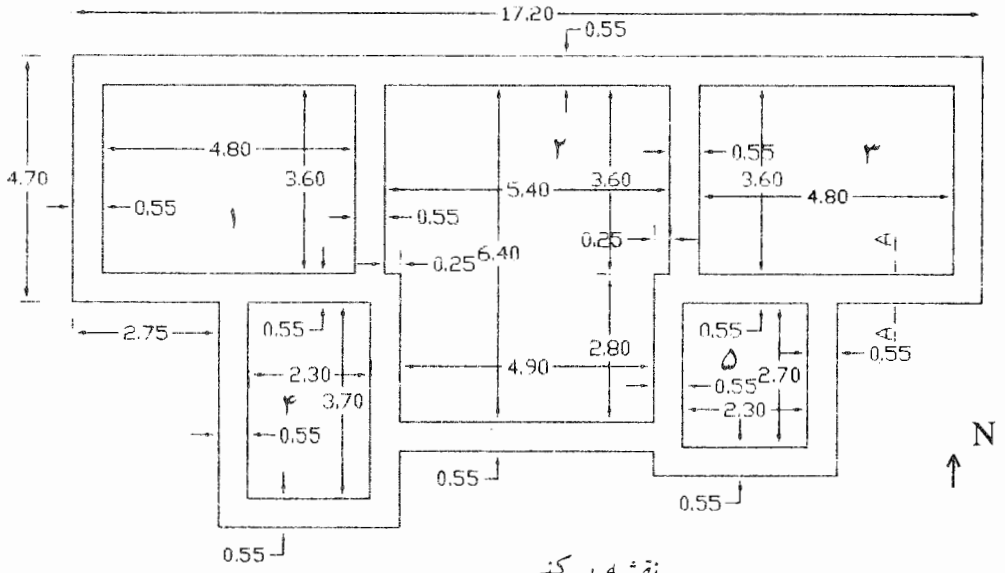

نقشه پی‌کنی

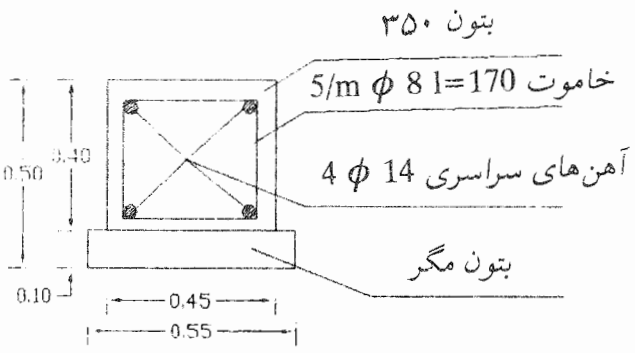

برش A-A

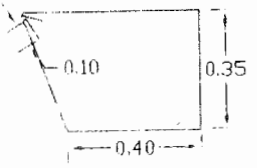

5/m ϕ 8 l=170

نمایش یک عدد خاموت

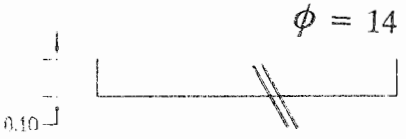

دیتیل عمومی خم کردن آهنهای سراسری

NAGHSH-NEGAR.IR
مرجع معماری و عمران

farsicad.com
وب سایت تخصصی معماری

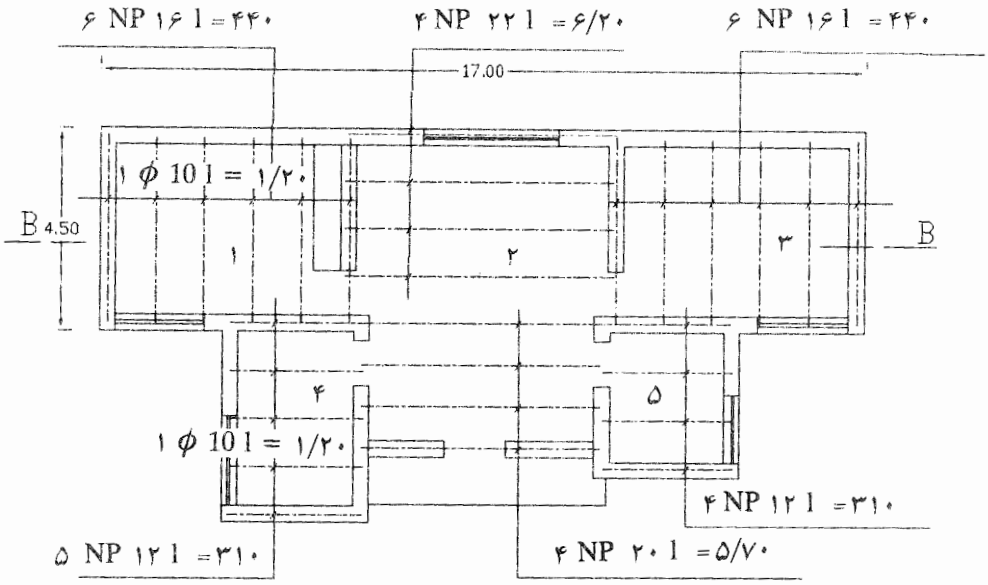

نقشه تیرریزی

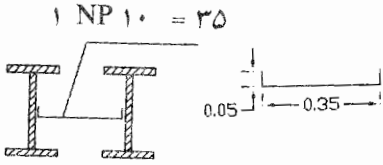

دتیل عمومی میله مهار نعل درگاه

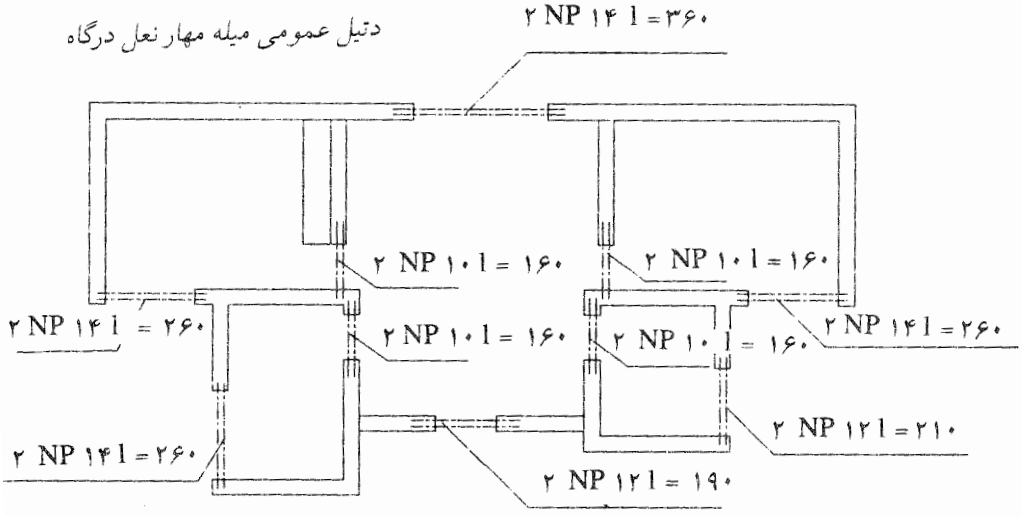

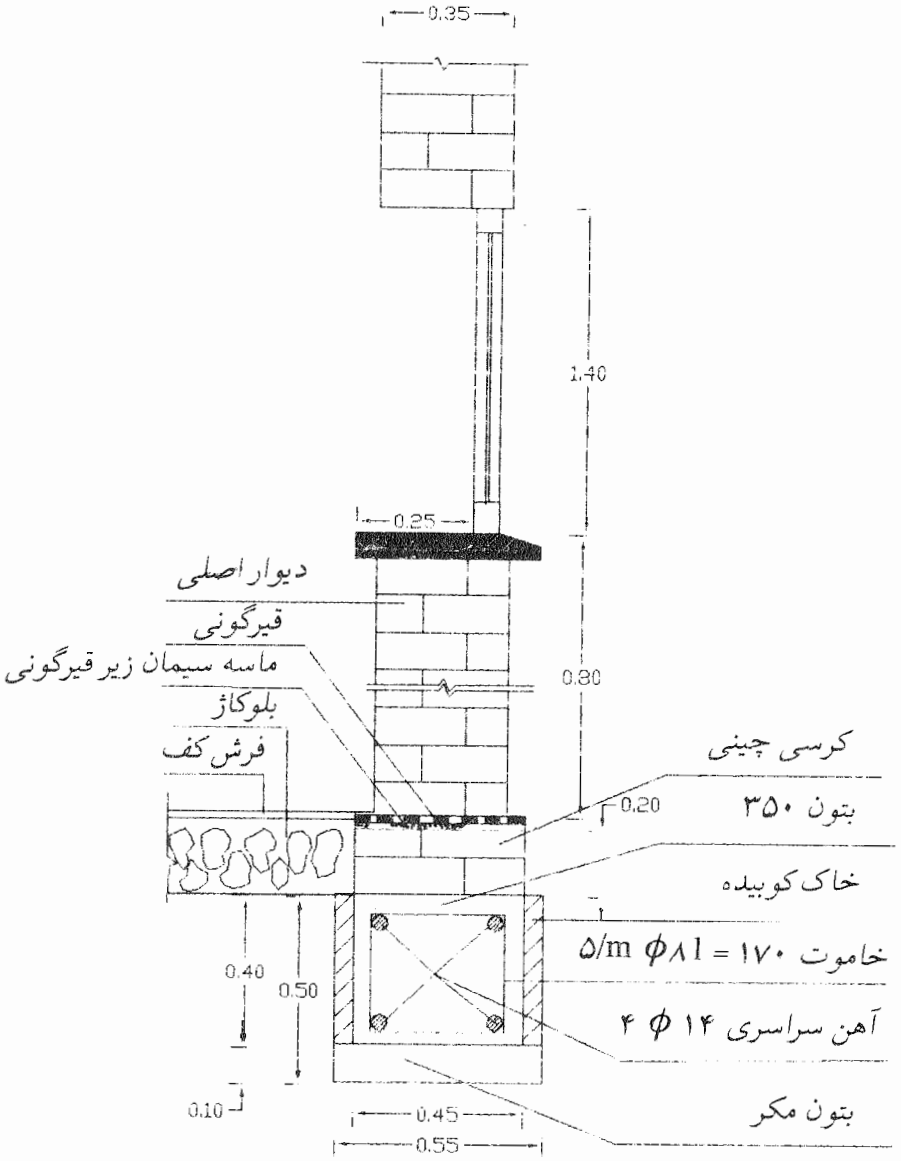

نقشه زیری نعل درگاه

NAGHSH-NEGAR.IR
مرجع معماری و عمران

farsicad.com
وب سایت تخصصی معماری

دیتیل عمومی نمایش جزئیات دیوار و پی

NAGHSH-NEGAR.IR
مرجع معمار و عمران

farsicad.com
وب سایت تخصصی معماری

در اینجا متره شماره ۱ تعلق دارد به پی کنی. اگر طرح مورد محاسبه ما راه‌سازی بود ممکن بود که متره ۱ به ریشه کنی تعلق می‌گرفت و یا اگر ساختمان بزرگی را می‌خواستیم متره کنیم ممکن بود اولین متره به گودبرداری یا تسطیح تعلق می‌گرفت.

ممکن است این پی کنی چندین برگ از کاغذ متره را بخود اختصاص دهد. البته باید همه آنها تحت شماره ۱، متره شود به زبان دیگر در این طرح کلیه عملیات پی‌کنی تحت شماره ۱ نامگذاری می‌گردد. حتی ممکن است قسمتی از عملیات پی‌کنی به بعد موکول شود مثلاً ممکن است پی کنی نگهبانی نزدیک در ورودی در آخرین مرحله ساختمان یعنی بعد از اتمام کلیه عملیات ساختمان اصلی انجام شود این پی‌کنی نیز تحت شماره ۱ و در دنباله سایر پی‌کنی‌ها باید نوشته شود.

NAGHSH-NEGAR.IR
مرجع معماری و عمران

farsicad.com
وب سایت تخصصی معماری

صفحه: ۱ نام دستگاه اجرایی L صورت کارکرد (موقت/قطعی) شماره (۱)

نام کارگاه a. تاریخ e

شماره متره	شرح	تعداد مشابه	واحد	ابعاد: طول	ابعاد: عرض	ابعاد: ارتفاع	مجموع: فرعی	مجموع: جزئی	مجموع: کلی	ملاحظات
۱	**محاسبه پی‌کنی**									
	دیوار شمالی فضاهای ۳ و ۲ و ۱	۱	m^3	۱۷/۲۰	۰/۵۵	۰/۵	۴/۷۳			
	دیوار جنوبی فضاهای ۳ و ۱	۲	m^3	۶/۱۵	۰/۵۵	۰/۵	۳/۳۸۲۵			۴/۸ + ۰/۵۵ × ۲ + ۰/۲۵ = ۶/۱۵
	دیوار شرقی و غربی فضاهای ۳ و ۱	۴	m^3	۳/۶۰	۰/۵۵	۰/۵	۳/۹۶			
	دیوار شرقی و غربی فضای ۴	۲	m^3	۴/۲۵	۰/۵۵	۰/۵	۲/۳۳۷۵			۳/۷۰ + ۰/۵۵ = ۴/۲۵
	دیوار جنوبی فضاهای ۵ و ۴	۲	m^3	۲/۳۰	/۵۵	۰/۵	۱/۲۶۵			
	دیوار شرقی و غربی فضای ۵	۲	m^3	۳/۲۵	۰/۵۵	۰/۵	۱/۷۸۷۵			۲/۷۰ + ۰/۵۵ = ۳/۲۵
	دیوار جنوبی فضای ۲	۱	m^3	۴/۹۰	۰/۵۵	۰/۵	۱/۳۴۷۵		۱۸/۸۱	

NAGHSH-NEGAR.IR
مرجع معماری و عمرانی

farsicad.com
وب سایت تخصصی معماری

نکته گفتنی که در مورد سطر دوم متره فوق وجود دارد آن است که ما عدد ۶/۱۵ را در نقشه نداریم از طرفی همانطوری که گفته شد کلیه اعداد نوشته شده در کاغذ متره باید عیناً در نقشه وجود داشته باشد در غیر این صورت باید در قسمت ملاحظات اعمال انجام شده برای بدست آوردن عدد جدید توضیح داده شود اینک با توجه به توضیحات فوق ما اعداد ۴/۱۸ و ۰/۵۵ و ۰/۲۵ را که همه در نقشه وجود دارد با هم جمع می‌کنیم تا طول دیوار جنوبی فضاهای ۱ و ۳ بدست آید و چون از این نوع دیوار دو قسمت کاملاً مشابه وجود دارد (دیوار جنوبی فضای ۱ و دیوار جنوبی فضای ۳) در ستون تعداد مشابه عدد ۲ را می‌نویسیم.

در مورد سطر سوم متره فوق با توجه به اینکه ما دیوار شمالی فضاهای ۳ و ۲ و ۱ سرتاسری و پشت تا پشت حساب کردیم و همچنین دیوار جنوبی فضاهای ۳ و ۱ را پشت تا پشت به حساب آوردیم لذا دیوارهای شرقی و غربی فضاهای ۳ و ۱ را باید تودرتو محاسبه نمائیم.

در مورد سطر چهارم باید ذکر گردد که بهتر است حتی‌المقدور نوشته‌های قسمت ملاحظات مقابل همان سطری باشد که از اعداد نوشته شده در ستون ملاحظات استفاده می‌گردد زیرا در این صورت برای بررسی کنندگان متره سردرگمی کمتری ایجاد خواهد شد.

همانطوری که ملاحظه می‌شود جمع اعداد ستون اول قسمت مجموع را در مقابل آخرین سطر در ستون آخر همان قسمت می‌نویسیم و این عدد مساوی کل متره ۱ (محاسبه پی‌کنی) می‌باشد.

NAGHSH-NEGAR.IR
مرجع معماری و عمران

farsicad.com
وب سایت تخصصی معماری

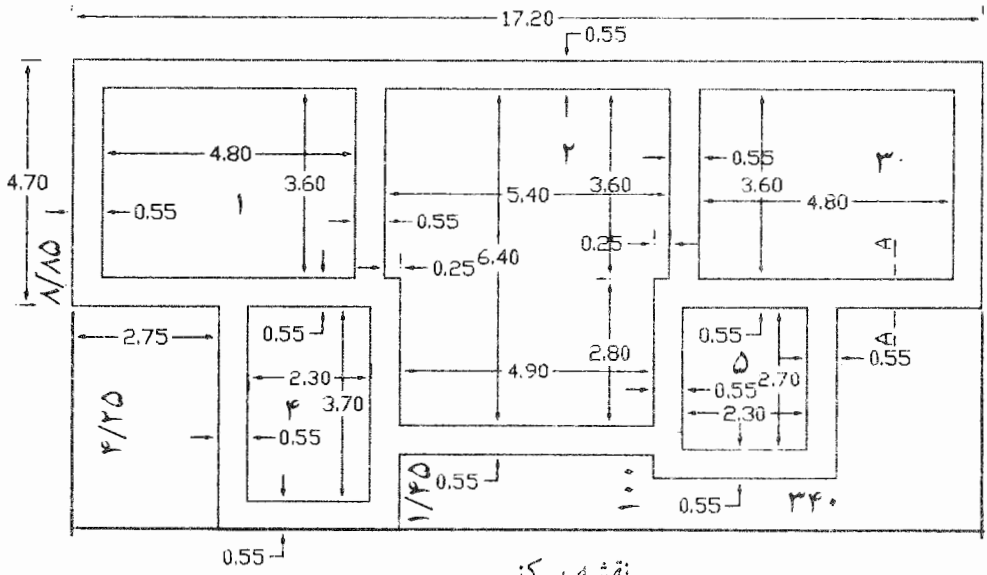

نقشه پی‌کنی

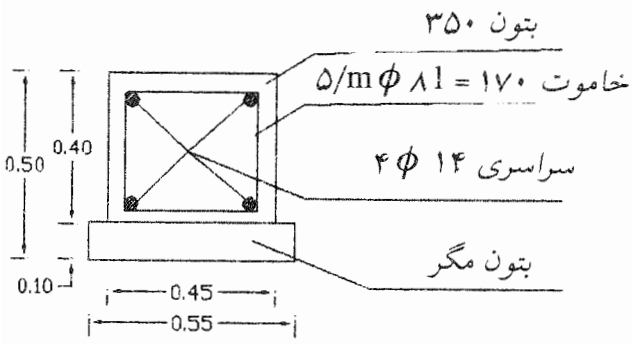

برش A-A

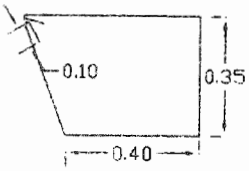

۵/m ϕ ۸ l = ۱۷۰

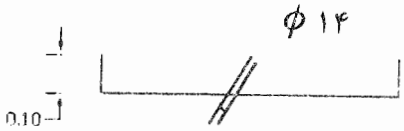

نمایش یک عدد خاموت

دیتیل عمومی خم کردن آهنهای سراسری

NAGHSH-NEGAR.IR
مرجع معماری و عمران

صفحه: ۱ — نام دستگاه اجرایی: L — صورت کارکرد (موقت/قطعی) شماره (۱)

نام کارگاه a — تاریخ e

شماره متره	شرح	تعداد مشابه	واحد	ابعاد: طول	ابعاد: عرض	ابعاد: ارتفاع	مجموع: فرعی	مجموع: جزئی	مجموع: کلی	ملاحظات
۱	**محاسبه پی‌کنی**									
	حجم کل مستطیل فرضی	۱	m^3	۸/۹۵	۱۷/۲۰	۰/۵	۷۶/۹۷			۴/۷۰ + ۳/۷۰ + ۰/۵۵ = ۸/۹۵
	کسر می‌شود حجم فضاهای ۱ و ۳	۲	m^3	۴/۸۰	۳/۶۰	۰/۵		۱۷/۲۸		۸/۹۵ − ۴/۷۰ = ۴/۲۵
	کسر می‌شود حجم فضای ۴	۱	m^3	۲/۳۰	۳/۷۰	۰/۵		۴/۲۵۵		۸/۹۵ − (۶/۴۰ + ۰/۵۵ × ۲) = ۱/۴۵
	کسر می‌شود حجم فضای ۵	۱	m^3	۲/۳	۲/۷۰	۰/۵		۳/۱۰۵		۲/۳۰ + ۰/۵۵ × ۲ = ۳/۴۰
	کسر می‌شود حجم قسمت بالای فضای ۲	۱	m^3	۵/۴۰	۳/۶۰	۰/۵		۹/۷۲		۸/۹۵ − (۰/۵۵×۳+۲/۷۰+۳/۶۰) = ۱/۰۰
	کسر می‌شود حجم قسمت پایین فضای ۲	۱	m^3	۴/۹۰	۲/۸	۰/۵		۶/۸۶		
	کسر می‌شود قسمت جنوبی فضای ۳ و ۱ خارج‌ساختمان	۲	m^3	۲/۷۵	۴/۲۵	۰/۵		۱۱/۶۸۷۵		
	کسر می‌شود قسمت جنوبی فضای ۲ خارج ساختمان	۱	m^3	۴/۹۰	۱/۴۵	۰/۵		۳/۵۵۲۵		
	کسر می‌شود قسمت جنوبی فضای ۵ خارج ساختمان	۱	m^3	۱/۰۰	۳/۴۰	۰/۵		۱/۷۰	۱۸/۸۱	

NAGHSH-NEGAR.IR
مرجع معماری و عمران

farsicad.com
وب سایت تخصصی معماری

برای آنکه چگونه متره نمایم؟ و ازکدام قسمت شروع کنیم؟ و چه راهی را پیش بگیریم که کار ما راحت‌تر باشد؟ هیچ دستور خاصی وجود ندارد و این کاملاً به سلیقه و ذوق متره کننده بستگی دارد ولی بهتر است کار متره به ترتیب عملیات اجرائی انجام شود. مثلاً وقتی اولین عمل ساختمان سازی گودبرداری و یا پی‌کنی می‌باشد بهتر است متره شماره ۱ مخصوص عملیات خاکی باشد حال چگونه این کار را انجام دهیم کاملاً بستگی به تصمیم متره کننده دارد . مثلاً در مورد ساختمان فوق می‌توانیم به این طریق عمل نمائیم که ابتدا برای سهولت کار کلیه فضای اشغال شده وسیله ساختمان را به یک مربع مستطیل فرضی تبدیل کنیم بعد فرض کنیم که خاک کلیه این مربع مستطیل را به عمق ۰/۵ متر (عدد نوشته شده در نقشه) برداشته‌ایم حال حجم فضاهائی که احتیاج به خاک بردرای ندارند از عدد بدست آمده کسر می‌کنیم. نتیجه عمل حجم خاک‌برداری پی‌ها خواهد شد که قبلاً بدست آوردیم.

میزان دقت در متره کردن یک طرح معمولاً تا دو رقم اعشار کافی است ما هم در متره کردن این ساختمان سطوح و احجام فضاها را تا دو رقم اعشار بدست آوردیم ولی در مورد محاسبه حجم خاک‌برداری پی‌ها که از دو طریق محاسبه شده است برای آنکه جواب هر دو طریقه کاملاً مساوی باشد ناچاراً دقت کار را تا چهار رقم اعشار حساب کردیم زیرا در غیر این صورت اختلافی در حدود ۰/۱۵ متر مکعب ایجاد می‌شود که موجب سردرگمی خواهد بود.

در موقع متره کردن یک طرح بهتر است در قسمت مجموع ستونی را به اعدادی که منفی هستند و از مجموع باید کسر شوند اختصاص دهیم و برای تأکید بهتر است بالای عددهای منفی یک علامت (-) قرار دهیم. یادآور می‌شود که اگر به دلیلی نتوانیم ستونی را به اعداد منفی اختصاص دهیم می‌توانیم اعداد منفی را در همان ستون اعداد مثبت بنویسیم و روی آن یک علامت (-) که نماد منفی می‌باشد قرار دهیم و در موقع جمع کردن دقت نمائیم که اشتباهی رخ ندهد.

حال مجموع اعداد منفی را از مجموع اعداد مثبت کسر کرده و حاصل را در قسمت مربوطه که قبلاً توضیح داده شده است می‌نویسیم.

NAGHSH-NEGAR.IR
مرجع معمار و عمران

farsicad.com
وب سایت تخصصی معماری

صفحه: ۲ نام دستگاه اجرایی: L صورت کارکرد (موقت/قطعی) شماره (۱)

نام کارگاه a تاریخ e

شماره متره	شرح	تعداد مشابه	واحد	ابعاد: طول	ابعاد: عرض	ابعاد: ارتفاع	مجموع: فرعی	مجموع: جزئی	مجموع: کلی	ملاحظات
۲	حجم بتون مگر (بتون لاغر) نقل از متره شماره ۱	۱	m^3	۳۷/۶۲		۰/۱	۳/۷۶		۳/۷۶	۱۸/۸۱ : ۰/۵ = ۳۷/۶۲

NAGHSH-NEGAR.IR
مرجع معماری و عمرانی

farsicad.com
وب سایت تخصصی معماری

در مورد متره ۲ که حجم بتون مگر یا بتون لاغر را باید حساب کنیم برای سهولت کار و عدم تکرار اعمال زاید، از متره شماره ۱ استفاده می‌نمائیم.

باید توجه نمود که تکرار اعمال موجب کار بیشتر متره کننده و کنترل کنندگان بعدی شده و قیمت تهیه صورت وضعیت را از لحاظ اقتصادی بالا خواهد برد. به هر صورت از متره شماره ۱ می‌دانیم حجم پی‌کنی ۱۸/۸۱ متر مکعب می‌باشد و عمق پی‌ها ۰/۵ متر است حال از تقسیم حجم پی‌کنی بر عمق آن سطح زیر پی بدست خواهد آمد.

۱۸/۸۱ : ۰/۵ = ۳۷/۶۲

اینک سطح پی‌ها را در ۰/۱ که ارتفاع بتون لاغر می‌باشد ضرب می‌کنیم تا حجم بتون لاغر بدست آید.

NAGHSH-NEGAR.IR
مرجع معماری و عمران

farsicad.com
وب سایت تخصصی معماری

صفحه: ۳ | نام دستگاه اجرایی L | صورت کارکرد (موقت/قطعی) شماره (۱)

نام کارگاه a | تاریخ e

شماره	شرح	تعداد	واحد	ابعاد			مجموع			ملاحظات
متره		مشابه		طول	عرض	ارتفاع	فرعی	جزئی	کلی	
۳	سطح کفراژبندی									
	دیوار شمالی فضاهای ۳ و ۲ و ۱	۱×۲	m^2	۱۷	۰/۴		۱۳/۶			۱۷/۲۰ − ۰/۱ × ۲ = ۱۷
	کسر می‌شود محل برخورد دیوارها	۴	m^2	۰/۴	۰/۴۵			۰/۷۲		
	دیوار جنوبی فضاهای ۳ و ۱	۲×۲	m^2	۵/۹۵	۰/۴		۹/۵۲			۶/۱۵ − ۰/۱ × ۲ = ۵/۹۵
	کسر می‌شود محل برخورد دیوارها	۴×۲	m^2	۰/۴	۰/۴۵			۱/۴۴		
	دیوار شرقی و غربی فضاهای ۳ و ۱	۴×۲	m^2	۳/۸	۰/۴		۱۲/۱۶			۳/۶۰ + ۰/۱ × ۲ = ۳/۸
	اضافه می‌شود دیوار خارجی فضای ۳ و ۱	۲×۲	m^2	۰/۴۵	۰/۴		۰/۷۲			
	دیوار شرقی و غربی فضای ۴	۲×۲	m^2	۳/۹۰	۰/۴		۶/۲۴	۰/۱۸		۳/۷۰ + ۰/۱ × ۲ = ۳/۹۰
	کسر میشود محل برخورد دیوارها	۱	m^2	۰/۴۵	۰/۴					
	دیوار شرقی و غربی فضای ۵	۲×۲	m^2	۲/۹۰	۰/۴		۴/۶۴			۲/۷۰ + ۰/۱ × ۲ = ۲/۹
	کسر می‌شود محل برخورد دیوارها	۱	m^2	۰/۴۵	۰/۴			۰/۱۸		
	دیوار جنوبی فضاهای ۴ و ۵	۲×۲	m^2	۳/۲۰	۰/۴		۵/۱۲			۲/۳۰ + ۰/۵۵ × ۲ − ۰/۱ × ۲ = ۳/۲۰
	کسر می‌شود محل برخورد دیوارها	۴	m^2	۰/۴۵	۰/۴			۰/۷۲		
	دیوار جنوبی فضای ۲	۲×۲	m^2	۵/۱	۰/۴		۸/۱۶		۵۶/۹۲	۴/۹۰ + ۰/۱ × ۲ = ۵/۱

NAGHSH-NEGAR.IR
مرجع معماری و عمرانی

farsicad.com
آموزش نقشه کشی معماری

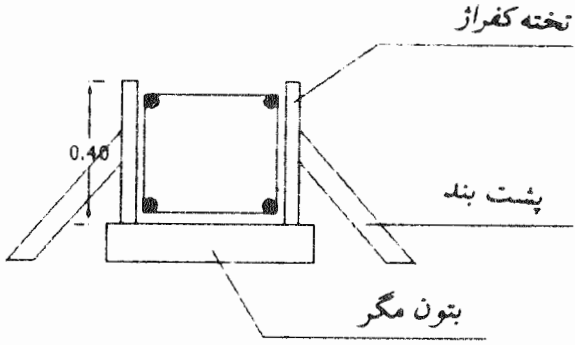

دیتیل عمومی کفراژ بندی

در مورد کفراژ بندی یا قالب چوبی برای بتون‌ریزی، لازم به یادآوری است که اغلب مواقع برای قالب بندی بتون در ساختمانهای کوچک از قالب بندی آجری استفاده می‌شود ولی در این ساختمان برای آشنائی با نحوه متره نمودن قالب چوبی از قالب آجری صرف نظر کرده و سطح قالب چوبی را حساب می‌نمائیم.

نکته دیگر اینکه قیمت قالب چوبی در دفترچه‌های فهرست بهاء با در نظر گرفتن پشت بندها، وادارها، چوب برای اتصال دو دیواره قالب چوبی به همدیگر، میخ، اجرت کارگر نجار، دور ریز چوب، تعیین گردیده است و همچنین این مطلب را نیز در نظر گرفته‌اند که از یک قالب چوبی برای بتون‌ریزی بیش از سه‌بار نمی‌توان استفاده نمود.

در ستون تعداد مشابه همانطوری که ملاحظه می‌فرمائید نوشته شده است ۲ × ۱ یا ۲ × ۴ و غیره و این به آن علت است که برای حفظ شکل هندسی بتون در پی و شناژ پائین یا شناژ بالا، هر قالب ناچاراً باید از دو دیواره تشکیل شود و در نتیجه ۲ × ۱ یعنی ۱ دیوار که شامل ۲ قسمت است. در مورد کسر کردن‌ها برای اینکه هیچ نکته‌ای از قلم نیافتد و اشتباهات به حداقل برسد بهتر است کسری هر قسمت را بلافاصله در زیر همان قسمت کسر نمائیم ولی همانطوری که گفته شد این کار اجباری نیست می‌توان کلیه کسری‌ها را که اتفاقاً در این مورد همه هم اندازه هستند به یکباره در یک سطر کسر نمائیم و از تکرار عملیات جلوگیری کنیم.

NAGHSH-NEGAR.IR
مرجع معمار و عمران

farsicad.com
وب سایت تخصصی معماری

با کمی دقت معلوم است که چون کار کفراژ بندی را از روی نقشه پی‌کنی محاسبه نمودیم و اندازه‌های تودرتوی پی‌کنی‌ها از هر طرف ۱۰ سانتیمتر کمتر از کرسی چینی‌ها و آجرچینی‌ها می‌باشد بدین لحاظ در بعضی از دیوارها برای اینکه دو جداره کفراژ بندی بهم برسد می‌باید ۱۰ سانتیمتر به طول اندازه نوشته شده در نقشه پی‌کنی اضافه شود که همین کار را هم انجام دادیم.

چنانچه در نقشه‌های اجرائی یک ساختمان، نقشه کفراژ بندی نیز وجود داشته باشد احتیاج به عملیات فوق نیست ولی در ساختمانهای کوچک اغلب قریب به اتفاق مواقع نقشه کفراژ بندی جداگانه‌ای وجود ندارد.

NAGHSH-NEGAR.IR
مرجع معمار و عمران

farsicad.com
وب سایت تخصصی معماری

صفحه ۴ — نام دستگاه اجرایی L — صورت کارکرد (موقت/قطعی) شماره (۱)

نام کارگاه a — تاریخ e

شماره متره	شرح	تعداد مشابه	واحد	ابعاد: طول	ابعاد: عرض	ابعاد: ارتفاع	مجموع: فرعی	مجموع: جزئی	مجموع: کلی	ملاحظات
۴	**محاسبه آرماتورهای پی**									
	۱ - آهنهای سراسری					Kg				۱۰ ل ۱۷/۲۰+۰/۲-۰/۰۵ = ۱۷/۳۵
				ϕ	ϕ طول	وزن				
	دیوار شمالی فضاهای ۳ و ۲ و ۱	۱×۴	Kg	۱۴	۱۷/۳۰	۱/۲۱	۸۳/۹۷			۱۰ ل ۴/۷۰+۰/۲-۰/۰۵ = ۴/۵
	دیوار شرقی و غربی فضاهای ۳ و ۱	۴×۴	Kg	۱۴	۴/۸۵	۱/۲۱	۹۳/۹			
	دیوار جنوبی فضاهای ۳ و ۱	۲×۴	Kg	۱۴	۶/۳۰	۱/۲۱	۶۰/۹۸			۱۰ ل ۶/۱۵+۰/۲-۰/۰۵ = ۶/۳۰
	دیوارهای شرقی و غربی فضای ۴	۲×۴	Kg	۱۴	۴/۹۵	۱/۲۱	۴۷/۹۱			۱۰ ل ۴/۸۰+۰/۲-۰/۰۵ = ۶/۹۵
	دیوارهای شرقی و غربی فضای ۵	۲×۴	Kg	۱۴	۳/۹۵	۱/۲۱	۳۸/۲۴			
	دیوارهای جنوبی فضای ۵ و ۴	۲×۴	Kg	۱۴	۳/۵۵	۱/۲۱	۳۴/۳۶			۱۰ ل ۳/۸۰+۰/۲-۰/۰۵ = ۳/۹۵
	دیوار جنوبی فضای ۲	۱×۴	Kg	۱۴	۶/۱۵	۱/۲۱	۲۹/۷۷			۴/۹۰ + ۰/۵۵ × ۲ = ۶
	۲ - محاسبه خاموتها									ل ۶/۰۰+۰/۲-۰/۰۵ = ۶/۱۵
	کل خاموتها	۷۸/۳×۵	Kg	۸	۱/۷۰	۰/۳۹۵	۲۶۲/۸۹		۶۵۲/۰۲	۱۷/۲۰+۴/۷۰×۴+۶/۱۵×۲+۴/۸۰×۲ +۳/۸۰×۲+۳/۴۰×۲+۶=۷۸/۳

NAGHSH-NEGAR.IR
مرجع متمایز و عنوان

farsicad.com
وب سایت تخصصی معماری

اگر بخواهیم کارهای فلزی یک ساختمان را محاسبه نمائیم مانند آرماتور بندی، اسکلت فلزی در و پنجره و غیره و یا کارهای تأسیساتی یک ساختمان را اگر بخواهیم حساب کنیم. همانطوری که ملاحظه می‌شود درکاغذهای متره ستونی برای وزن تیرآهن تا قطر میل‌گرد و یا قطر لوله آب پیش‌بینی نشده است در این حالت می‌توانیم طبق احتیاج نامهای ستونهای قسمت ابعاد را تغییر داده و بر حسب مورد محاسبه نامهای جدیدی برای آنها انتخاب نمائیم. در اینجا ستون اول قسمت ابعاد را مخصوص شماره میل‌گرد و ستون دوم آن را مخصوص طول هر قطعه و بالاخره ستون سوم را مخصوص وزن یک متر از آن شماره قرار داده‌ایم.

فرض بر این است که قفسه شناژها سراسر پی را طی کرده و قفسه شناژ سمت مقابل را قطع می‌کند پس در این صورت طول هر میل‌گرد مساوی است با پشت تا پشت طول دیوار ۲/۵ سانتیمتر کمتر از هر طرف برای پوشش بتون و ۱۰ سانتیمتر بیشتر از هر طرف برای گونیا کردن آهن.

می‌دانیم طول هر شاخه میل‌گرد ۱۲ متر است در اینجاکه ما برای دیوار شمالی احتیاج به میل‌گردی به طول ۱۷/۳۵ متر داریم ناچاراً باید از دو قطعه میل‌گرد استفاده شود و همچنین ناچاراً باید این دو قطعه حداقل به اندازه ϕ ۴۰ یعنی ۵۶ = ۴۰ × ۱۴ سانتیمتر همدیگر را بپوشانند (مقدار پوشش دو قطعه میل‌گرد از طریق محاسبه بدست می‌آید) ولی در اغلب قریب به اتفاق دفترچه‌های فهرست بهاء پوشش‌های میل‌گردها هم مانند دور ریز میل‌گرد و غیره جزو قیمت تعیین شده محاسبه کرده‌اند پس در این صورت جزو متره نباید به حساب بیاید البته باید توجه نمود که تعیین تعداد آهنهای دو تکه و در نتیجه مقدار آهن میل‌گردی که همدیگر را می‌پوشانند برای متره کننده امری مشکل بلکه محال است.

دیتیل کلیه آهنهای سراسری در قسمت ملاحظات رسم گردیده و همچنین محاسبه کلیه اعداد نوشته شده در متن ورقه متره در قسمت ملاحظات انجام شده است.

توجه به این نکته ضروری است که طریقه بدست آوردن اعداد ۶/۱۵ یا ۳/۸۰ از

NAGHSH-NEGAR.IR
مرجع معماری و عمران

farsicad.com
وب سایت تخصصی معماری

متره‌های قبل استخراج شده است فقط عدد ۶ متر مربوط به سطر آخر ستون ملاحظات در اینجا محاسبه گردیده خلاصه آنکه باید دقیقاً معلوم باشد که اعداد نوشته شده در متن کاغذ متره از کجا بدست آمده است اگر آن اعداد عیناً در نقشه مورد محاسبه موجود باشد که کار آسان است اگر عیناً موجود نباشد باید در قسمت ملاحظات آن اعداد را بدست آوریم.

در مورد محاسبه آهن‌های سراسری می‌توانستیم طول کلیه پی‌ها را جمع کنیم آنگاه در یک سطر وزن آهنها را بدست آوریم در مورد محاسبه وزن خاموتها نیز می‌توانستیم تعداد خاموتهای هر دیوار را جداگانه حساب‌کرده و آنگاه وزن آن را بدست آورده و با هم جمع نمائیم ولی برای آنکه روش‌های مختلف متره کردن را ببینیم هر کدام را به طریقی دیگر متره کردیم.

در مورد میل‌گردهای سراسری، هر دیوار جداگانه حساب شده و در مورد خاموتها طول تمام دیوارها با هم جمع گردیده و با توجه به اینکه طبق نقشه در هر متر طول قفسه شناژ پنج عدد خاموت بکار رفته است در ستون تعداد مشابه طول تمام قفسه‌های شناژ را در ۵ ضرب کردیم تا تعداد خاموت بکار رفته بدست آید آنگاه تعداد خاموت‌های بکار رفته را در ۱/۷۰ که طبق نقشه طول یک عدد خاموت می‌باشد ضرب نمودیم تا طول میل‌گرد استفاده شده برای خاموت بدست آید. لازم به یادآوری می‌باشد که ممکن است محاسبه تعداد خاموتها و در نتیجه وزن آن چندان دقیق نباشد ولی این طریقه دقیق‌ترین راه ممکن است و تا این اندازه خطا قابل چشم پوشی است.

NAGHSH-NEGAR.IR
مرجع معمار و عمران

صفحه: ۵ | نام دستگاه اجرایی L | صورت کارکرد (موقت/قطعی) شماره (۱)

نام کارگاه a | تاریخ e

شماره مترة	شرح	تعداد مشابه	واحد	ابعاد: طول	ابعاد: عرض	ابعاد: ارتفاع	مجموع: فرعی	مجموع: جزئی	مجموع: کلی	ملاحظات
۵	**محاسبه حجم بتون‌ریزی پی‌ها**									
-	دیوار شمالی فضاهای ۳ و ۲ و ۱	۱	m^3	۱۷/۱۰	۰/۴۵	۰/۴	۳/۰۸			۱۷/۲۰ − ۰/۰۵ × ۲ = ۱۷/۱۰
-	دیوار شرقی و غربی فضاهای ۳ و ۱	۴	m^3	۳/۷۰	۰/۴۵	۰/۴	۲/۶۶			۳/۶۰ + ۰/۰۵ × ۲ = ۳/۷۰
-	دیوار جنوبی فضاهای ۳ و ۱	۲	m^3	۶/۰۵	۰/۴۵	۰/۴	۲/۱۸			۶/۱۵ − ۰/۰۵ × ۲ = ۶/۰۵
-	دیوار شرقی و غربی فضای ۴	۲	m^3	۳/۸۰	۰/۴۵	۰/۴	۱/۳۷			۳/۷ + ۰/۰۵ × ۲ = ۳/۸۰
-	دیوار شرقی و غربی فضای ۵	۲	m^3	۲/۸۰	۰/۴۵	۰/۴	۱/۰۰			۲/۷۰ + ۰/۰۵ × ۲ = ۲/۸۰
-	دیوار جنوبی فضاهای ۴ و ۵	۲	m^3	۳/۳۰	۰/۴۵	۰/۴	۱/۱۹			۲/۲۰ + ۰/۵۵× ۲ − ۰/۰۵ × ۲ = ۳/۳۰
-	دیوار جنوبی فضای ۲	۱	m^3	۵/۰۰	۰/۴۵	۰/۴	۰/۹		۱۲/۳۸	۴/۹۰ + ۰/۰۵ × ۲ = ۵/۰۰

NAGHSH-NEGAR.IR
مرجع معماری و عمران

farsicad.com
دانشگاهی معماری

قبل از آنکه اقدام به متره نمودن بتون پی‌سازی بنمائیم لازم به یادآوری است که اگر پی سازی ما شفته آهکی بود که احتیاج به قالب بندی نداشت و عرض آن مساوی عرض پی‌کنی بود و یا طبق نقشه عرض بتون پی مساوی عرض پی‌کنی در نظر گرفته می‌شد احتیاج به محاسبه بتون پی‌سازی نبود زیرا در این دو صورت حجم پی‌سازی و پی‌کنی مساوی می‌شد و فقط کافی بود در زیر نوشته (محاسبه بتن ریزی پی‌ها) در یک سطر بنویسیم نقل می‌شود از متره شماره ۱ و در ستون آخر مقابل همین سطر بنویسیم ۱۸/۸۱ متر مکعب.

با توجه به اینکه پهنای بتون ریزی از پهنای بتون مگر ۱۰ سانتیمتر کمتر است (از هر طرف ۵ سانتیمتر) و از طرفی برای بتون‌ریزی نقشه‌ای داده نشده است و تقریباً هیچ وقت برای بتون‌ریزی نقشه جداگانه‌ای داده نمی‌شود، پس باید برای محاسبه ابعاد بتون به طریقه زیر عمل گردد.

برای دیوارشمالی از طول ۱۷/۲۰ متر از هر طرف ۵ سانتیمتر و جمعاً از دو طرف ۱۰ سانتیمتر کسر گردد. که در ستون ملاحظات به همین طریق عمل شده است.

ضمناً به همین دلیل اختلاف پهنای بتون مگر و بتون اصلی در مورد تعیین طول دیوارها باید به بعضی از دیوارها ۵ سانتیمتر اضافه شود که در ستون ملاحظات به همین طریق عمل شده است.

در مورد محاسبه حجم بتون مسلح لازم به یادآوری است که حجم میل‌گرد مصرف شده در بتون از حجم بتون کسر نمی‌گردد. همانطوری که در مورد محاسبه حجم آجرچینی حجم تیرآهن‌های اسکلت فلزی از حجم آجرچینی کسر نمی‌شود.

NAGHSH-NEGAR.IR
مرجع معمار و عمران

صفحه: ۶ نام دستگاه اجرایی: L صورت کارکرد (موقت/قطعی) شماره (۱)

نام کارگاه: a تاریخ: e

شماره متره	شرح	تعداد مشابه	واحد	ابعاد: طول	ابعاد: عرض	ابعاد: ارتفاع	مجموع: فرعی	مجموع: جزئی	مجموع: کلی	ملاحظات
۶	کرسی چینی									
	دیوار شمالی فضاهای ۳ و ۲ و ۱	۱	m^3	۱۷/۱۰	۰/۴۵	۰/۲	۱/۵۴			کلیه اعداد نوشته شده در ستون طول از
	دیوار شرقی و غربی فضاهای ۳ و ۱	۴	m^3	۳/۷۰	۰/۴۵	۰/۲	۱/۳۳			متره شماره ۵ نقل شده است
	دیوار جنوبی فضاهای ۳ و ۱	۲	m^3	۶/۰۵	۰/۴۵	۰/۲	۱/۰۹			
	دیوار شرقی و غربی فضای ۴	۲	m^3	۳/۸۰	۰/۴۵	۰/۲	۰/۶۸			
	دیوار شرقی و غربی فضای ۵	۲	m^3	۲/۸	۰/۴۵	۰/۲	۰/۵			
	دیوار جنوبی فضاهای ۵ و ۴	۲	m^3	۳/۳۰	۰/۴۵	۰/۲	۰/۵۹			
	دیوار جنوبی فضای ۲	۱	m^3	۵/۰۰	۰/۴۵	۰/۲	۰/۴۵		۶/۱۸	

NAGHSH-NEGAR.IR
مرجع معماری و عمران

farsicad.com
وب سایت تخصصی معماری

در مورد کرسی چینی اگر مصالح بکار رفته در کرسی چینی و دیوار روی آن از یک نوع باشد و همچنین اگر عرض کرسی چینی و عرض دیوار روی آن مساوی باشد و اگر در دفترچه فهرست بهاء قیمت کرسی چینی و دیوار روی آن مساوی باشد می‌توان حجم کرسی چینی و حجم دیوار روی آن را با همدیگر محاسبه نمود بدین طریق که ارتفاع کرسی چینی و دیوار روی آن را با هم جمع کرده و بعد حجم کلی را محاسبه می‌نمائیم ولی از آنجا که درکارهای اجرائی زمین مورد ساختمان در اغلب قریب به اتفاق مواقع کاملاً در یک تراز نیست (رقوم نقاط مختلف زمین در یک سطح نمی‌باشد) در نتیجه کار باید بوسیله کرسی چینی تراز بشود پس در این صورت ارتفاع کرسی چینی در نقاط مختلف ساختمان یکسان نیست و این اختلاف ارتفاع چنین ایجاب می‌کند که حجم کرسی چینی و دیوار روی آن جداگانه محاسبه شود ضمناً یادآور می‌گردد که در ساختمان‌های بزرگ با اسکلت فلزی یا بتونی و پی‌های نقطه‌ای معمولاً بوسیله گودبرداری و پی‌سازی کف کار را کاملاً تراز می‌کنند.

برای محاسبه کرسی چینی این ساختمان با توجه به اینکه پهنای کرسی چینی مساوی پهنای بتون پی‌سازی است و فقط ارتفاع آن ۲۰ سانتیمتر می‌باشد (طبق نقشه جزئیات) و با توجه به اینکه ارتفاع پی‌سازی ۴۰ سانتیمتر است می‌توانستیم در یک سطر حجم بتون ریزی را نصف کنیم و بنویسیم نقل از متره ۵ و حجم کرسی چینی را بدست بیاوریم ولی برای اینکه مطالب بهتر درک شود کرسی چینی را دوباره محاسبه می‌نمائیم و همانطوری که ملاحظه می‌شود حجم کرسی چینی نصف حجم بتون ریزی می‌باشد ۰/۰۲ متر مکعب اختلاف مربوط به تقریبی است که در حاصل ضربها در نظر گرفته شده است.

NAGHSH-NEGAR.IR
مرجع معمار و عمران

farsicad.com
وب سایت تخصصی معماری

صفحه:۷ نام دستگاه اجرایی: l صورت کارکرد (موقت/قطعی) شماره (۱)

نام کارگاه: a تاریخ: e

شماره متره	شرح	تعداد مشابه	واحد	ابعاد: طول	ابعاد: عرض	ابعاد: ارتفاع	مجموع: فرعی	مجموع: جزئی	مجموع: کلی	ملاحظات
۷	**محاسبه سطح ماسه سیمان زیر قیروگونی**									
	دیوار شمالی فضاهای ۳ و ۲ و ۱	۱	m^3	۱۷/۱	۰/۴۵		۷/۷			کلیه اعداد ستون طولها از متره ۵
	دیوار شرقی و غربی فضاهای ۳ و ۱	۴	m^3	۳/۷۰	۰/۴۵		۶/۶۶			گرفته شده است
	دیوار جنوبی فضاهای ۳ و ۱	۲	m^3	۶/۰۵	۰/۴۵		۵/۴۵			
	دیوار شرقی و غربی فضای ۴	۲	m^3	۳/۸	۰/۴۵		۳/۴۲			
	دیوار شرقی و غربی فضای ۵	۲	m^3	۲/۸	۰/۴۵		۲/۵۲			
	دیوار جنوبی فضاهای ۵ و ۴	۲	m^3	۳/۳۰	۰/۴۵		۲/۹۷			
	دیوار جنوبی فضای ۲	۱	m^3	۵	۰/۴۵		۲/۲۵		۳۰/۹۷	

NAGHSH-NEGAR.IR
مرجع معماری و عمران

farsicad.com
دانشگاهی معماری

بطوریکه در متره‌های قبلی نیزگفته شد می توانسیتم سطح ماسه سیمان زیر قیروگونی را ازتقسیم حجم کرسی چینی بر ۰/۲ و یا از تقسیم حجم بتون زیر پی بر ۰/۴ بدست آوریم شاید در بازارکار و شرکتهائی که کار متره انجام می‌دهند همین‌کار را می‌کنند ولی چون کار ما جنبه آموزشی دارد بهتر دیدم که سطح ماسه سیمان زیر قیروگونی را محاسبه نمایم.

یادآور می‌شود که اگر محاسبات را تا ۴ رقم اعشار انجام دهیم حجم کرسی چینی ۶/۱۹۲۰ و حجم ماسه سیمان زیر قیروگونی ۳۰/۹۶ می‌شود حال از تقسیم ۶/۱۹۲۰ بر ۰/۲ دقیقاً عدد ۳۰/۹۶ بدست می‌آید.

NAGHSH-NEGAR.IR
مرجع معمار و عمران

صفحه: ۸ نام دستگاه اجرایی: l صورت کارکرد e

نام کارگاه: a تاریخ: l

شماره متره	شرح	تعداد مشابه	واحد	ابعاد: طول	ابعاد: عرض	ابعاد: ارتفاع	مجموع: فرعی	مجموع: جزئی	مجموع: کلی	ملاحظات
۸	**سطح قیر و گونی روی پی‌ها**									
	نقل می‌شود از متره ۷						۳۰/۹۷			

NAGHSH-NEGAR.IR
مرجع معماری و عمرانی

farsicad.com
وب سایت تخصصی معماری

سطح قیرگونی عیناً مساوی سطح ماسه سیمان زیر آن است به همین دلیل برای اندازه گرفتن سطح قیر و گونی احتیاج به عملیات جدید نداریم و عدد ۳۰/۹۷ را عیناً از متره ۷ نقل می‌کنیم.

شاید چنین تصور شود که عملاً عرض گونی مصرف شده برای قیروگونی قدری بیشتر از عرض پی می‌باشد و گونی قدری از دو طرف پی آویزان می‌شود این درست است ولی در این مورد باید به نقشه‌های اجرائی مراجعه شود چنانچه عرض قیروگونی را بیشتر از عرض پی در نظر گرفته باشد و آن را از دو طرف پی ادامه داده باشد. در این صورت باید دو طرف پی را قبل از قیروگونی به اندازه تعیین شده در نقشه ابتدا بوسیله ماسه سیمان اندود کنیم آنگاه روی آن را بوسیله قیر سیاه کرده و بعد گونی را به آن بچسبانیم و آنگاه دوباره روی گونی را هم قیر بکشیم در این صورت می‌توانیم عرض قیروگونی را از پهنای پی بیشتر حساب نمائیم در غیر این صورت با وجود بر آنکه عملاً عرض گونی مصرفی از پی بیشتر است باید عرض قیروگونی را مساوی عرض پی در نظر بگیریم.

NAGHSH-NEGAR.IR
مرجع معمار و عمران

farsicad.com
وب سایت تخصصی معماری

صفحه: ۹ — نام دستگاه اجرایی: ا — صورت کارکرد (موقت/قطعی) شماره (۱)

نام کارگاه: a — تاریخ: e

شماره مترة	شرح	تعداد مشابه	واحد	ابعاد: طول	ابعاد: عرض	ابعاد: ارتفاع	مجموع: فرعی	مجموع: جزئی	مجموع: کلی	ملاحظات
۹	**حجم آجرچینی**									
	دیوار شمالی فضاهای ۳ و ۲ و ۱	۱	m^3	۱۷/۰۰	۰/۳۵	۲/۷۰	۱۶/۰۷			
	کسر می‌شود پنجره فضای ۲	۱	m^3	۳/۰۰	۰/۳۵	۱/۴۰		۱/۴۷		
	دیوار شرقی و غربی فضاهای ۳ و ۱	۴	m^3	۳/۸۰	۰/۴۵	۲/۷۰	۱۴/۳۶			
	کسر می‌شود درهای فضاهای ۳ و ۱	۲	m^3	۱/۰۰	۰/۳۵	۲/۲۰		۱/۵۴		
	دیوارهای جنوبی فضاهای ۳ و ۱	۲	m^3	۵/۹۵	۰/۳۵	۲/۷۰	۱۱/۲۵			۵ + ۰/۳۵ × ۲ + ۰/۲۵ = ۵/۹۵
	کسر می‌شود پنجره‌های فضاهای ۲ و ۱	۲	m^3	۲/۰۰	۰/۳۵	۱/۴۰		۱/۹۶		
	دیوار شرقی و غربی فضای ۴	۲	m^3	۴	۰/۳۵	۲/۷۰	۷/۵۶			بلندی کلیه پنجره‌های را ۱/۴ در نظر می‌گیریم
	کسر میشود پنجره	۱	m^3	۲	۰/۳۵	۱/۴۰			۰/۹۸	
	کسر می‌شود در	۱	m^3	۱	۰/۳۵	۲/۲۰		۰/۷۷		بلندی کلیه درهای ورودی را ۲/۲۰ در نظر می‌گیریم
	دیوارهای شرقی و غربی فضای ۵	۲	m^3	۳	۰/۳۵	۲/۷۰	۵/۶۷			
	کسر می‌شود پنجره همین فضا	۱	m^3	۱/۵	۰/۳۵	۱/۴		۰/۷۴		
	کسر می‌شود در همین فضا	۱	m^3	۱	۰/۳۵	۲/۲۰		۰/۷۷		
	دیوار جنوبی فضاهای ۵ و ۴	۲	m^3	۳/۲۰	۰/۳۵	۲/۷۰	۶/۰۵			۲/۵۰ + ۰/۳۵ × ۲ = ۳/۲۰
	دیوار جنوبی فضای ۲	۱	m^3	۵/۱	۰/۳۵	۲/۷۰	۴/۸۲			
	کسر می‌شود در ورودی	۱	m^3	۱/۳	۰/۳۵	۲/۲۰		۱/۰۰		
	محاسبه جان پناه	۱	m^3	۰/۸	۰/۲۰	۵۲/۸۰	۸/۴۵			۱۷×۲+۸/۸۵×۲+۰/۵۵×۲=۵۲/۸۰
	کسر می‌شود کنج‌ها	۴	m^3	۰/۸	۰/۲	۰/۲		۰/۱۳	۶۴/۸۷	

NAGHSH-NEGAR.IR
مرجع معماری و عمرانی

farsicad.com
وب سایت تخصصی معماری

برای تعیین حجم آجر چینی باید مستقیماً نقشه پلان ساختمان مورد استفاده قرار گیرد.

برای محاسبه حجم دیوار شمالی باید اول کل دیوار را بدون پنجره فرض کنیم آنگاه حجم پنجره را از آن کسر نمائیم البته می‌توانستیم حجم قسمت پائین پنجره و حجم قسمت بالای پنجره و بعد حجم طرفین پنجره را هم حساب کنیم نتیجه همین عدد بدست می‌آمد ولی کار خیلی مشکل‌تر می‌شد.

در اینجا برای سهولت کار اول کلیه دیوارها را تو پر فرض کردیم و حجم آن را بدست آوردیم آنگاه حجم پنجره هر دیوار را در زیر همان دیوار کسر کردیم.

با توجه به اینکه در نقشه‌های داده شده از قسمت شمال - جنوب برش داده نشده که طول پنجره‌های فضاهای ۳ و ۱ بدست آید ولی با توجه به اینکه معمولاً تمام نعل درگاه‌ها در یک تراز انداخته می‌شود در نتیجه بلندی پنجره فضاهای ۱ و ۳ را هم ۱/۴۰ متر در نظر گرفتیم و در قسمت ملاحظات نیز در این مورد توضیح داده شده است.

برای آنکه کنترل کننده متره دچار سردرگمی نشود بهتر است حتی‌المقدور متره با یک روال معین انجام شود به همین دلیل ما کلیه دیوارهای شرقی - غربی را پشت تا پشت و کلیه دیوارهای شمالی و جنوبی را تو در تو در نظر گرفتیم.

NAGHSH-NEGAR.IR
مرجع معماری و عمران

farsicad.com
وب سایت تخصصی معماری

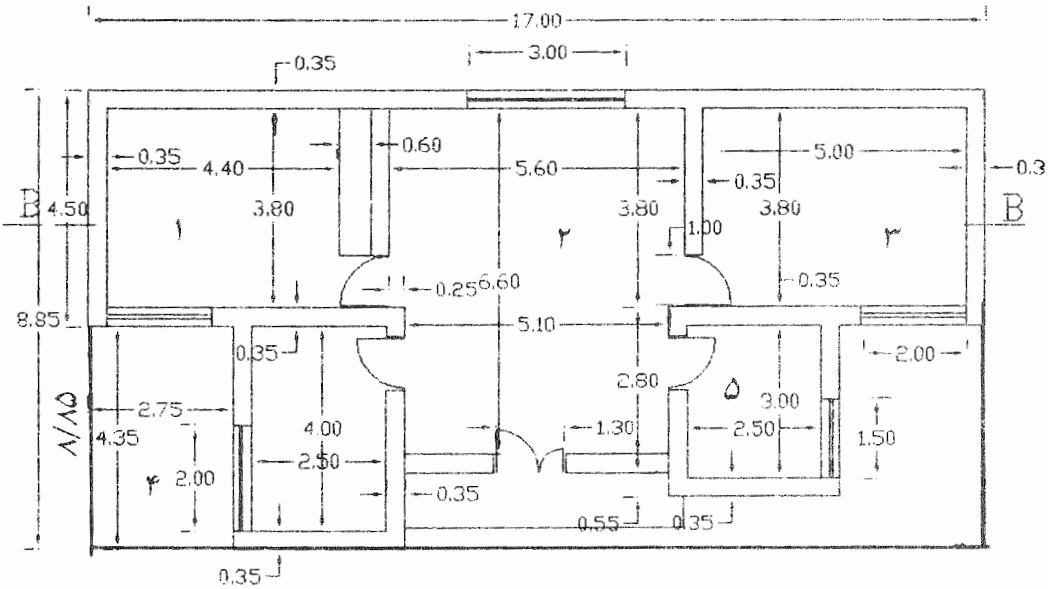

پلان

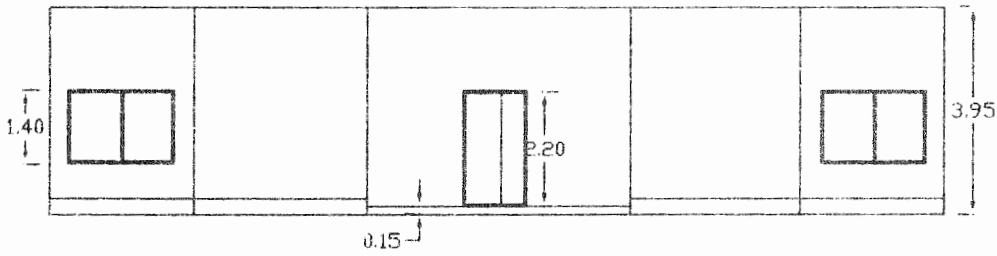

نمای جنوبی

N

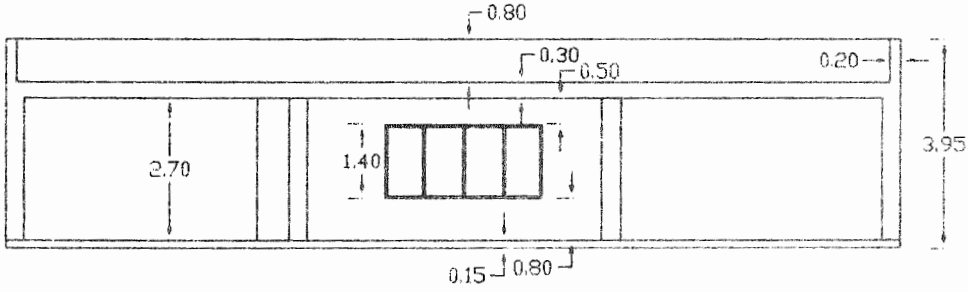

برش B-B

NAGHSH-NEGAR.IR
مرجع معماری و عمران

صفحه | نام دستگاه اجرایی | صورت کارکرد (موقت/قطعی) شماره (۱)

نام کارگاه | تاریخ

شماره متره	شرح	تعداد مشابه	واحد	ابعاد: طول	ابعاد: عرض	ابعاد: ارتفاع	مجموع: فرعی	مجموع: جزئی	مجموع: کلی	ملاحظات
۹	**حجم آجرچینی**									
	حجم کل ساختمان در صورتی‌که توپر باشد	۱	m^3	۱۷/۰۰	۸/۸۵	۲/۷۰	۴۰۶/۲۲			
	کسر می‌شود حجم فضاهای ۳ و ۱	۲	m^3	۵	۳/۸۰	۲/۷		۱۰۲/۶		
	کسر می‌شود حجم قسمت بالای فضای ۲	۱	m^3	۵/۶	۳/۸۰	۲/۷		۵۷/۴۶		
	کسر می‌شود حجم قسمت پایین فضای ۲	۱	m^3	۵/۱	۲/۸۰	۲/۷۰		۳۸/۵۶		
	کسر می‌شود حجم فضای ۴	۱	m^3	۲/۵	۴	۲/۷		۲۷		
	کسر می‌شود حجم فضای ۵	۱	m^3	۲/۵	۳	۲/۷		۲۰/۲۵		
	کسر می‌شود شرق و غرب فضای ۵ و ۴	۲	m^3	۲/۷۵	۴/۳۵	۲/۷۰		۶۴/۶۰		
	کسر می‌شود جنوب فضای ۵	۱	m^3	۳/۲۰	۱/۰۰	۲/۷		۸/۶۴		۲/۵۰ + ۰/۳۵ × ۲ = ۳/۲۰
	کسر می‌شود جنوب فضای ۲	۱	m^3	۵/۱	۱/۵۵	۲/۷		۲۱/۳۴		
	کسر می‌شود پنجره فضای ۲	۱	m^3	۳	۱/۴	۰/۳۵		۱/۴۷		
	کسر می‌شود پنجره‌های فضای ۴ و ۱ و ۳	۳	m^3	۲	۱/۴	۰/۳۵		۲/۹۴		
	کسر می‌شود پنجره فضای ۵	۱	m^3	۱/۵	۱/۴	۰/۳۵		۰/۷۴		
	کسر می‌شود در ورودی ساختمان	۱	m^3	۱/۳	۲/۲	۰/۳۵		۱/۰۰		
	کسر می‌شود درهای ورودی	۴	m^3	۱/۰۰	۲/۲	۰/۳۵		۳/۰۸		
	اضافه می‌شود جان‌پناه	۱	m^3	۵۲/۸۰	۰/۵	۰/۲	۸/۴۵			۱۷ × ۲ + ۸/۸۵ × ۲ = ۵۱/۷
	کسر می‌شود کنج‌ها	۴	m^3	۰/۸	۰/۲	۰/۲		−۰/۱۳	۶۴/۸۶	

NAGHSH-NEGAR.IR
مرجع معماری و عمرانی

farsicad.com
وب سایت تخصصی معماری

همانطوری که قبلاً نیز توضیح داده شد برای آنکه متره کردن یک ساختمان را از کدام قسمت شروع کنیم و به چه طریق کار را ادامه بدهیم هیچ دستورالعملی وجود ندارد و طریقه کار فقط مطابق سلیقه متره کننده است مثلاً برای محاسبه حجم آجر چینی این ساختمان می توانستیم چنین فرض کنیم که حجم کلیه ساختمان با آجرچینی پر شده است و از این طریق حجم کل ساختمان را محاسبه می‌نمائیم که مساوی ۴۰۶/۲۲ متر مکعب است آنگاه حجم فضاهائی که آجر چینی نمی‌شود از آن کسر می‌کنیم حاصل همان عدد ۶۴/۸۷ بدست می‌آید که قبلاً نیز بدست آورده بودم ۰/۰۱ متر مکعب اختلاف به تعداد رقم اعشاری مورد محاسبه مربوط می‌شود زیرا اگر اعمال انجام شده را تا ۴ رقم اعشار محاسبه نمائیم در هر دو طریقه حجم آجرچینی مساوی ۶۴/۸۶۶ متر مکعب است.

NAGHSH-NEGAR.IR
مرجع معماری و عمران

farsicad.com
وب سایت تخصصی معماری

صفحه: ۱۰ | نام دستگاه اجرایی: l | صورت کارکرد (موقت/قطعی) شماره (۱)

نام کارگاه: a | تاریخ: e

شماره متره	شرح	تعداد مشابه	واحد	ابعاد: طول	ابعاد: عرض	ابعاد: ارتفاع	مجموع: فرعی	مجموع: جزئی	مجموع: کلی	ملاحظات
۱۰	**محاسبه سطح طاق ضربی**									
	سطح کل ساختمان	۱	m^2	۱۷	۸/۸۵		۱۵۰/۵			فرض می‌کنیم سطح طاق ضربی تا روی
	کسر می‌شود سطح شرق و غربی فضای ۵ و ۴	۲	m^2	۲/۷۵	۴/۳۵			۲۳/۹۳		دیوارها ادامه پیدا می‌کند.
	کسر می‌شود جنوب فضای ۲	۱	m^2	۱/۵۵	۵/۱۰			۷/۹۱		
	کسر می‌شود جنوب فضای ۵	۱	m^2	۳/۲۰	۱			۱۳/۲۰	۱۱۵/۴۱	

NAGHSH-NEGAR.IR
مرجع معماری و عمران

farsicad.com
وب سایت تخصصی معماری

طریقهٔ دیگر

صفحه: ۱۰ | نام دستگاه اجرایی: I | صورت کارکرد (موقت/قطعی) شماره (۱)

نام کارگاه: a | تاریخ: e

شماره متره	شرح	تعداد مشابه	واحد	ابعاد: طول	ابعاد: عرض	ابعاد: ارتفاع	مجموع: فرعی	مجموع: جزئی	مجموع: کلی	ملاحظات
۱۰	**محاسبه طاق ضربی**									
	سطح فضاهای ۱ و ۳ و قسمت بالای ۲	۱	m^2	۱۷	۴/۵۰		۷/۶/۵			
	سطح فضای ۴	۱	m^2	۳/۲۰	۴/۳۵		۱۳/۸۲			۲/۵۰ + ۰/۳۵ × ۲ = ۳/۲۰
	سطح فضای ۵	۱	m^2	۳/۲۰	۳/۲/۵		۱۰/۷۲			۴/۰۰ + ۰/۳۵ = ۴/۳۵
	سطح فضای ۲ و قسمت پایین	۱	m^2	۵/۱۰	۲/۸۰		۱۴/۲۸		۱۱۵/۳۲	۳ + ۰/۳۵ = ۳/۳۵

NAGHSH-NEGAR.IR
مرجع معماری و عمران

farsicad.com
دانشگاهی معماری

برای متره کردن سطح طاق ضربی هم می‌توانیم سطح کل فضای اشغال شده بوسیله ساختمان را محاسبه کنیم آنگاه سطوح خالی را از آن کسر نمائیم و هم می‌توان سطح طاق ضربی را جزء به جزء حساب کنیم بدون آنکه احتیاج باشد فضائی را از آن کسر نمائیم. معمولاً در ساختمانهایی که اسکلت آن آجری است برای آنکه پی‌ها روی همدیگر قرار بگیرد و فاصله‌ای بین آن نباشد طاق ضربی را تو در تور قدر بیشتر برای جای پای طاق محاسبه می‌نمایند. ولی در اینجا با توجه اینکه ساختمان ما یک طبقه است طاق ضربی را پشت تا پشت محاسبه کردیم.

در هر دو روش اگر تا چهار رقم اعشاری حساب نمائیم سطح طاق ضربی مساوی ۱۱۵/۴۲ متر مربع خواهد شد.

NAGHSH-NEGAR.IR
مرجع معمار و عمران

farsicad.com
وب سایت تخصصی معماری

صفحه: ۱۱ | نام دستگاه اجرایی: I | صورت کارکرد (موقت/قطعی) شماره (۱)

نام کارگاه: a | تاریخ: e

شماره متره	شرح	تعداد مشابه	واحد	ابعاد			مجموع			ملاحظات
				طول	عرض	ارتفاع	فرعی	جزئی	کلی	
۱۱	**محاسبه حجم پوکه**									
	یا بتون سبک روی بام									
	کل بام	۱	m^3		۱۱۵/۴۱	۰/۱۵			۱۷/۳۱	سطح بام از متره ۱۰ گرفته شده است

متره

NAGHSH-NEGAR.IR
مرجع معماری و عمران

farsicad.com
وب سایت تخصصی معماری

برای آنکه حجم دقیق بتون سبک یا بتون شیب بندی روی بام را بتوانیم محاسبه نمائیم، می‌باید نقشه دقیق کرم بندی بام را داشته باشیم و همچنین باید رقوم بلندترین نقطه شیب بندی هر قسمت را جداگانه داشته باشیم تا بتوانیم حجم دقیق بتون سبک شیب بندی را محاسبه نمائیم. از آنجا که در نقشه‌های این ساختمان که در دست رس ما می‌باشد چنین نقشه‌هائی وجود ندارد بطور متوسط رقوم بلندترین نقطه شیب بندی را ۳۰ سانتیمتر فرض می‌کنیم. البته این رقم چندان دور از حقیقت نیست زیرا اگر فاصله سوراخ ناودان را از دورترین نقطه بام ۱۵ متر فرض کنیم و شیب بام را حداکثر مساوی ۲٪ در نظر بگیریم رقوم بلندترین نقطه ۳۰ سانتیمتر خواهد شد و با توجه به اینکه رقوم بام در نزدیکی ناودان مساوی صفر است پس متوسط ارتفاع ما برای شیب بندی ۱۵ سانتمیتر است یعنی

۳۰ + ۰ : ۲ = ۱۵

سطح بام را هم از متره شماره ۱۰ عیناً نقل می‌کنیم که در نتیجه حجم بتون شیب بندی مساوی ۱۷/۳۲ متر مکعب خواهد بود با وجود بر این که این عدد کاملاً دقیق نیست ولی با تقریب نزدیک به تحقیق درست است.

NAGHSH-NEGAR.IR
مرجع معمار و عمران

صفحه ۱۲ — نام دستگاه اجرایی L — صورت کارکرد (موقت/قطعی) شماره (۱)

نام کارگاه a — تاریخ e

شماره متره	شرح	تعداد مشابه	واحد	ابعاد: طول	ابعاد: عرض	ابعاد: ارتفاع	مجموع: فرعی	مجموع: جزئی	مجموع: کلی	ملاحظات
۱۲	* محاسبه قیر و گونی بام									
	سطح بام نقل از متره ۱۰						۱۱۵/۴۱			
	جان‌پناه شمالی فضاهای ۳و۲و۱۰	۱	m^2	۱۶/۶	۰/۱		۱/۶۶			۱۷ − ۰/۲ × ۲ = ۱۶/۶۰
	جان‌پناه شرقی و غربی فضاهای ۳و۱	۲	m^2	۴/۱۰	۰/۱		۰/۸۲			۴/۵۰ − ۰/۲ × ۲ = ۴/۱۰
	جان‌پناه‌جنوبی فضاهای ۳و۱	۲	m^2	۲/۵۵	۰/۱		۰/۵۱	۲/۵۵ − ۰/۲ =		۲/۷۵
	جان‌پناه غربی فضای ۴	۱	m^2	۴/۳۵	۰/۱		۰/۴۴			۴ + ۰/۳۵ − ۰/۲ + ۰/۲ = ۴/۳۵
	جان پناه شرقی فضای ۵	۱	m^2	۳/۳۵	۰/۱		۰/۳۴			۳ + ۰/۳۵ − ۰/۲ + ۰/۲ = ۳/۳۵
	جان‌پناه فضاهای جنوبی ۵و۴	۲	m^2	۲/۸۰	۰/۱		۰/۵۶			۲/۵۰ + ۰/۳۵ × ۲ − ۰/۲ × ۲ = ۲/۸۰
	جان پناه فضای شرقی ۴	۱	m^2	۱/۵۵	۰/۱		۰/۱۶			۱/۵۵ − ۰/۲ + ۰/۲ = ۱/۵۵
	جان پناه فضای جنوبی ۲	۱	m^2	۵/۱۰	۰/۱		۰/۵۱			
	جان‌پناه غربی فضای ۵	۱	m^2	۰/۵۵	۰/۱		۰/۰۶		۱۲۰/۴۷	۰/۵۵ − ۰/۲ + ۰/۲ = ۰/۵۵

NAGHSH-NEGAR.IR
مرجع معماری و عمرانی

farsicad.com
وب سایت تخصصی معماری

در مورد سطح قیر و گونی بام اول آنکه معمولاً قیمت قیروگونی بام با قیمت قیر و گونی روی کف پی متفاوت است و از آن گرانتر می‌باشد زیرا اولاً قیر و گونی بام باید با دقت بیشتر انجام شود در ثانی حداقل لایه‌های آن دو لایه گونی و سه لایه قیر می‌باشد در صورتی که قیر و گونی روی کف برای مناطق خشک مثل تهران یک لایه گونی و دو لایه قیر کافی است و بالاخره قیر و گونی روی بام در اتفاع انجام میشود و درارای هزینه حمل و نقل است در صورتی که قیر و گونی روی کف پی ممکن است دارای هزینه حمل و نقل کمتری باشد و در نتیجه به دلایل فوق قیر و گونی بام باید جداگانه متره شود ولی در هر حال قبل از متره کردن قیر و گونی یا هر ردیف دیگر از لحاظ قیمت باید به دفترچه فهرست بهاء مراجعه نمود در مورد قیر و گونی روی بام مطلب دیگر که حائز اهمیت است آن است که معمولاً قیر و گونی بام از دو قسمت تشکیل می‌شود اول سطح بام که این عدد عیناً مساوی با سطح طاق ضربی می‌باشد البته از هر طرف به اندازه پهنای جان‌پناه کمتر است ولی از آنجا که قیر وگونی بام باید تا روی جان پناه ادامه پیدا کند پس سطح بام مساوی سطح طاق ضربی است و عیناً می‌توان از متره طاق ضرب نقل نمود. در مورد قسمت دوم همانطوری که درکتاب اجزء ساختمان تألیف نگارنده توضیح داده شده است می‌باید قیر وگونی بام تا روی جان‌پناه که ارتفاع آن در این مرحله حداقل ۱۰ سانتیمتر بلندتر از کف بام می‌باشد ادامه پیداکند تا بام مانند جامی به ارتفاع ده سانتیمتر قیر و گونی بشود البته بعد از اتمام قیر و گونی باید چیدن جان پناه را تا ارتفاع ۷۰ یا ۸۰ سانتیمتر ادامه داد.

با توضیحات فوق به اندازه ارتفاع جان پناه و به عرض محیط بام قیر و گونی عمودی داریم که باید جداگانه متره شود.

با توجه به آنکه سطح بام دارای شیب می‌باشد و رقوم سطح فوقانی جان پناه در تمام نقاط یکسان است و آجرچینی سطح آن تراز می‌باشد لذا ارتفاع جان پناه نسبت به کف بام در تمام نقاط یکسان نیست، ولی برای سهولت کار می‌توان ارتفاع آن را به طور متوسط ۱۰ سانتیمتر در نظر بگیریم.

NAGHSH-NEGAR.IR
مرجع معمار و عمران

farsicad.com
وب سایت تخصصی معماری

مطلب دیگری که باید مورد توجه قرار گیرد آن است که قیر و گونی از روی کف ده سانتیمتر ارتفاع جان پناه را طی می‌کند و حداقل ۱۰ تا ۱۵ سانتیمتر هم روی کف جان پناه ادامه پیدا می‌کند همانطوریکه قبلاً نیز گفته شد می‌توان از این ۱۵ سانتیمتر اخیر صرف نظر نموده و در عوض سطح قیر و گونی شده کف بام را پشت تا پشت بام در نظر بگیریم. نکته دیگر آنکه اگر قیمت قیر و گونی عمودی و قیر و گونی افقی در دفترچه فهرست بهاء متفاوت باشد باید قیر و گونی بام در دو مرحله حساب شود. کف بام و کف جان‌پناه به قیمت قیر و گونی افقی و دیواره جان پناه به قیمت قیر و گونی عمودی محاسبه گردد.

بعضی از دفترچه‌های فهرست بهاء آسفالت را بر حسب متر مکعب و بعضی دیگر آسفالت را بر حسب متر مربع به ضخامت یک سانتیمتر در نظر می‌گیرند در اینجا ما نیز آسفالت را بر حسب متر مربع در نظر گرفته‌ایم. البته اگر بخواهیم بر حسب متر مربع به ضخامت یک سانتی‌متر محاسبه نمائیم و چون ضخامت آسفالت روی بام را ۴ سانتیمتر در نظر گرفته‌ایم باید ۱۱۵/۴۱ را در ۴ ضرب نمائیم.

۱۱۵/۴۱ × ۴ = ۴۶۱/۶۴

NAGHSH-NEGAR.IR
مرجع معماری و عمران

farsicad.com
وب سایت تخصصی معماری

صفحه: ۱۳ نام دستگاه اجرایی: l صورت کارکرد (موقت/قطعی) شماره (۱)

نام کارگاه: a تاریخ: e

شماره متره	شرح	تعداد مشابه	واحد	ابعاد			مجموع			ملاحظات
				طول	عرض	ارتفاع	فرعی	جزئی	کلی	
۱۳	**محاسبه سطح آسفالت روی بام**									
	نقل می‌شود از متره ۱۰		m^3						۱۱۵/۴۱	

NAGHSH-NEGAR.IR
مرجع معماری و عمران

farsicad.com
وب سایت تخصصی معماری

صفحه ۱۴ | نام دستگاه اجرایی L | صورت کارکرد (موقت/قطعی) شماره (۱)

نام کارگاه a | تاریخ e

شماره متره	شرح	تعداد مشابه	واحد	ابعاد: طول	ابعاد: عرض	ابعاد: ارتفاع	مجموع: فرعی	مجموع: جزئی	مجموع: کلی	ملاحظات
۱۴	**محاسبه سطح سفیدکاری**									
	سقف اطاق ۱ و ۳	۲	m^2	۵	۳/۸		۳۸			
	دیوار شمالی و جنوبی اطاق ۱و۳	۴	m^2	۵	۲/۷		۵۴			
	کسر می‌شود پنجره	۲-	m^2	۲	۱/۴۰			۵/۶		
	اضافه می‌شود دور پنجره	۲-	m^2	۰/۲۵	۴/۸۰		۲/۴۰			۱/۴۰ × ۲ + ۲ = ۴/۸۰
	دیوارشرقی و غربی اطاق ۱ و ۳	۴-	m^2	۳/۸	۲/۷		۴۱/۰۴			فرض می‌کنیم ضخامت چهارچوب ۱۵ سانتیمتراست
	کسر می‌شود در ورودی	۲-	m^2	۲/۲	۱			۴/۴		۰/۳۵ - ۰/۱۵ = ۰/۲
	اضافه می‌شود دور در ورودی	۲	m^2	۵/۴۰	۰/۲		۲/۱۶			۲/۲ + ۲/۲ + ۱ = ۵/۴
	سقف فضای ۲ قسمت بالا	۱	m^2	۵/۶	۳/۸		۲۱/۲۸			
	سقف فضای ۲ قسمت پایین	۱	m^2	۵/۱۰	۲/۸۰		۱۴/۲۸			
	دیوار شمالی فضای ۲	۱	m^2	۵/۶	۲/۷۰		۱۵/۱۲			
	کسر می‌شود پنجره	۱	m^2	۳/۰۰	۱/۴			۴/۲		
	اضافه می‌شود دور پنجره	۱	m^2	۰/۲۵	۵/۸		۱/۴۵			۱/۴۰ × ۲ + ۳ = ۵/۸۰
	دیوار شرقی و غربی فضای ۲ بالا	۲	m^2	۳/۸۰	۲/۷۰		۲۰/۵۲			
	کسر می‌شود در ورودی اطاق‌های مجاور	۲	m^2	۱	۲/۲			۴/۴		
	دیوار شرقی و غربی فضای ۲ پایین	۲	m^2	۲/۸	۲/۷		۱۵/۱۲			
	کسر می‌شود در ورودی	۲	m^2	۱	۲/۲			۴/۴		
	دیوار جنوبی فضای ۲	۱	m^2	۵/۱	۲/۷		۱۳/۷۷			
	کسر می‌شود در رودی ساختمان	۱	m^2	۱/۳	۲/۲			۲/۸۶		
	اضافه می‌شود دور در ورودی	۱	m^2	۵/۷	۰/۲		۱/۱۴			۲/۲۰ × ۲ + ۱/۳۰ = ۵/۷
	سقف فضای ۴	۱	m^2	۴	۲/۵		۱۰			
	سقف فضای ۵	۱	m^2	۳	۲/۵		۷/۵		۲۴۱.۹۲	

NAGHSH-NEGAR.IR
مرجع معماری و عمرانی

farsicad.com
وب سایت تخصصی معماری

در مورد متره کردن سطح گچ کاری طبق اعداد نوشته شده در نقشه با وجود بر آنکه طول اطاق شماره ۱ به علت آنکه دارای کمد می‌باشد ۶۰ سانتیمتر از طول اطاق شماره ۳ کمتر است ولی چنین فرض می‌کنیم که بعد از سفید کاری و نقاشی و فرش کف اقدام به تهیه کمد ساخته شده نموده و آن را در محل نصب می‌نمائیم لذا سفید کاری این دو اطاق را یکسان در نظر می‌گیریم.

در مورد سفید کاری فضاهای ۴ و ۵ که حمام و آشپزخانه می‌باشند فرض می‌کنیم که دیوارهای آن تا زیر سقف کاشی کاری می‌شوند و فقط سقف آن احتیاج به سفید کاری دارد. به همین دلیل فقط سقف آن را محاسبه نمودیم ولی باید توجه نمود که کاشی کاری تا زیر سقف عملاً به ندرت ممکن است قابل اجرا باشد زیرا بعید به نظر می‌رسد که کف تا سقف سرویس‌ها از لحاظ طول درست مضربی از اندازه کاشی به اضافه بند آن باشد بدین لحاظ معمولاً همیشه ارتفاع کاشی کاری را چند سانتیمتر (در حدود ۱۰ سانتیمتر) از ارتفاع سرویس کمتر می‌گیرند و بقیه را تا زیر سقف سفید کاری می‌کنند.

NAGHSH-NEGAR.IR
مرجع معمار و عمران

farsicad.com
وب سایت تخصصی معماری

صفحه: ۱۵ | نام دستگاه اجرایی: l | صورت کارکرد (موقت/قطعی) شماره (۱)

نام کارگاه: a | تاریخ: e

شماره متره	شرح	تعداد مشابه	واحد	ابعاد: طول	ابعاد: عرض	ابعاد: ارتفاع	مجموع: فرعی	مجموع: جزئی	مجموع: کلی	ملاحظات
۱۵	**محاسبه حجم بلوکاژ کف اطاق‌ها**									
	اطاق‌های ۱ و ۳	۲	m^3	۴/۹۰	۳/۷۰	۰/۲	۷/۲۵			۵ − ۰/۰۵ × ۲ = ۴/۹۰
										۳/۸۰ − ۰/۰۵ × ۲ = ۳/۷
	اطاق ۲ بالا	۱	m^3		۳/۷۵	۵/۴۰	۰/۲	۴/۰۵		۵/۶۰ − ۰/۰۵ × ۲ = ۵/۵
										۳/۸۰ − ۰/۰۵ = ۳/۷۵
	اطاق ۲ پایین	۱	m^3	۵/۰۰	۲/۷۵	۰/۲	۲/۷۵			۵/۱۰ − ۰/۰۵ × ۲ = ۵
	اطاق ۴	۱	m^3	۳/۹۰	۲/۴	۰/۲	۱/۸۷			۴/۰ − ۰/۰۵ × ۲ = ۳/۹۰
										۲/۵ − ۰/۰۵ × ۲ = ۲/۴
	اطاق ۵	۱	m^3	۲/۹۰	۲/۴	۰/۲	۱/۳۹		۱۷/۳۱	۳/۰ − ۰/۰۵ × ۲ = ۲/۹۰

متره

NAGHSH-NEGAR.IR
مرجع معماری و عمران

farsicad.com
ویژه سایت تخصصی معماری

برای آنکه رطوبت از کف اطاقها بالا نیاید اطاقها را در زیر فرش کف دانه‌بندی می نمایند سطح این دانه‌بندی مساوی سطح تو در توی کرسی چینی یا پی سازی فضاها می‌باشد و ارتفاع آن طبق نقشه، ۲۰ سانتیمتر است البته در عمل این ارتفاع باید در حدود ۶۰ سانتیمتر باشد و روی آن نیز باید در حدود ۱۰ الی ۱۵ سانتیمتر بتون لاغر ریخته شود آنگاه فرش کف انجام گردد بهر حال در نقشه، ابعاد بلوکاژ مساوی سطح تو در توی کرسی چینی است. با توجه به اینکه در نقشه‌های ما نقشه بلوکاژ بطور جداگانه داده نشده است و از طرفی ضخامت کرسی چینی ۴۵ سانتیمتر و ضخامت دیوار روی آن ۳۵ سانتیمتر است پس در این صورت از هر طرف دیوار روی کرسی چینی ۵ سانتیمتر کمتر از کرسی چینی می‌باشد در این صورت اگر از اعداد داده شده در پلان ساختمان از هر طرف ۵ سانتیمتر کم کنیم ابعاد بلوکاژ بدست خواهد آمد.

NAGHSH-NEGAR.IR
مرجع معمار و عمران

farsicad.com
وب سایت تخصصی معماری

صفحه: ۱۶ | نام دستگاه اجرایی: ا | صورت کارکرد (موقت/قطعی) شماره (۱)

نام کارگاه: a | تاریخ: e

شماره متره	شرح	تعداد مشابه	واحد	ابعاد: طول	ابعاد: عرض	ابعاد: ارتفاع	مجموع: فرعی	مجموع: جزئی	مجموع: کلی	ملاحظات
۱۶	**– محاسبه سطح قیر و گونی سرویسها**									
	قیروگونی کف فضای ۴	۱	m^2	۴	۲/۵		۱۰			
	قیر و گونی در محل در وردی	۱	m^2	۱	۰/۳۵		۰/۳۵			
	قیر گونی دیوارهای فضای ۴	۱	m^2	۱۳	۱/۸		۲۳/۴			۲/۵×۲+۴×۲=۱۳
	کسر می‌شود پنجره	۱	m^2	۲	۱			۲-		فرض می‌کنیم ارتفاع قیروگونی سرویسها ۱/۸ متر است
	اضافه می‌شود دور پنجره	۱	m^2	۴	۰/۲۵		۱/۰۰			۱ + ۱ + ۲ = ۴
	کسر می‌شود در	۱	m^2	۱	۱/۸			۱/۸-		
	اضافه می‌شود دور در	۱	m^2	۳/۶	۰/۲		۰/۷۲			۱/۸۰ × ۲ = ۳/۶۰
	قیر و گونی کف فضای ۵	۱	m^2	۳	۲/۵		۷/۵			
	قیر و گونی در محل در وردی فضای ۵	۱	m^2	۰/۳	۱		۰/۳۵			
	دیوارشمالی و جنوبی فضای ۵	۲	m^2	۲/۵	۱/۸		۹			
	قیر و گونی دیوار شرقی فضای ۵	۱	m^2	۳	۱/۸۰		۵/۴۰			
	کسر می‌شود پنجره	۱	m^2	۱/۵	۱			۱/۵-		
	اضافه می‌شود دور پنجره	۱	m^2	۳/۵	۰/۲۵		۰/۸۸			۱ + ۱ + ۱/۵ = ۳/۵
	قیر و گونی دیوار غربی	۱	m^2	۳	۱/۸		۵/۴۰			
	کسر می‌شود در ورودی	۱	m^2	۱	۱/۸			۱/۸-		
	اضافه می‌شود دور در	۱	m^2	۳/۶	۰/۲		۰/۷۲		۵۷/۶۲	

NAGHSH-NEGAR.IR
مرجع معماری و عمران

farsicad.com
وب سایت تخصصی معماری

معمولاً اجراء قیر و گونی‌های عمودی مشکل‌تر از قیر و گونیهای افقی می‌باشد به همین دلیل قیمت آن در اغلب دفترچه‌های فهرست بهاء با سایر قیر و گونی‌ها متفاوت است.

با توجه به اینکه در نقشه‌های داده شده این ساختمان جزئیات قیر و گونی سرویسها داده نشده است فرض می‌کنیم طبق دستورکار مهندس ناظر ارتفاع قیر و گونی‌های سرویسها ۱/۸۰ متر تعیین گردیده است و همچنین با وجود بر آنکه نقشه نمای شرقی و غربی ساختمان داده نشده و فرض می‌کنیم طبق دستورکار مهندس ناظر محل نصب پنجره‌های سرویسها از کف تمام شده کار ۸۰ سانتیمتر بلندتر است.

برای محاسبه قیر و گونی دیوارها هم می‌توانیم طول دیوارها را با هم جمع کنیم (محیط مستطیل کف) و در ارتفاع قیر و گونی که ۱/۸۰ است ضرب نمائیم و هم می‌توانیم سطح قیر و گونی هر دیوار را جداگانه محاسبه نمائیم.

همانطوری که گفته شد ارتفاع قیر گونی ۱/۸ متر است و فاصله کف پنجره از کف سرویس ۸۰ سانتیمتر است پس نقطه بالای قیر و گونی ۴۰ سانتیمتر پائین‌تر از بالای پنجره می‌باشد در نتیجه فقط یک متر از ارتفاع پنجره از سطح قیر و گونی باید حذف شود و همچنین برای محاسبه قیر و گونی دور پنجره ارتفاع آن باید یک متر به حساب بیاید.

NAGHSH-NEGAR.IR
مرجع معماری و عمران

farsicad.com
وب سایت تخصصی معماری

صفحه: ۱۷ | نام دستگاه اجرایی: l | صورت کارکرد (موقت/قطعی) شماره (۱)

نام کارگاه: a | تاریخ: e

شماره متره	شرح	تعداد مشابه	واحد	ابعاد: طول	ابعاد: عرض	ابعاد: ارتفاع	مجموع: فرعی	مجموع: جزئی	مجموع: کلی	ملاحظات
۱۷	**محاسبه سطح توری مرغی روی قیر و گونی**									
	نقل می‌شود از متره ۱۶	۱	m^2				۵۷/۶۲			
	کسر می‌شود سطح کف فضای ۴	۱	m^2	۴	۲/۵			۱۰		
	کسر می‌شود سطح کف فضای ۵	۱	m^2	۳	۲/۵			۷/۵	۴۰/۱۲	

NAGHSH-NEGAR.IR
مرجع معماری و عمرانی

farsicad.com
مدرسه‌ی تخصصی معماری

با توجه به اینکه در این ساختمان فرض کردیم که طبقْ دستورکار مهندس ناظر کاشی‌کار باید تا زیر سقف اجراء شود. در نتیجه روی قیر و گونی‌ها باید با نصب کاشی پوشانیده شود از طرفی می‌دانیم سطح قیر و گونی بعلت آنکه خاصیت مکندگی آب ندارد ملات ماسه سیمان پشت کاشی کاری نمی‌تواند به آن بچسبد لذا روی قیر و گونی را یک لایه توری مرغی می‌کشیم (با میخ فولادی به دیوار متصل می‌نمائیم) آنگاه روی آن کاشی کاری می‌نمائیم. این توری مرغی وزن کاشی را تحمل می‌کند. از طرفی چون سطح توری مرغی درست مساوی سطح قیر و گونی می‌باشد لذا عدد سطح قیر و گونی را عیناً به متره ۱۷ برای توری مرغی منتقل می‌کنیم. ضمناً چون خطر سقوط سرامیک‌هایی که در کف نصب می‌شود وجود ندارد لذا از کشیدن توری مرغی روی کف خودداری می‌نمائیم و سطح کف‌ها را از سطح کل قیر و گونی کسر می‌کنیم در نتیجه سطح کل توری مرغی روی قیر و گونی، ۴۰/۱۲ متر مربع خواهد شد.

NAGHSH-NEGAR.IR
مرجع معمار و عمران

صفحه: ۱۸ | نام دستگاه اجرایی: l | صورت کارکرد (موقت/قطعی) شماره (۱)

نام کارگاه: a | تاریخ: e

شماره متره	شرح	تعداد مشابه	واحد	ابعاد: طول	ابعاد: عرض	ابعاد: ارتفاع	مجموع: فرعی	مجموع: جزئی	مجموع: کلی	ملاحظات
۱۸	سرامیک کف سرویس‌ها									
	کف فضای ۴	۱	m^2	۴	۲/۵		۱۰			
	کف فضای ۵	۱	m^2	۳	۲/۵		۷/۵			
	اضافه می‌شود در محل در	۲	m^2	۱	۰/۳۵		۰/۷	۱۸/۲		

NAGHSH-NEGAR.IR
مرجع معماری و عمران

farsicad.com
دانشنامه معماری

در اینجا کف و دیوارهای سرویسها را از دو نوع کاشی انتخاب نموده‌ایم. البته همین طور هم درست است زیرا کاشی دیوار حمام برای کف آن خوب نیست چون کاشی دیواره حمام بسیار لغزنده بوده و مخصوصاً وقتی با آب صابون تماس پیدا کرد لغزنده‌تر شده و موجب سُر خوردن استفاده کننده از حمام می‌گردد. همین طور هم برای آشپزخانه پوشش کف می‌باید از جسم سخت‌تر و مقاوم‌تر از کاشی دیوار باشد که بتواند در اثر سقوط احتمالی لوازم آشپزخانه از دست استفاده کننده بهتر مقاومت نماید.

معمولاً سطح توالت ایرانی یا توالت فرنگی از سطح سرامیک کف کم نمی‌شود ولی اگر در حمام وان نصب شده باشد سطح وان از سطح سرامیک کف کسر می‌شود.

NAGHSH-NEGAR.IR
مرجع معمار و عمران

farsicad.com
وب سایت تخصصی معماری

صفحه: ۱۸ | نام دستگاه اجرایی: l | صورت کارکرد (موقت/قطعی) شماره (۱)

نام کارگاه: a | تاریخ: e

شماره متره	شرح	تعداد مشابه	واحد	ابعاد: طول	ابعاد: عرض	ابعاد: ارتفاع	مجموع: فرعی	مجموع: جزئی	مجموع: کلی	ملاحظات
۱۹	**سطح کاشی دیوار**									
	دیوار شمالی و جنوبی فضای ۴ و ۵	۴	m^2	۲/۵	۲/۷		۲/۷			فرض براین است که کاشی کاری حمام
	دیوار غربی فضای ۴	۱	m^2	۴	۲/۷		۱۰/۸			و آشپزخانه تا زیر سقف ادامه دارد
	کسر می‌شود پنجره	۱	m^2	۲	۱/۴			۲/۸-		
	اضافه می‌شود دور پنجره	۱	m^2	۶/۸	۰/۲۵		۱/۷۰			۱/۴۰×۲+۲×۲=۶/۸۰
	دیوار شرقی فضای ۴	۱	m^2	۴	۲/۷		۱۰/۸			
	کسر می‌شود در	۱	m^2	۱	۲/۲۰			۲/۲۰-		
	اضافه می‌شود دور در	۱	m^2	۵/۴	۰/۲۰		۱/۰۸			۲/۲×۲+۱=۵/۴۰
	دیوار غربی فضای ۵	۱	m^2	۳/۰۰	۲/۷		۸/۱			اعداد ۰/۲ و ۰/۲۵ در مورد ضخامت
	کسر می‌شود در	۱	m^2	۱	۲/۲۰			۲/۲۰-		دور در و دور پنجره از متره‌های قبل
	اضافه می‌شود دور در	۱	m^2	۵/۴	۰/۲		۱/۰۸			گرفته شده است.
	دیوار شرقی فضای ۵	۱	m^2	۳/۰۰	۲/۷		۸/۱			
	کسر می‌شود پنجره	۱	m^2	۱/۵	۱/۴			۲/۱۰-		
	اضافه می‌شود دور پنجره	۱	m^2	۵/۸۰	۰/۲۵		۱/۴۵		۶۰/۸۱	

NAGHSH-NEGAR.IR
مرجع مهندس و معماری

farsicad.com
وب سایت تخصصی معماری

با توجه به اینکه ارتفاع کاشی کاری سرویسها درست به اندازه ارتفاع فضای سرویس‌ها نیست و اغلب مهندسین معمار برای آنکه در ردیف بالا کاشی نصفه مورد استفاده قرار نگیرد معمولاً دیواره‌های سرویسها را تا چند سانتیمتر (حدود ۱۰ تا ۱۵) کمتر کاشی‌کاری می‌کنند ولی فرض ما در این ساختمان این است که کاشی‌کاری تا زیر سقف انجام شده است.

برای متره کردن فضای‌های ۴ و ۵ می‌توانستیم دیواره‌های شرق و غرب هر دو فضا را با هم متره کنیم زیرا کاملاً مشابه هستند و درهای ورودی هر دو فضا را با هم کسر نمائیم و همچنین دور در هر دو فضا را نیز با هم اضافه کنیم در این صورت کار ما خلاصه‌تر می‌شود و شاید در کل کار چند سطر کمتر می‌نوشتیم ولی به علت آنکه کار ما در اینجا جنبه آموزشی دارد برای روشن‌تر شدن مطلب هر قسمت را جداگانه متره نمودیم.

NAGHSH-NEGAR.IR
مرجع معمار و عمران

farsicad.com
وب سایت تخصصی معماری

صفحه: ۲۱ | نام دستگاه اجرایی: l | صورت کارکرد (موقت/قطعی) شماره (۱)

نام کارگاه: a | تاریخ: e

شماره متره	شرح	تعداد مشابه	واحد	ابعاد: طول	ابعاد: عرض	ابعاد: ارتفاع	مجموع: فرعی	مجموع: جزئی	مجموع: کلی	ملاحظات
۲۱	**محاسبه سطح نقاشی**									
	نقاشی‌های روی دیوارها نقل می‌شود از متره ۱۴		m^2				۲۳۱/۹۲			
	نقاشی‌روی درهای چوبی نقل ازمتره ۲۰		m^2	۱۹/۲۲			۳۸/۴۴			
	نقاشی پنجره فضای ۲	۱	m^2	۳/۰۰	۱/۴		۴/۲۰			
	نقاشی پنجره فضای ۱ و ۳ و ۴	۳	m^2	۲	۱/۴		۸/۴۰			
	نقاشی پنجره فضای ۵	۲	m^2	۱/۵	۱/۴۰		۲/۱۰		۲۸۵/۰۶	

NAGHSH-NEGAR.IR
مرجع معماری و عمران

farsicad.com
اولین سایت تخصصی معماری

در مورد متره نقاشی بیشتر باید به قرارداد تکیه نمود یعنی باید طریقه متر کردن در قرارداد ذکر گردد:

نقاشی روی گچ طبق معمول متر می‌شود. درهای چوبی و درهای کمد از دو طرف متر می‌شود و کلفتی درها که در حدود چهار سانتیمتر است و باید نقاشی شود ولی اغلب مواقع متر نمی‌شود. درهای آهنی که شیشه خور دارد از دو طرف نقاشی می‌شود ولی از یک طرف متر می‌گردد ولی درهای آهنی که شیشه خور ندارد از دو طرف نقاشی می‌شود، و از دو طرف هم متر می‌شود اگر روی درهای آهنی گل و بوته داشته باشد و کار نقاشی رامشکل نماید بسته به توافق ممکن است ۳ یا ۴ برابر حساب شود.

ممکن است قیمت نقاشی سقف اطاقها و بدنه دیوارها متفاوت باشد در این صورت باید نقاشی روی دیوار گچی در دو ردیف متره گردد. همچنین ممکن است قیمت نقاشی روی چوب با قیمت نقاشی روی درهای آهنی هم متفاوت باشد که در این صورت همه این قسمت‌ها در ردیف‌های جداگانه متره می‌گردد به هر حال همانطوری که گفته شد قبل از متره نمودن کار نقاشی باید به قرارداد مراجعه شود.

NAGHSH-NEGAR.IR
مرجع معمار و عمران

farsicad.com
وب سایت تخصصی معماری

صفحه: ۲۰ | نام دستگاه اجرایی: l | صورت کارکرد (موقت/قطعی) شماره (۱)

نام کارگاه: a | تاریخ: e

شماره مترة	شرح	تعداد مشابه	واحد	ابعاد: طول	ابعاد: عرض	ابعاد: ارتفاع	مجموع: فرعی	مجموع: جزئی	مجموع: کلی	ملاحظات
۲۰	**محاسبه کارهای چوبی و کمد**									
	درهای ورودی اطاقها	۴	m^2	۱	۲/۲۰		۸/۸			
	در ورودی فضای ۲	۱	m^2	۱/۳۰	۲/۲۰		۲/۸۶			فرض این است که ارتفاع کمد تا زیر سقف می‌باشد.
	در کمد	۱	m	۲/۸۰	۲/۷۰		۷/۵۶		۱۹/۲۲	۳/۸۰ − ۱ = ۲/۸۰

NAGHSH-NEGAR.IR
مرجع معماری و عمرانی

farsicad.com
آموزشگاه معماری

معمولاً قیمت کمد و قیمت در متفاوت است و باید در دو قسمت مجزا متره شود ولی ما اینجا همه را زیر اسم کارهای چوبی متره نمودیم.

چون بلندی کمد در اطاق شماره ۱ تعیین نشده بود در اینجا ارتفاع کمد را مساوی ارتفاع اطاق در نظر گرفتیم و در قسمت ملاحظات توضیح لازم داده شده است و چون پهنای کمد مشخص نیست از کم کردن عرض اطاق از در ورودی پهنای کمد که ۲/۸۰ می‌باشد بدست آمده است.

NAGHSH-NEGAR.IR
مرجع معمار و عمران

صفحه: ۲۲ | نام دستگاه اجرایی: l | صورت کارکرد (موقت/قطعی) شماره (۱)

نام کارگاه: a | تاریخ: e

شماره متره	شرح	تعداد مشابه	واحد	ابعاد			مجموع			ملاحظات
				طول	عرض	ارتفاع	فرعی	جزئی	کلی	
۲۲	**محاسبه فرش کف**									
	فضای ۱ و ۳	۲	m^2	۵	۳/۸		۳۸			
	فضای ۱ و ۳ در محل در	۲	m^2	۱	۰/۳۵		۰/۷			
	فضای ۲ قسمت بالا	۱	m^2	۳/۸	۵/۶۰		۲۱/۲۸			
	فضای ۲ قسمت پایین	۱	m^2	۲/۸۰	۵/۱۰		۱۴/۲۸			
	فضای ۲ در محل در	۱	m^2	۱/۳۰	۰/۳۵		۰/۴۶		۷۴/۷۱	

NAGHSH-NEGAR.IR
مرجع معماری و عمران

farsicad.com
وب سایت تخصصی معماری

اندازه سطح فرش کف درست مساوی سطح اطاقها می‌باشد. تنها نکته قابل توجه در این اندازه‌گیری آن است که نباید فرش جلو درها که پهنای آن مساوی دیواری است که در، روی آن نصب شده و درازای آن مساوی پهنا در می‌باشد، فراموش شود.

باید توجه نمود که در اغلب ساختمانها نوع فرش سالن با اطاق خوابها متفاوت است زیرا اکثراً ترجیح می‌دهند که اطاق خوابها وسیله موکت پوشانیده شود در این صورت فرش زیر موکت را از موزائیک ارزان قیمت انتخاب می‌نمایند ولی برای سالنها و راه روها سنگ یا پارکت و یا موزائیک گران قیمت انتخاب می‌شود. در این صورت باید فرش کف با توجه به نوع آن در قسمتهای جداگانه متره گردد.

NAGHSH-NEGAR.IR
مرجع معماری و عمران

farsicad.com
وب سایت تخصصی معماری

صفحه ۲۳ | نام دستگاه اجرایی L | صورت کارکرد (موقت/قطعی) شماره (۱)

نام کارگاه a | تاریخ e

شماره متره	شرح	تعداد مشابه	واحد	ابعاد: طول	ابعاد: عرض	ابعاد: ارتفاع	مجموع: فرعی	مجموع: جزئی	مجموع: کلی	ملاحظات
۲۳	**محاسبه تیرآهنهای بام‌ونعل درگاه**			NP	طول	وزن یک‌متر Kg				
	پوشش فضای ۳ و ۱	۱۲	Kg	۱۶	۴/۴	۱۷/۹	۹۴۵/۱۲			کلیه‌وزن‌های‌ازروی‌اشتال‌بدست‌آمده است
	پوشش فضای ۲ قسمت بالا	۴	Kg	۲۲	۶/۲۰	۳۱/۱	۷۷۱/۲۸			
	پوشش فضای ۲ قسمت پایین	۴	Kg	۲۰	۵/۷۰	۲۶/۲	۵۹۷/۳۶			
	پوشش فضای ۴ و ۵	۹	Kg	۱۲	۳/۱۰	۱۱/۱	۳۰۹/۱۹			۴ + ۵ = ۹
	نعل درگاه پنجره فضای ۲	۲	Kg	۱۴	۳/۶۰	۱۴/۲	۱۰۲/۹۶			
	نعل درگاه پنجره فضای ۱و۳و۴	۲×۳	Kg	۱۲	۲/۶	۱۴/۳	۲۲۳/۰۸			
	نعل درگاه در ورودی فضای ۲	۲	Kg	۱۲	۱/۹۰	۱۱/۱	۴۲/۱۸			
	نعل درگاه فضای ۵	۲	Kg	۱۲	۲/۱۰	۱۱/۱	۴۶/۶۲			
	نعل درگاه درهای ورودی	۴×۲	Kg	۱۲	۱/۶۰	۸/۳۴	۱۰۶/۷۵		۳۱۴۵/۰۴	

NAGHSH-NEGAR.IR
مرجع معماری و عمران

farsicad.com
آرشیو سایت تخصصی معماری

در مورد متره نمودن آهن‌های سقف یا ستونهای فلزی همانطوری که قبلاً توضیح داده شد ستون‌های قسمت ابعاد را با توجه به نوع متره‌ای که می‌خواهیم انجام دهیم تغییر می‌دهیم بطوری که ملاحظه می‌شود ستون اول را به شماره تیر آهن (NP) و ستون دوم را به طول تیر آهن و ستون سوم را به وزن یک متر از تیر آهن اختصاص داده‌ایم.

NAGHSH-NEGAR.IR
مرجع معماری و عمران

farsicad.com
وب سایت تخصصی معماری

صفحه: ۲۴ | نام دستگاه اجرایی: l | صورت کارکرد (موقت/قطعی) شماره (۱)

نام کارگاه: a | تاریخ: e

شماره مترة	شرح	تعداد مشابه	واحد	ابعاد: طول	ابعاد: عرض	ابعاد: ارتفاع	مجموع: فرعی	مجموع: جزئی	مجموع: کلی	ملاحظات
۲۴	**محاسبه میله مهار**			ϕ	m	Kg/m				
	میله مهاری سقف	۱۰×۲	Kg	۱۰	۱/۲	۰/۶۸	۱۶/۳۲			۱۰ ، l = ۱۲۰ / ۱۰۰
	میله‌مهارهای روی نعل درگاه	۱۰×۲	Kg	۱۰	۰/۳۵	۰/۶۸	۴/۷۶			۱۰ ، l = ۳۵ / ۲۵

۷۰۶۰۳۰

NAGHSH-NEGAR.IR
مرجع معماری و عمران

farsicad.com
وب سایت تخصصی معماری

در ساختمانی که ما در اینجا مشغول متره کردن آن هستیم با توجه به اینکه بسیار کوچک است برای میله مهارها نباید صفحه جدیدی را باز نمود و می‌توان آهنهای میله مهار را هم جزو سقف به حساب آورد ولی در ساختمانهای بزرگتر باید توجه نمود که همیشه قیمت میل‌گرد با تیر آهن در بازار متفاوت است و همچنین کاری که روی آهنهای گرد انجام میشود با کاری که روی تیرآهن‌ها انجام می‌شود نیز متفاوت می‌باشد.

بدین لحاظ قیمت آنها نیز متفاوت است و در اغلب دفترچه‌های فهرست بهاء آرماتوربندی و فلزکاری اسکلت دارای دو ردیف قیمت جداگانه می‌باشند. در این صورت همیشه باید تیرآهن‌ها و آهن‌های گرد جداگانه متره شود.

NAGHSH-NEGAR.IR
مرجع معمار و عمران

farsicad.com
وب سایت تخصصی معماری

جدول تیپ بندی پنجره‌ها

گروه پروفیل مصرفی	ابعاد	تعداد لنگه	تعداد پنجره	تیپ پنجره	شماره ردیف
۳	۲۰۰ × ۱۴۰	۳	۳	۱	۱
۳	۳۰۰ × ۱۴۰	۴	۱	۲	۲
۳	۱/۵ × ۱۴۰	۲	۱	۳	۳

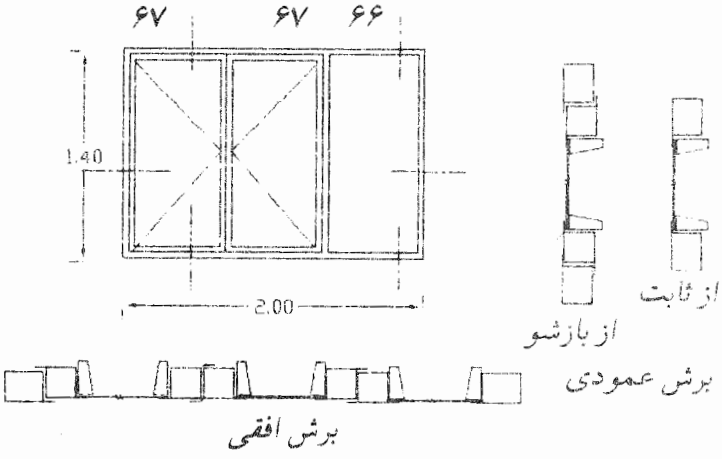

پنجره تیپ ۱ ۳ عدد

NAGHSH-NEGAR.IR
مرجع معماری و عمران

farsicad.com
وب سایت تخصصی معماری

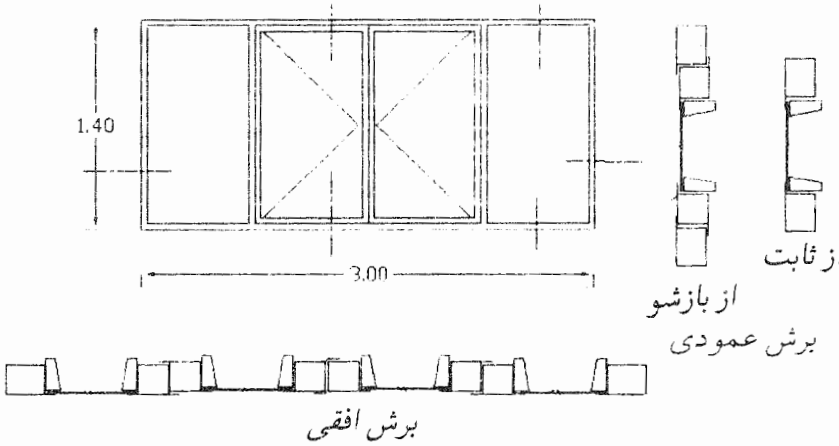

پنجره تیپ ۲ ۱ عدد

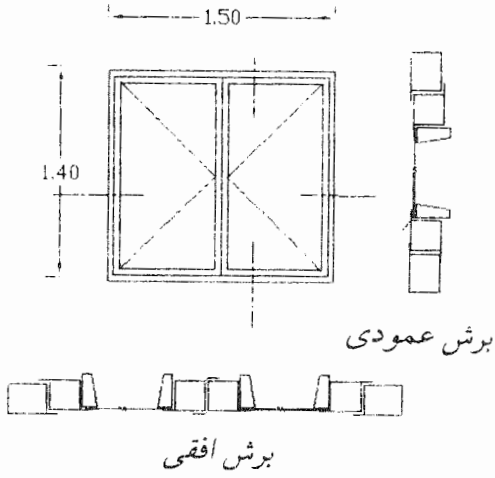

پنجره تیپ ۳ ۱ عدد

NAGHSH-NEGAR.IR
مرجع معمار و عمران

farsicad.com
وب سایت تخصصی معماری

شماره پروفیل P.R.No	A mm	B mm	C mm	D mm
501	31	34	30	46
552	23	34	30	53
576	41	34	30	41
577	23	34	30	53
579	38	34	30	38
252	27	15	8	27
87	28	15	10	28

گروه ۳

GROUP No: 3

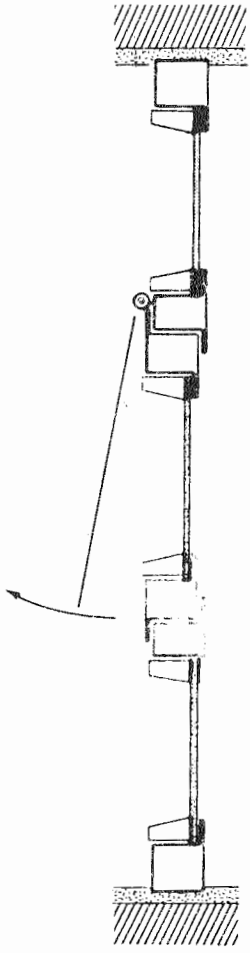

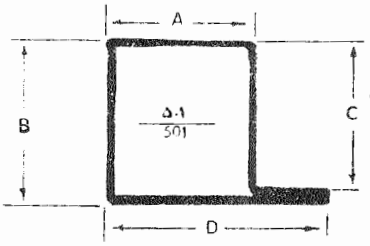

وزن یک متر طول: ۲٫۲۰۰ / 2,200

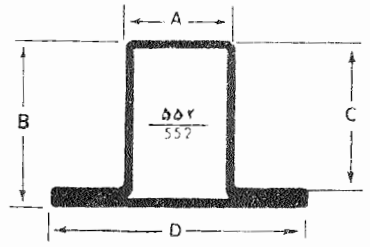

۲٫۴۰۰ / 2,400

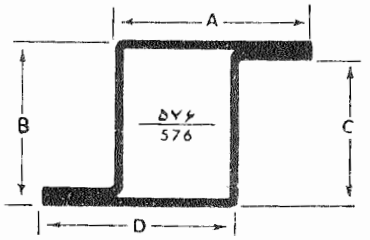

۲٫۵۰۰ / 2,500

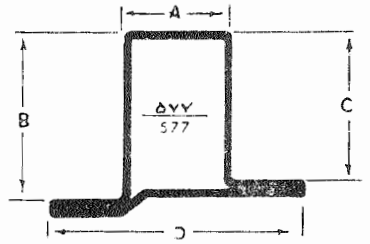

۲٫۵۰۰ / 2,500

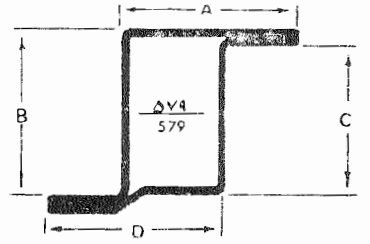

۲٫۵۰۰ / 2,500

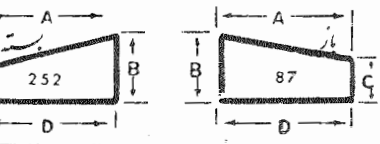

252 ۷٫۷۰۰ / 7,700

87 ۷٫۸۰۰ / 7,800

وزن هر متر ± ٤٪

NAGHSH-NEGAR.IR
مرجع معماری و عمران

farsicad.com
وب سایت تخصصی معماری

صفحه ۲۵ — نام دستگاه اجرایی L — صورت کارکرد (موقت/قطعی) شماره (۱)

نام کارگاه a — تا. یخ e

شماره متره	شرح	تعداد مشابه	واحد	ابعاد: طول	ابعاد: عرض	ابعاد: ارتفاع	مجموع: فرعی	مجموع: جزئی	مجموع: کلی	ملاحظات
۲۵	**محاسبه وزن پنجره‌های آهنی**			NP	طول	وزن یک‌متر Kg				برای ساختن پنجره‌های آهنی از پروفیل سینتا گروه ۳ استفاده می‌کنیم و پهنای متوسط همه انواع آن را ۳/۵ سانتیمتر فرض می‌کنیم
	۱ - قیپ ۱ سه عدد									
	چهارچوبی عمودی	۳×۲	Kg	۵۰۱	۱/۴۰	۲/۲	۱۸/۴۸			
	چهارچوبی افقی	۳×۲	Kg	۵۰۱	۱/۹۳	۲/۲	۲۵/۴۸			
	سپری وسط	۳×۱	Kg	۵۵۲	۱/۳۳	۲/۴۰	۹/۵۸			۲/۰۰ − ۳/۵ × ۲ = ۱۹۳
	لنگه دری عمودی	۳×۴	Kg	۵۷۶	۱/۳۳	۲/۵۰	۳۹/۹			۱۴۰ − ۳/۵ × ۲ = ۱/۳۳
	لنگه دری افقی	۳×۴	Kg	۵۷۹	۰/۵۹	۲/۵	۱۷/۷			۲/۰۰ − ۳/۵ × ۶ − ۶۶ = ۱۱۳ : ۲ = ۵۷
	زه‌وار شیشه عمودی	۳×۶	Kg	۲۵۲	۱/۲۶	۰/۷	۱۵/۸۸			
	زوه‌قوار شیشه افقی	۳×۶	Kg	۲۵۲	۰/۵۹	۰/۷	۷/۴۳			۲ − ۳/۵ × ۷ = ۱۷۵/۵ : ۳ = ۵۸/۹

NAGHSH-NEGAR.IR
مرجع معماری و عمران

farsicad.com
وب سایت تخصصی معماری

صفحه نام دستگاه اجرایی L صورت کارکرد (موقت/قطعی) شماره (۱)

نام کارگاه a تاریخ e

شماره متره	شرح	تعداد مشابه	واحد	ابعاد طول	ابعاد عرض	ابعاد ارتفاع	مجموع فرعی	مجموع جزئی	مجموع کلی	ملاحظات
۲۵	**محاسبه وزن پنجره‌های آهنی (بقیه)**			NP	طول	وزن یک‌متر Kg				
	۲ - قیپ ۲ یک عدد									
	چهارچوبی عمودی	۱×۲	Kg	۵۰۱	۱/۴	۲/۲	۶/۱۶			
	چهارچوبی افقی	۱×۲	Kg	۵۰۱	۲/۹۳	۲/۲	۱۲/۸۹			۳۰۰ - ۳/۵ × ۲ = ۲۹۳
	سپری	۱×۲	Kg	۵۵۲	۱/۳۳	۲/۴۰	۶/۳۸			۱۴۰ - ۳/۵ × ۳ = ۱/۳۳
	لنگه دری عمودی	۱×۴	Kg	۵۷۶	۱/۳۳	۲/۵۰	۱۳/۳			
	لنگه دری افقی	۱×۴	Kg	۵۷۶	۰/۶۸	۲/۵	۶/۸			۳۰۰ - ۳/۵ × ۸ = ۲۷۲ : ۴ = ۶۸
	زه‌وار شیشه عمودی	۱×۸	Kg	۲۵۲	۱/۲۶	۰/۷	۷/۰۶			
	زوه‌وار شیشه افقی	۱×۸	Kg	۲۵۲	۰۶۸	۰/۷	۳/۸۱			۱۴۰ - ۳/۵ × ۴ = ۱۲۶

NAGHSH-NEGAR.IR
مرجع معماری و عمران

farsicad.com
وب سایت تخصصی معماری

صفحه | نام دستگاه اجرایی L | صورت کارکرد (موقت/قطعی) شماره (۱)

نام کارگاه a | تاریخ e

شماره متره	شرح	تعداد مشابه	واحد	ابعاد: طول	ابعاد: عرض	ابعاد: ارتفاع	مجموع: فرعی	مجموع: جزئی	مجموع: کلی	ملاحظات
۲۵	محاسبه وزن پنجره‌های آهنی (بقیه)			NP	طول	وزن یک‌متر Kg				
	۳ - تیپ ۳ یک عدد									
	چهارچوبی عمودی	۱×۲	Kg	۵۰۱	۱/۴	۲/۲	۶/۱۶			
	چهارچوبی افقی	۱×۲	Kg	۵۰۱	۱/۴۳	۲/۲	۶/۲۹			۱۵۰ - ۳/۵ × ۲ = ۱۴۳
	لنگه دری عمودی	۱×۴	Kg	۵۷۷	۱/۳۳	۲/۵۰	۱۳/۳			۱۴۰ - ۳/۵ × ۲ = ۱/۳۳
	لنگه دری افقی	۱×۴	Kg	۵۷۶	۰/۶۵	۲/۵	۶/۵			۱۵۰ - ۳/۵ × ۶ : ۲ = ۳۵
	زه‌وار عمودی	۱×۴	Kg	۲۵۲	۱/۲۶	۰/۷	۳/۵۲			
	زوه‌وار افقی	۱×۴	Kg	۲۵۲	۰/۶۵	۰/۷	۱/۸۲		۲۲۸/۴۵	

NAGHSH-NEGAR.IR
مرجع معماری و عمرانی

farsicad.com
وب سایت تخصصی معماری

اگر پنجره‌های بکار برده شد در ساختمان چوبی باشد وجه ریالی آن بر حسب متر مربع باید پرداخت شود اگر پنجره‌ها آلومینیومی باشد طبق بعضی از دفترچه‌های فهرست بهاء وجه آن بر حسب متر مربع و در بعضی بر حسب کیلوگرم باید پرداخت شود ولی پنجره‌های آهنی که در بازار ایران به پروفیل آهنی مشهور می‌باشد همیشه بر حسب کیلوگرم باید متره گردد. برای متره نمودن پنجره‌ها، اول باید آنها را از لحاظ ابعاد و شکل پنجره و نوع پروفیل بکار رفته در آن، تیپ بندی نموده و جدولی برای آن ترسیم نمائیم و در آن جدول تعداد هر تیپ را که دارای مشخصات واحدی هستند معین کنیم آنگاه جزئیات برش‌های عمودی و افقی پنجره‌ها را رسم نموده و آن را به دقت مطالعه نمائیم. توجه به این نکته لازم است که برای محاسبه طول پروفیل‌های بکار برده شد در پنجره همیشه باید طول پروفیل‌های یک جهت را پشت تا پشت و طول پروفیل‌های جهت مقابل را تو در تو محاسبه نمائیم در اینجا ما همین کار را کرده‌ایم. پروفیل‌های عمودی را ۱/۴۰ حساب کردیم یعنی پشت تا پشت و پروفیل‌های افقی را ۱۹۳ = ۷ - ۲۰۰ به حساب آورده‌ایم یعنی از هر طرف ۳/۵ سانتیمتر پهنای پروفیل عمودی را از آن کسر کرده‌ایم.

در مورد لنگه دری‌ها با وجود آنکه دو عدد پروفیل که در وسط روی هم دیگر قرار می‌گیرند یکی سپری دماغه‌ای و دیگری لنگه دری دماغه‌ای بوده و از نوع لنگه دری ساده نمی‌باشند. ولی چون طول آنها طبق نقشه و وزن آنها طبق کاتالک سپنتا با هم مساوی است در اینجا با هم در یک ردیف متره شده‌اند.

البته در عمل ممکن است پنجره‌های ساخته شده را در حضور نماینده دستگاه نظارت با باسکول وزن نموده و مقدار آن را طی صورتمجلسی در اوراق متره قرار دهیم بدون آنکه احتیاج باشد آن را جزء به جزء متره نمائیم.

NAGHSH-NEGAR.IR
مرجع معماری و عمران

farsicad.com
وب سایت تخصصی معماری

صفحه: ۲۶ | نام دستگاه اجرایی: ا | صورت کارکرد (موقت/قطعی) شماره (۱)

نام کارگاه: a | تاریخ: e

شماره متره	شرح	تعداد مشابه	واحد	ابعاد: طول	ابعاد: عرض	ابعاد: ارتفاع	مجموع: فرعی	مجموع: جزئی	مجموع: کلی	ملاحظات
۲۶	**محاسبه شیشه**									
	پنجره تیپ ۱ سه عدد									۲/۰۰ - ۳/۵ × ۷ = ۱۷۵/۵۳ : ۳ = ۰/۵۹
	شیشه‌های پنجره‌ها	۳×۳	m^2	۰/۵۹	۱/۲۶		۶/۶۹			۱۴۰ - ۳/۵ = ۱/۲۶
	پنجره تیپ ۲ ۱ عدد									
	شیشه‌های پنجره‌ها	۱×۴	m^2	۰/۶۸	۱/۲۶		۳/۴۳			۲ - ۳/۵ × ۸ = ۲۷۲
	پنجره تیپ ۳ ۱ عدد									
	شیشه پنجره‌ها	۱×۲	m^2	۰/۶۵	۱/۲۶		۱/۶۴		۱۱/۷۶	۱۵۰ - ۳/۵ × ۶ = ۱۲۹ : ۲ = ۶۵

صفحه: ۲۶ | نام دستگاه اجرایی: ا | صورت کارکرد (موقت/قطعی) شماره (۱)

نام کارگاه: a | تاریخ: e

شماره متره	شرح	تعداد مشابه	واحد	ابعاد: طول	ابعاد: عرض	ابعاد: ارتفاع	مجموع: فرعی	مجموع: جزئی	مجموع: کلی	ملاحظات
۲۶	**محاسبه شیشه**									
	تیپ ۱ سه عدد									
	شیشه قسمت ثابت	۳×۱	m^2	۰/۶۱	۱/۲۶		۲/۳۱			۶۶ - (۳/۲۵ - $\frac{۳/۵}{۲}$) = ۶۰/۷۵
	شیشه قسمت بازشو	۳×۲	m^2	۰/۵۷	۱/۲۶		۴/۳۱		۶/۶۲	۶۷ × ۲ = ۱۳۴ - ۳/۵ × ۵/۵ : ۲
										= ۵۷/۳۸ = ۵۷

NAGHSH-NEGAR.IR
مرجع معماری و عمرانی

farsicad.com
وب سایت تخصصی معماری

برای محاسبه سطح شیشه باید ابعاد پشت تا پشت زه وار هر لنگه در را ملاک محاسبه قرار دهیم. البته باید توجه نمود که معمولاً شیشه‌برها برای آنکه جام شیشه به راحتی در محل خود قرار گیرد آن را چند میلیمتر کوچکتر از پشت تا پشت زه‌وار اندازه میگیرد ولی این مقدار علاوه بر آنکه قابل ملاحظه نیست قابل محاسبه نیز نمی‌باشد و ما در اینجا همانطوری که گفتیم شیشه را پشت تا پشت زه‌وار هر لنگه در محاسبه کرده‌ایم.

در مورد پنجره تیپ ۱ که دارای یک لنگه ثابت و دو لنگه باز شو است همانطوری که از نقشه آن مشاهده می‌گردد پهنای قسمت ثابت ۶۶ سانتیمتر و پهنای بازشوها ۶۷ سانتیمتر* می‌باشد. در نتیجه پهنای شیشه‌های درهای باز شو با پهنای شیشه‌های درهای ثابت چند میلیمتر متفاوت است ولی این تفاوت چندان تأثیری در متراژ شیشه ندارد.

برای روشن‌تر شدن موضوع پنجره‌های تیپ ۱ را که سه عدد است دوباره متره می‌نمائیم به این طریق که شیشه‌های قسمت ثابت را جداگانه با عرض دقیق خودش و شیشه قسمت باز شو را جداگانه با عرض دقیق خودش متره می‌کنیم. ملاحظه می‌شود که با نوع اول که همه را به یک اندازه در نظر گرفتیم ۰/۰۷ = ۶/۶۲ - ۶/۶۹ فقط هفت صدم متر مربع اختلاف دارد که این مقدار عدد قابل ملاحظه‌ای نیست. یادآور می‌گردد چنانچه کار خیلی بزرگ باشد در نتیجه اختلاف سطح شیشه‌های ثابت با باز شو زیاد باشد آنها را باید جداگانه متره نمود.

NAGHSH-NEGAR.IR
مرجع معمار و عمران

farsicad.com
وب سایت تخصصی معماری

برآورد

اگر بخواهیم هزینه اجراء یک طرح را قبل از اجراء تعیین نمائیم باید آن طرح را برآورد کنیم.

برای آنکه بتوانیم طرحی را برآورد نمائیم باید آن طرح را از روی نقشه‌های اجرائی متره نموده و مقادیر مصالح بکار رفته در آن طرح را تعیین نمائیم. آنگاه قیمت آن مقادیر را تعیین کنیم.

البته باید توجه نمود هیچ وقت نمی‌توانیم قیمت دقیق یک‌طرح راقبل از اجراء تعیین نمائیم زیرا اولاً همیشه در موقع اجراء با مشکلاتی برخورد می‌کنیم که نقشه و برنامه از پیش‌تعیین شده قابل اجراء نیست در ثانی ممکن است قیمتهایی را که ما در موقع برآورد تعیین می‌کنیم با عمل وفق ندهد.

NAGHSH-NEGAR.IR
مرجع معماری و عمران

farsicad.com
وب سایت تخصصی معماری

انتشارات دانش و فن

دانش وفن : مقابل در اصلی دانشگاه تهران خیابان فخررازی کوچه نیکپور تلفن ۶۴۱۶۵۶۳

بهاء : ۵۰۰۰ ریال

NAGHSH-NEGAR.IR
مرجع معماری و عمران